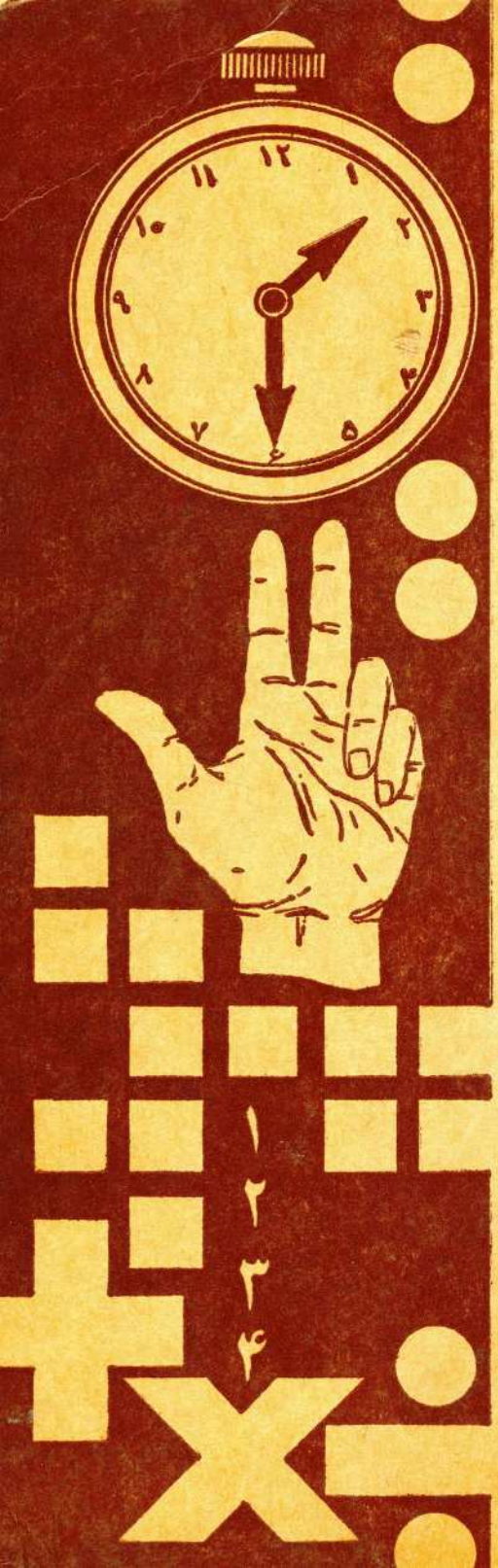

وزارت آموزش و پرورش

توانا بود هر که دانا بود

حساب

برای کلاس اوّل دبستان

۱۳۴۷

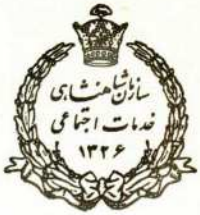

وزارت آموزش و پرورش

توانا بود هر که دانا بود

حساب

برای کلاس اوّل دبستان

این کتاب دارای راهنمای تدریس است.

سازمان کتابهای درسی ایران

حق چاپ محفوظ است

۱۳۴۷

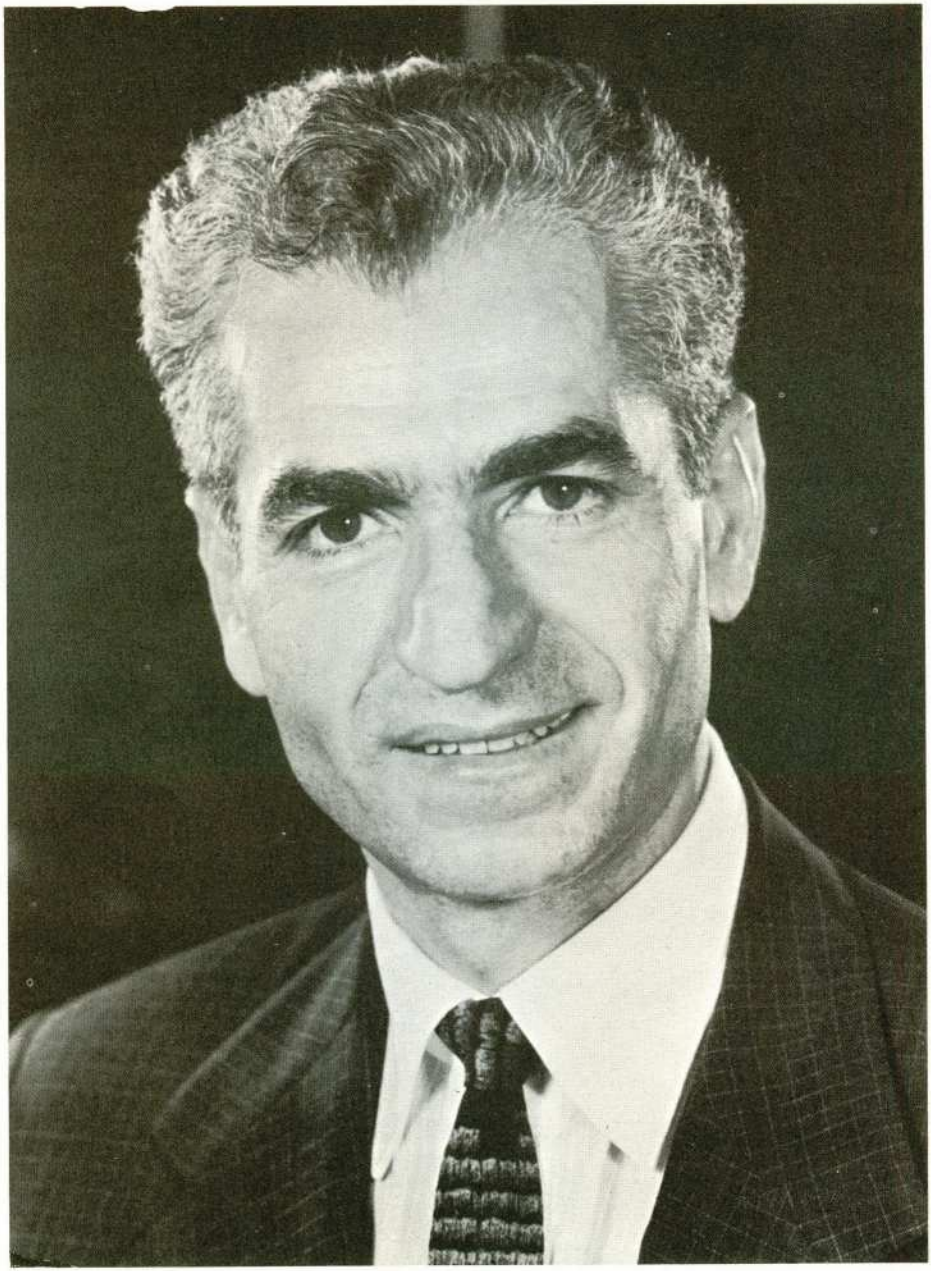

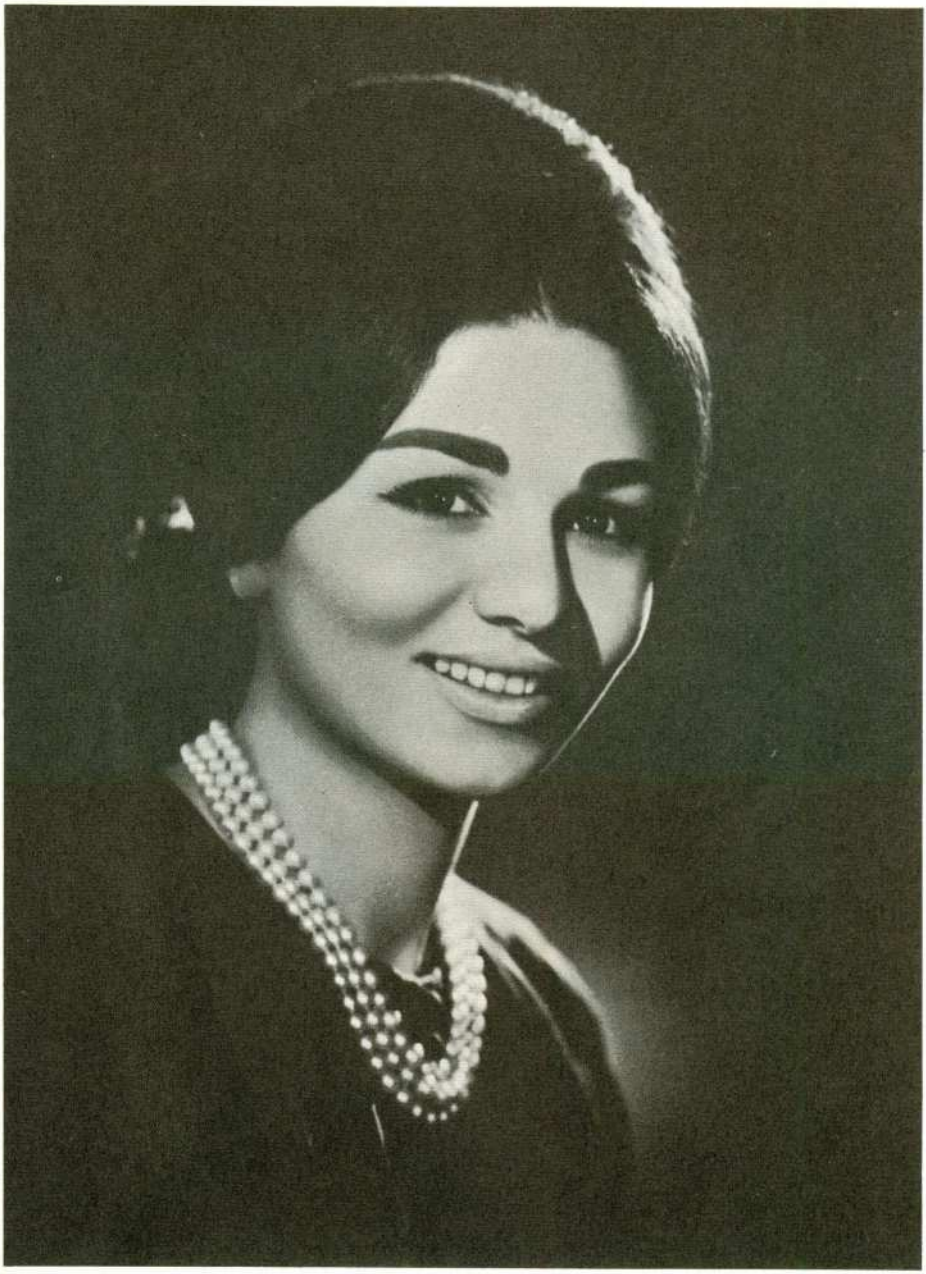

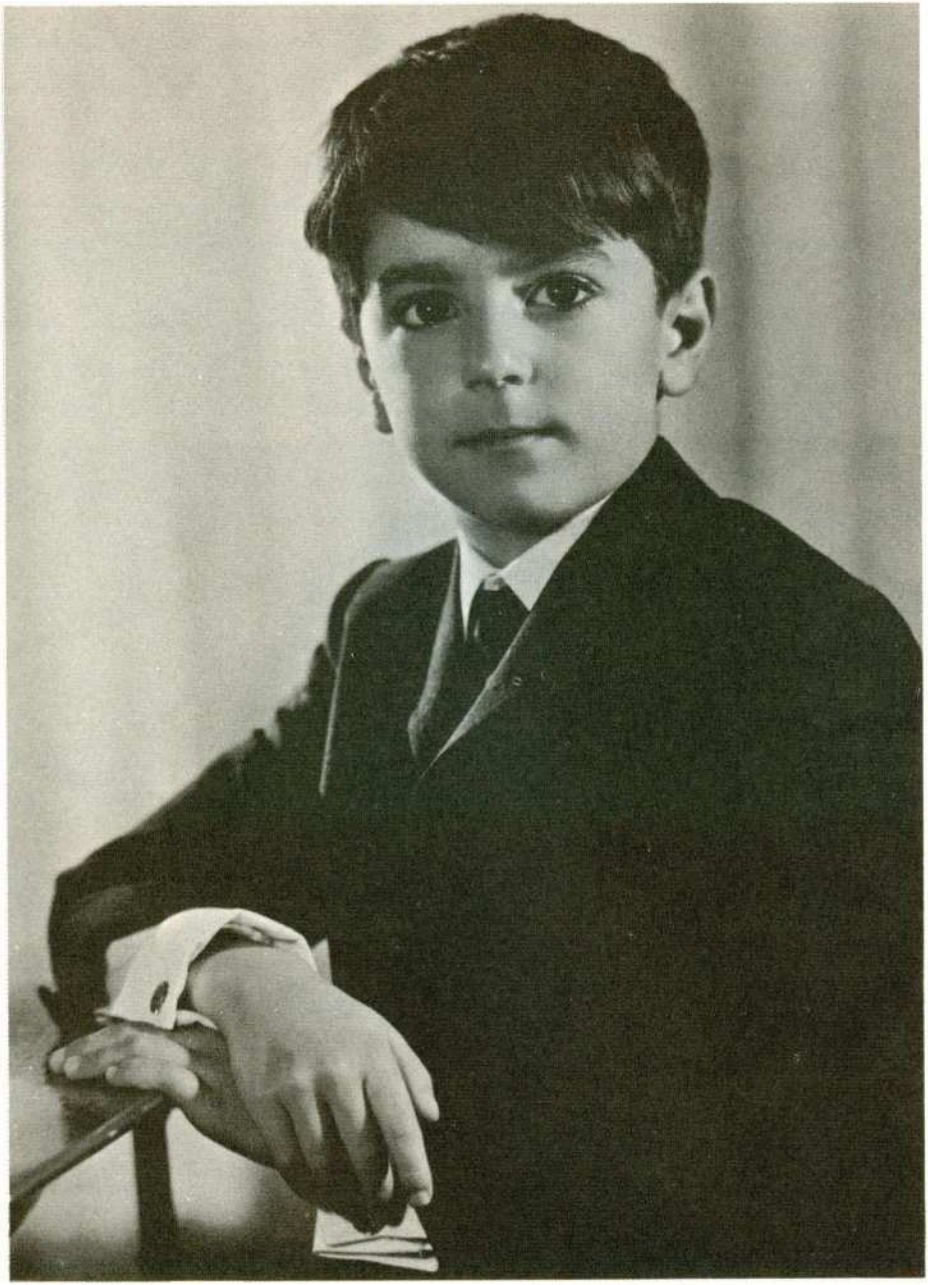

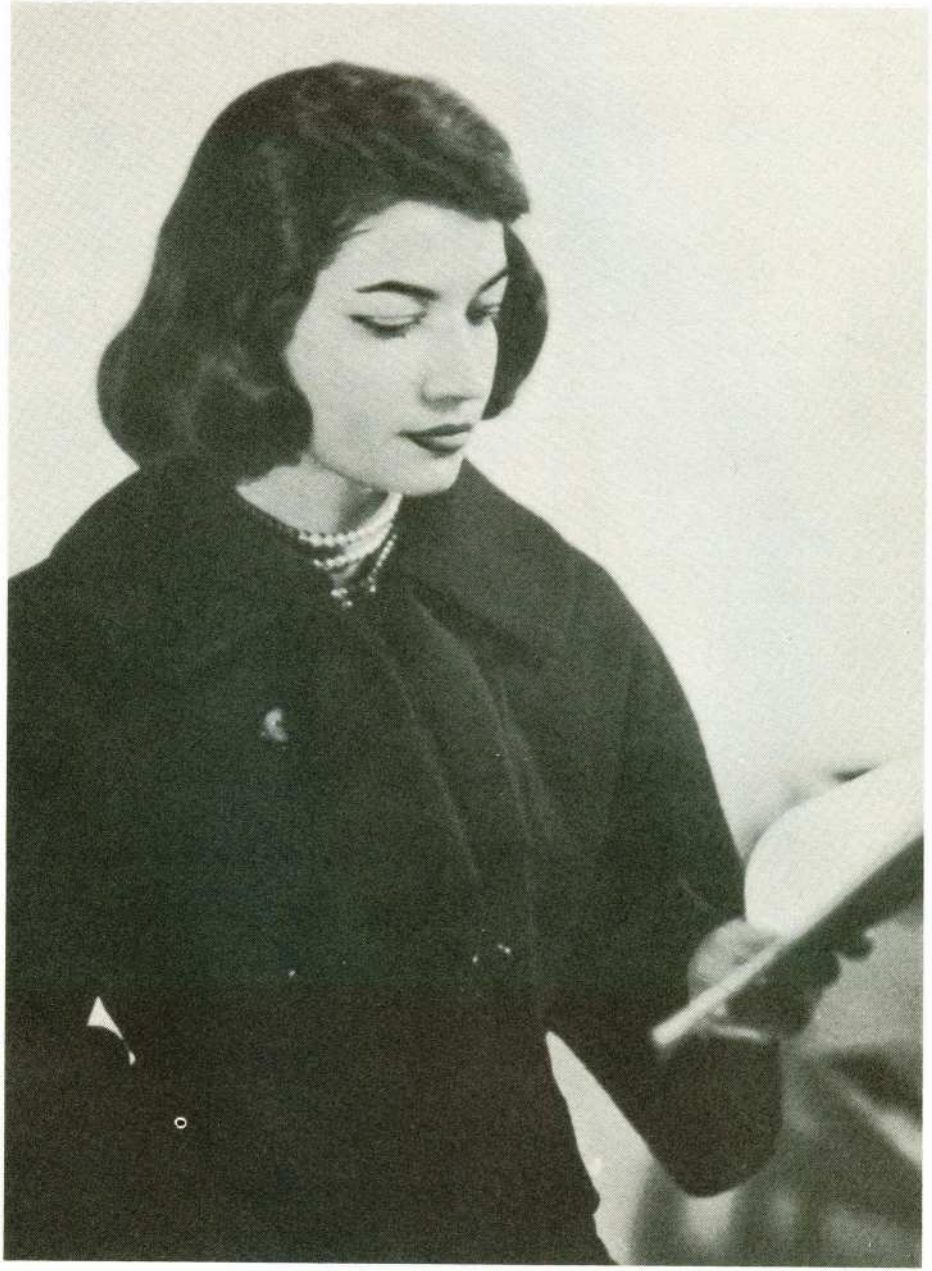

در سال ۱۳۲۶ به فرمان شاهنشاه آریامهر، سازمان شاهنشاهی خدمات اجتماعی تشکیل یافت و اساسنامهٔ آن به اجرا گذارده شد. طبق بند «ب» از سومین مادهٔ این اساسنامه کمک به فرهنگ و مساعدت به دانش‌آموزان و دانشجویان مستعد کشور از جمله مقاصد سازمان بشمار آمد.

برای اینکه بتوان به فرهنگ کشور کمکی مهم و مؤثر معمول داشت، به پیروی از علاقه و توجه شاهنشاه به تعمیم تعلیمات ابتدایی و باسوادشدن مردم و به ابتکار والاحضرت شاهدخت اشرف پهلوی نیابت ریاست عالیه، سازمان شاهنشاهی تصمیم گرفت که کتابهای دورهٔ چهار سالهٔ ابتدایی را بطریقی مرغوب و مطلوب چاپ کند تا میان دانش‌آموزان سراسر کشور برایگان توزیع گردد.

اینک پس از مذاکره با وزارت آموزش و پرورش برای سال تحصیلی جاری همهٔ کتب چهار سالهٔ ابتدایی و روش تدریسهای مربوط از طرف سازمان طبع و برای توزیع در دبستانهای سراسر کشور به اختیار وزارت آموزش و پرورش گذارده شده است. بدین طریق به امر مبارك شاهنشاه آریامهر در راه خدمت به فرهنگ کشور قدمی بسیار بزرگ برداشته شده که تاکنون نظیری نداشته است و مسلماً تأثیر شگفت آن از نظر ارباب بصیرت پوشیده نخواهد بود. سازمان شاهنشاهی خدمات اجتماعی طی چند سالی که از ایجاد آن می‌گذرد تأسیساتی در کشور بوجود آورده و اقداماتی معمول داشته است که مهمترین آنها فهرست‌وار ذکر می‌شود:

۱ ــ آموزشگاه عالی پرستاری اشرف پهلوی ــ تهران.
۲ ــ آموزشگاه حرفه‌ای رضا پهلوی ــ تهران.
۳ ــ بخش درمان کچلی ــ تهران.
۴ ــ بخش پرتوشناسی (عکس‌برداری) ــ تهران.
۵ ــ بخش جراحی سوانح و حوادث بیمارستان سینا ــ تهران.
۶ ــ پنج شعبهٔ کمک به مادران و کودکان در تهران و هفتاد و هشت شعبه در شهرستانها.
۷ ــ درمانگاه و ناهارخوری بنگاه اشرف در سرآسیاب دولاب ــ تهران.
۸ ــ ساختمان دو خوابگاه برای دانشجویان در کوی دانشگاه و کمک به ساختمان خوابگاه دختران ــ تهران.
۹ ــ سه بیمارستان بزرگ: بیمارستان فرح پهلوی (رامسر) ــ بیمارستان نکوئی (قم) ــ بیمارستان رضا پهلوی (تجریش).
۱۰ ــ صد و سی درمانگاه در نقاط مختلف کشور که در آنها دارو و درمان برای همه رایگان است.
۱۱ ــ درمانگاه درمان تراخم در دزفول.
۱۲ ــ پرداخت کمک هزینهٔ تحصیل به عده‌ای از دانش‌آموزان و دانشجویان ــ سراسر کشور.
۱۳ ــ کمکهای نقدی و جنسی و دارویی به مؤسسات خیریهٔ دیگر ــ سراسر کشور.
۱۴ ــ کمکهای نقدی به مؤسسات فرهنگی و تربیتی.
۱۵ ــ ایجاد کارخانهٔ داروسازی بنگاه خیریهٔ داروپخش برای تهیهٔ داروی مرغوب و ارزان در داخل کشور.

سازمان شاهنشاهی خدمات اجتماعی

تألیف : جهانگیر شمس آوری　　باهمکاری : محمود رضا

نقاشی : علی‌اصغر معصومی ــ طرّاحی صفحات : محمد احصائی

چاپ : شرکت سهامی افست

بنام خدا

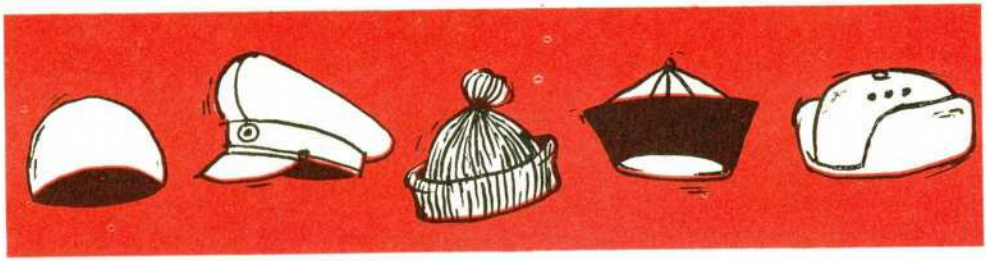

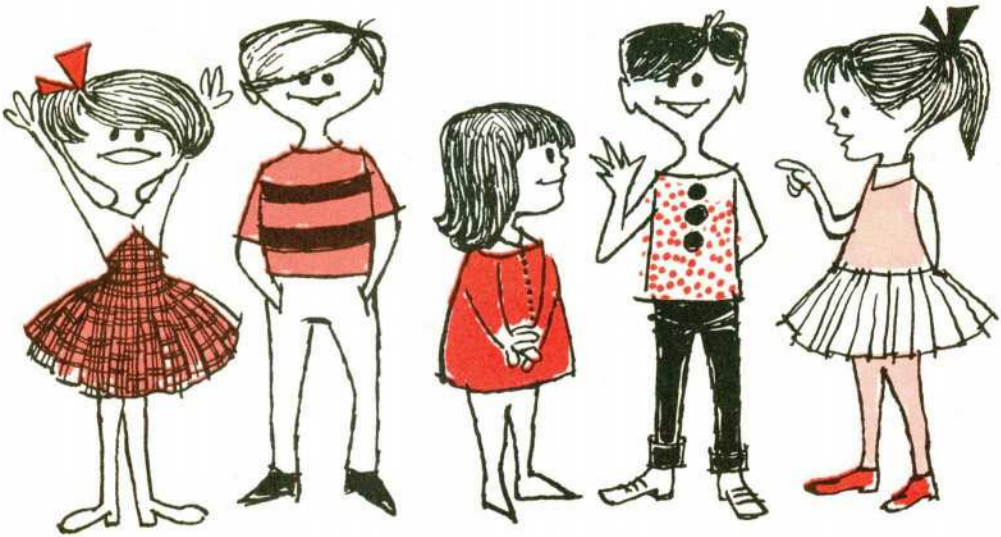

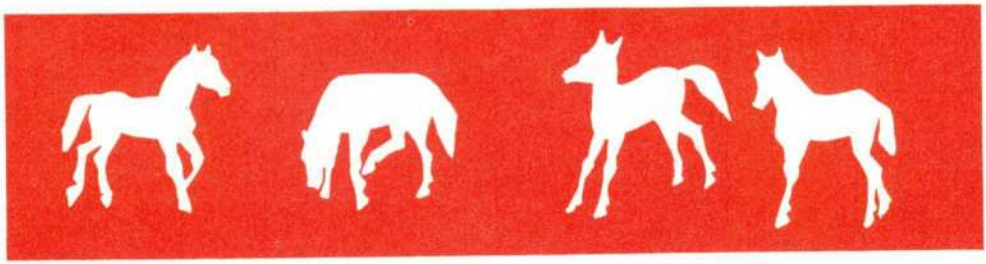

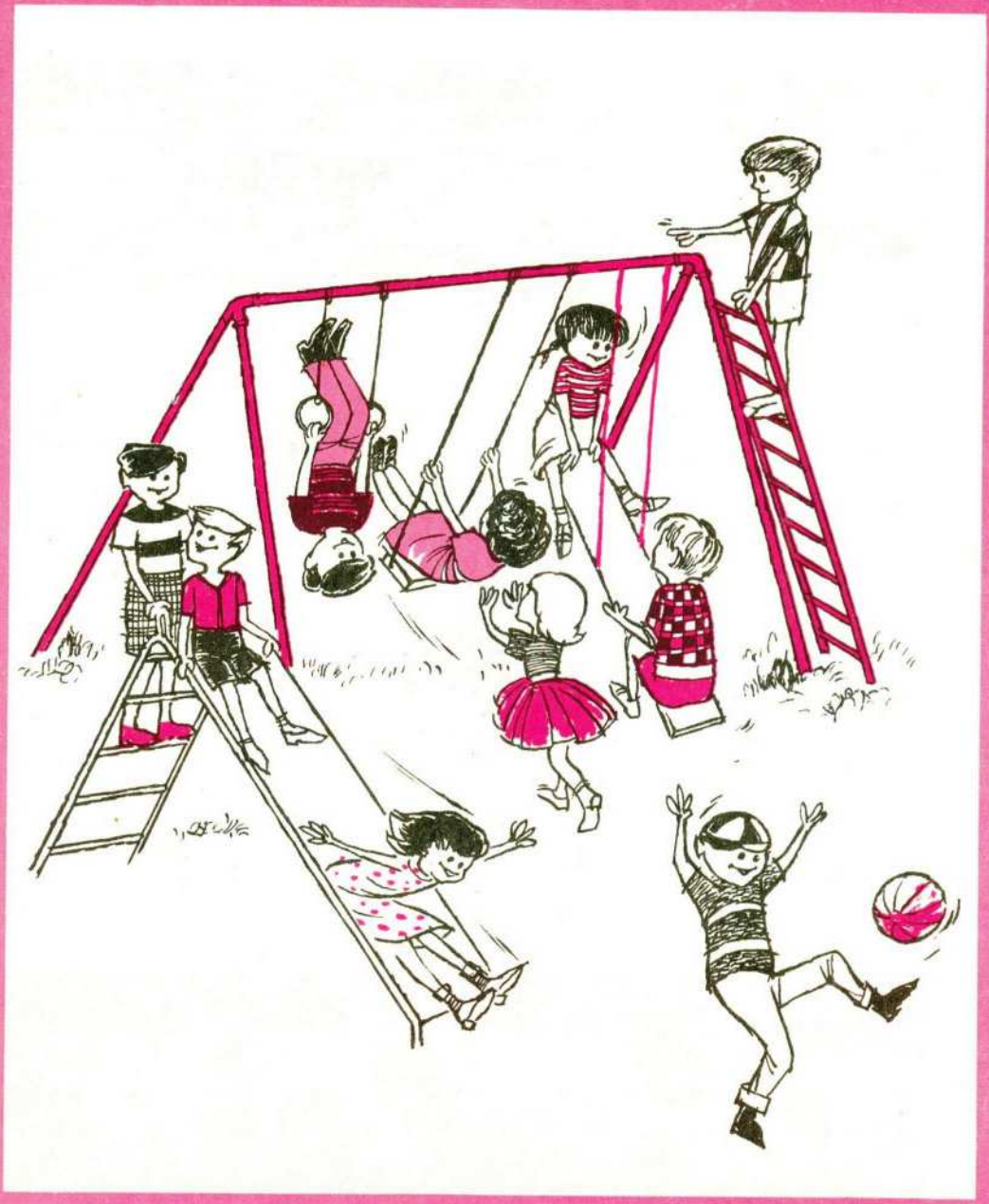

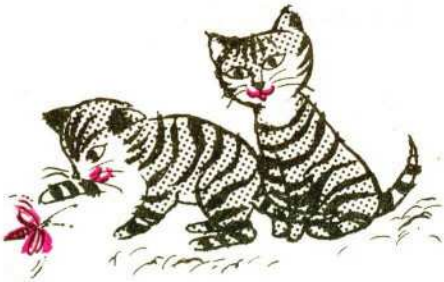

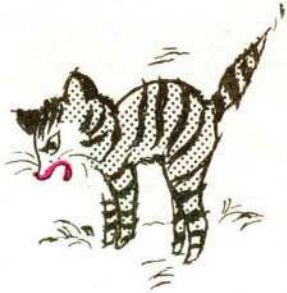

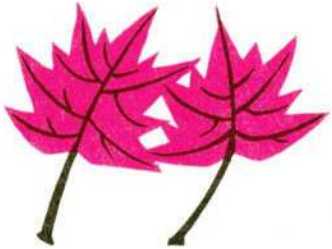

۲

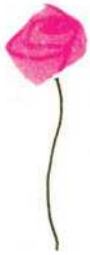

۱

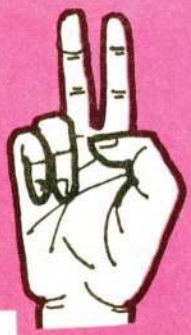

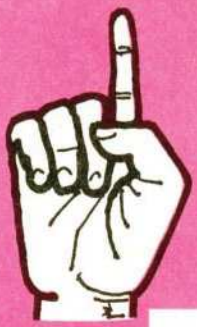

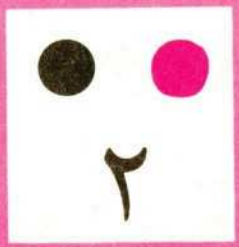

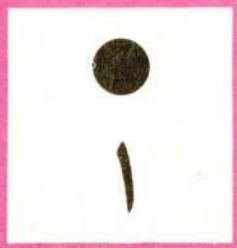

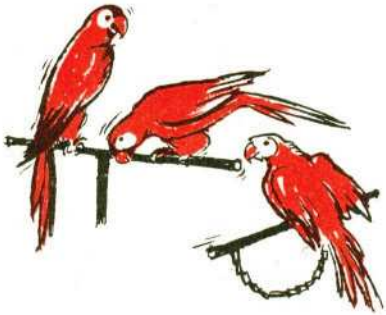

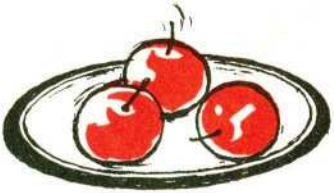

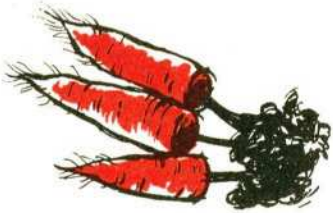

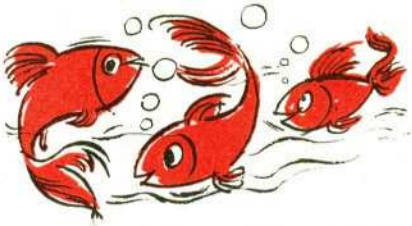

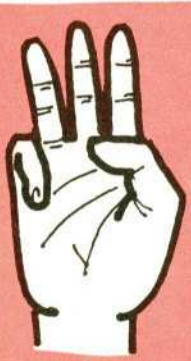

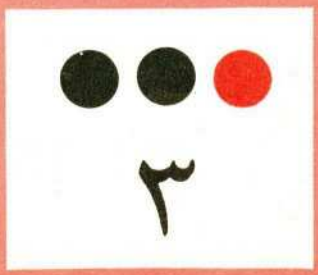
۳

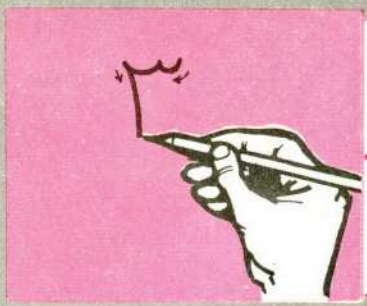

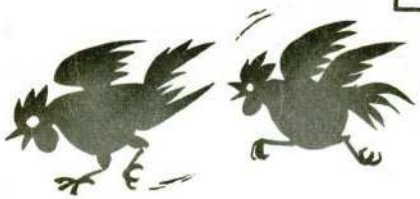

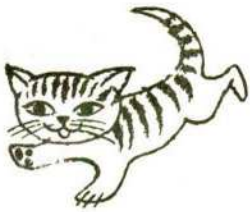

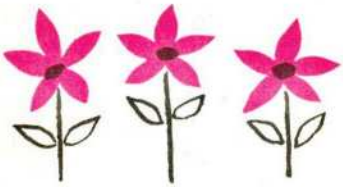

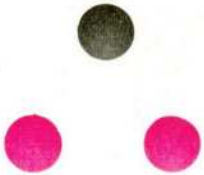

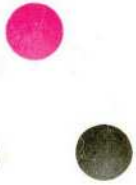

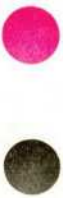

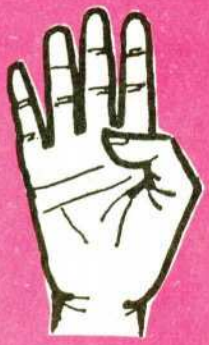

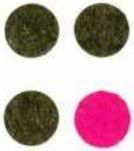

۴

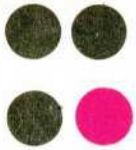

٤

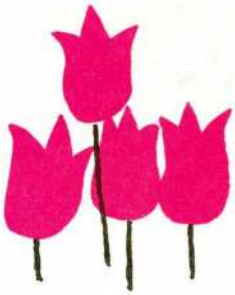

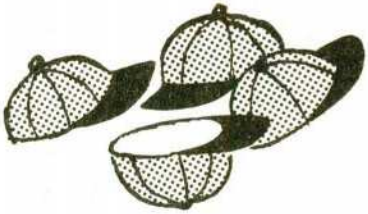

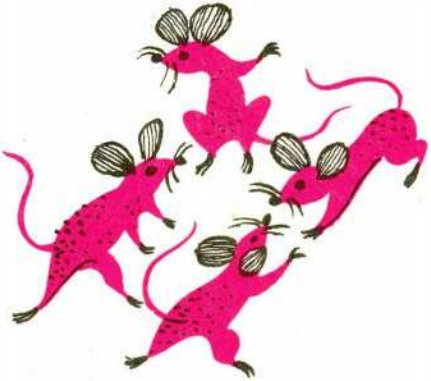

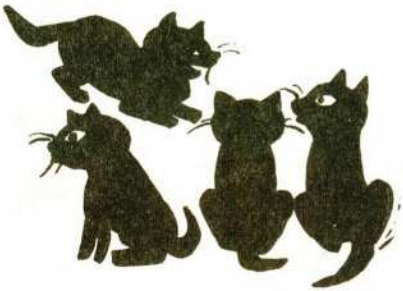

ج
ج

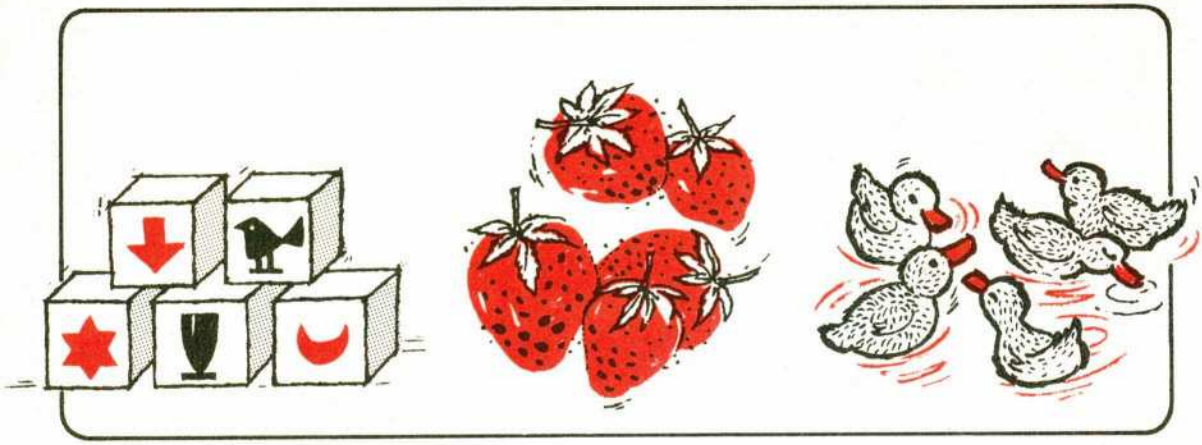

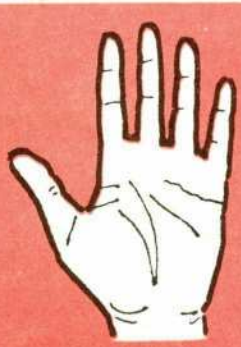

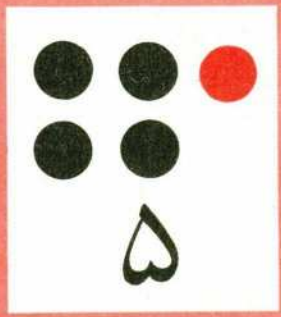
۵

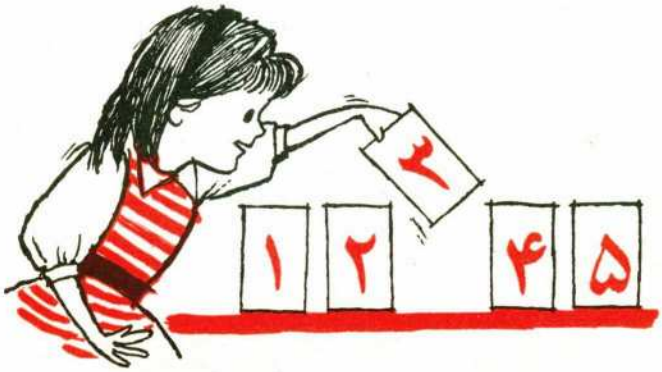
۳
۱
۲
۴
۵

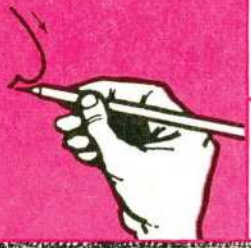

۵							

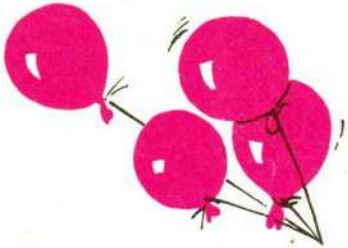

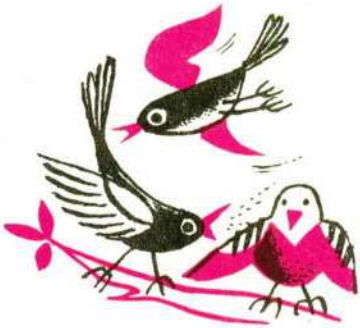

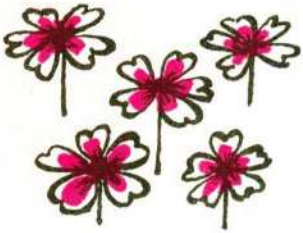

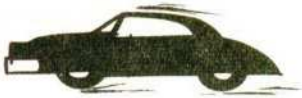

۱	۲	۳	۴	۵

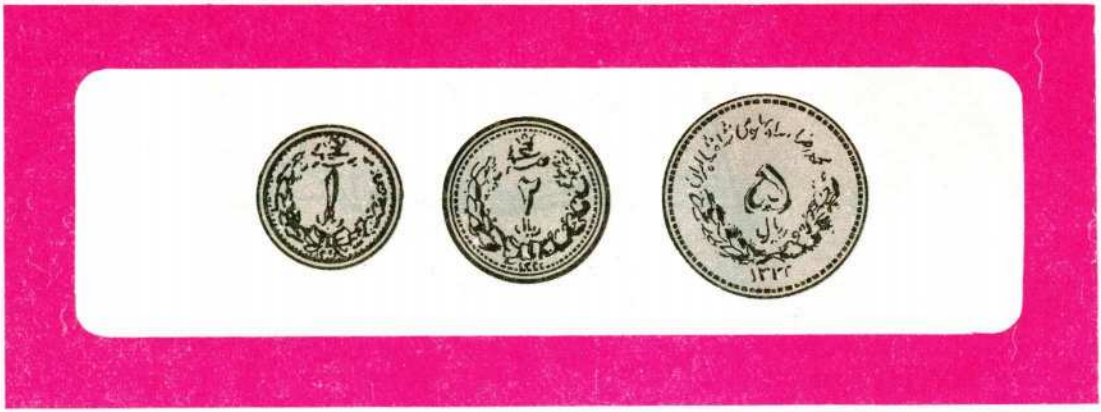

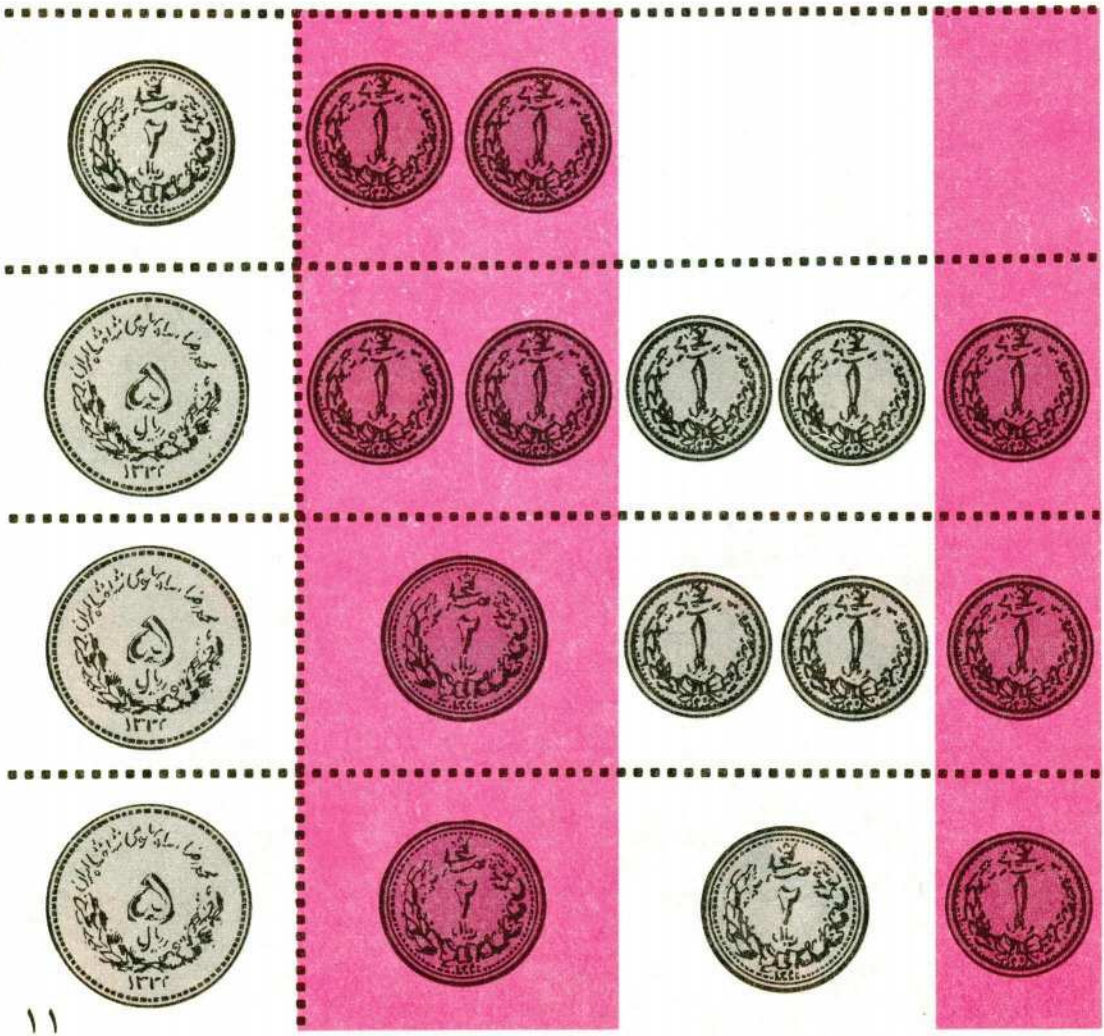

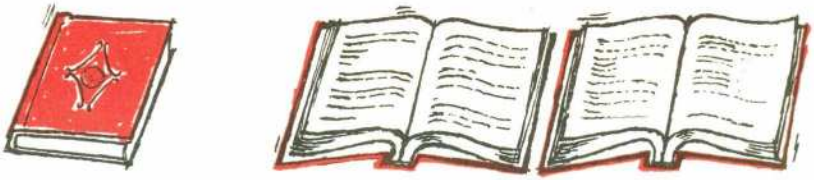

۱ وَ ۲ ۳

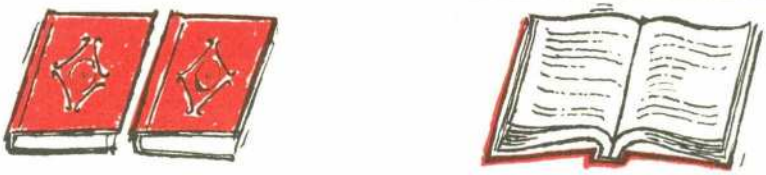

۲ وَ ۱ ۳

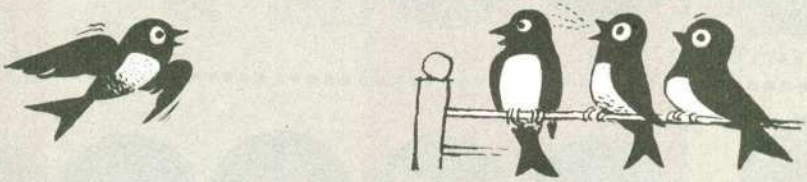

۱ وَ ۳ ۴

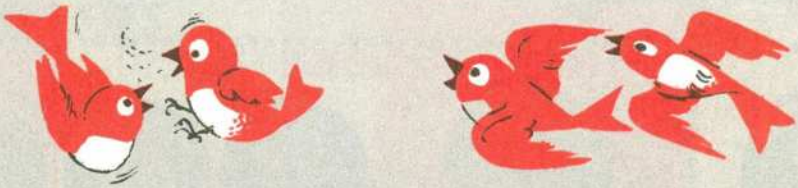

۲ وَ ۲ ۴

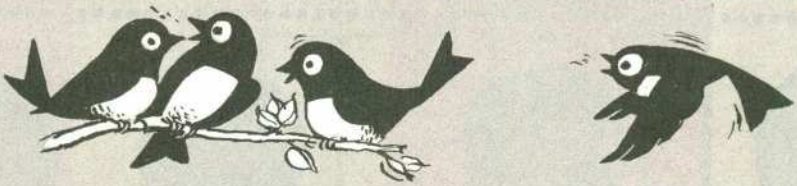

۳ وَ ۱ ۴

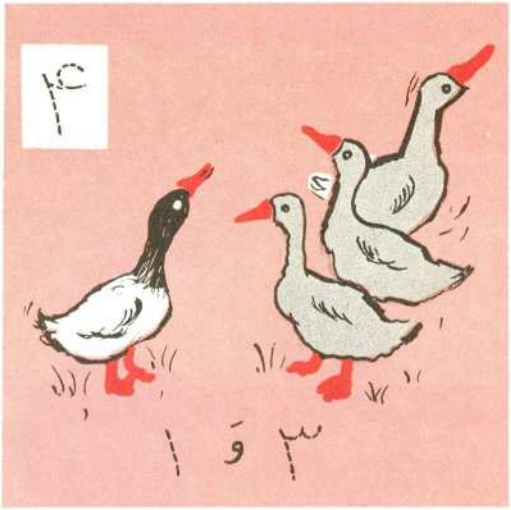
٤
٣ وَ ١

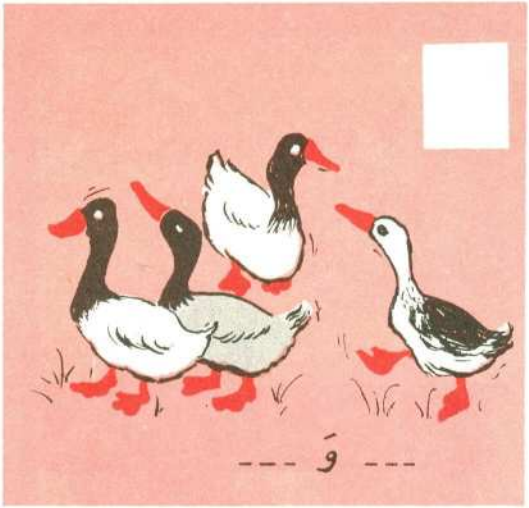
--- وَ ---

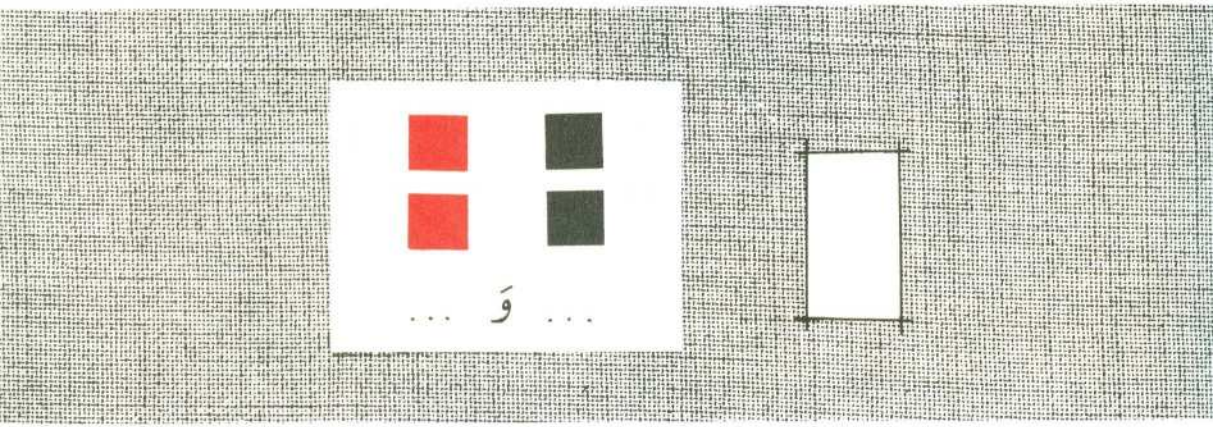
... وَ ...

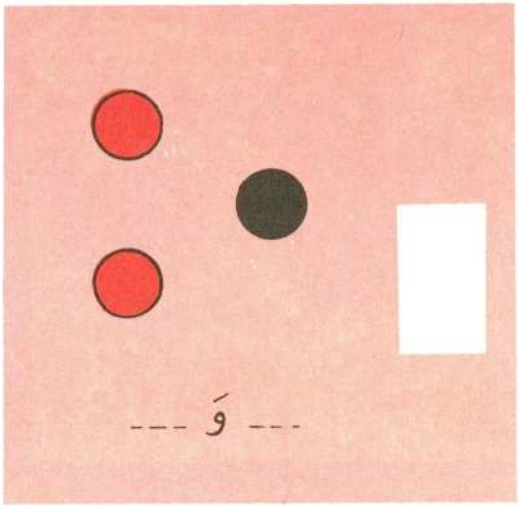
--- وَ ---

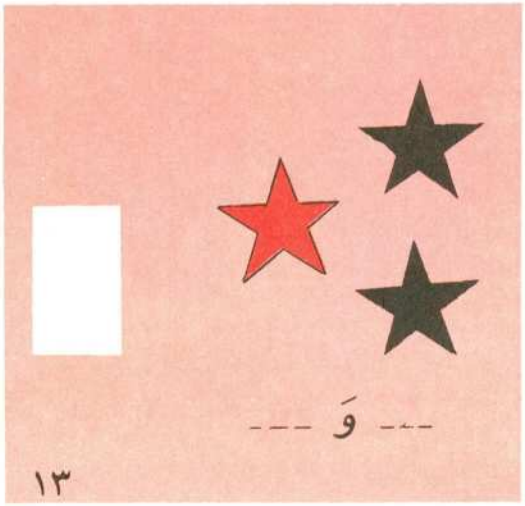
--- وَ ---

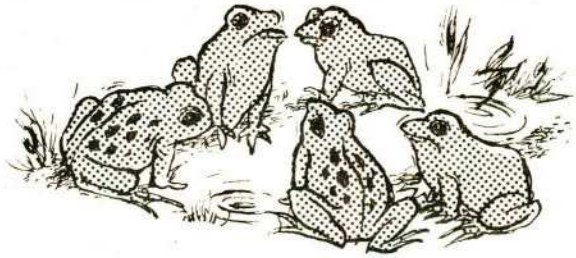

٥

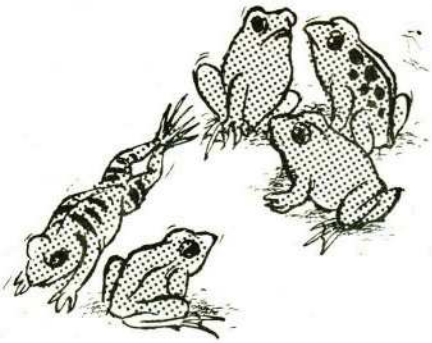

٢ وَ ٣

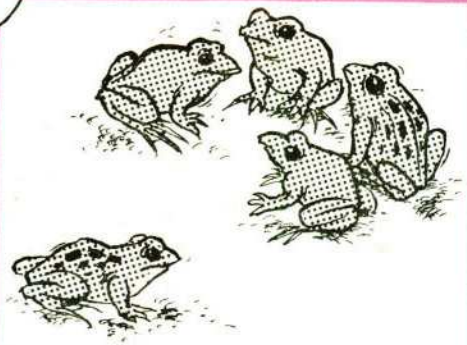

٤ وَ ١

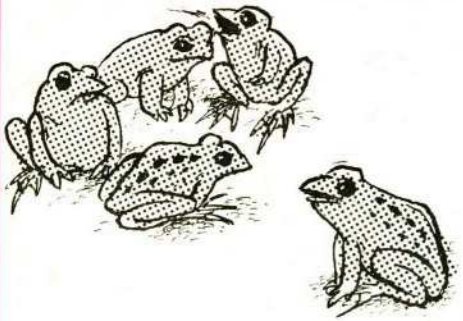

٤ وَ ١

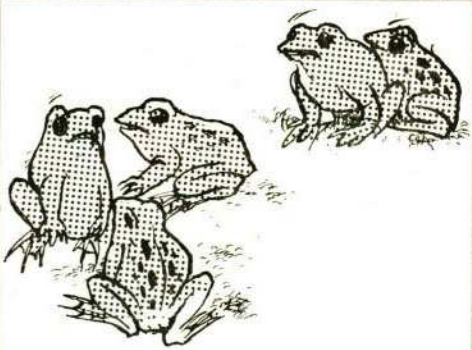

٣ وَ ٢

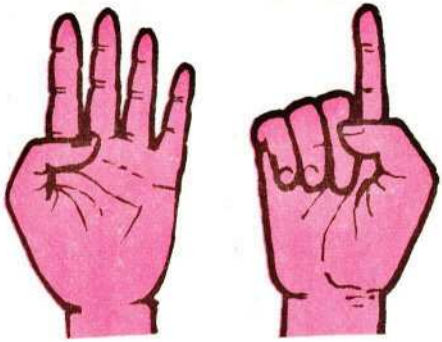

... وَ ...

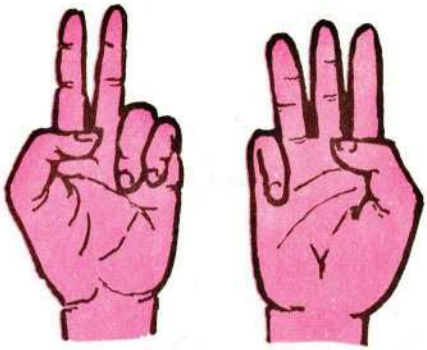

... وَ ...

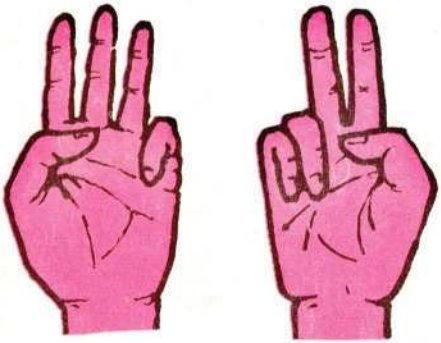

... وَ ...

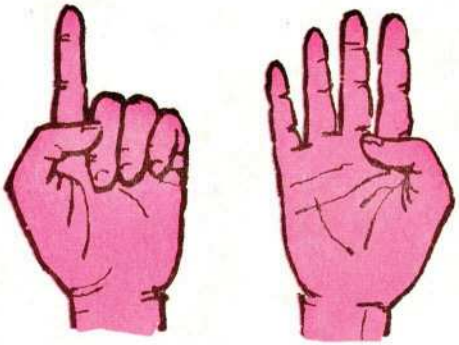

... وَ ...

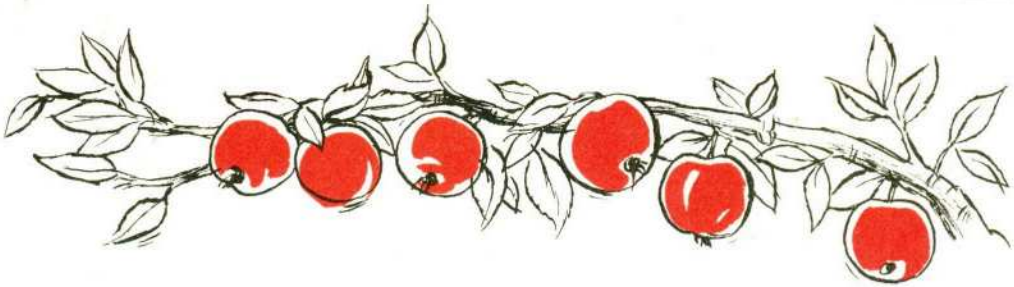

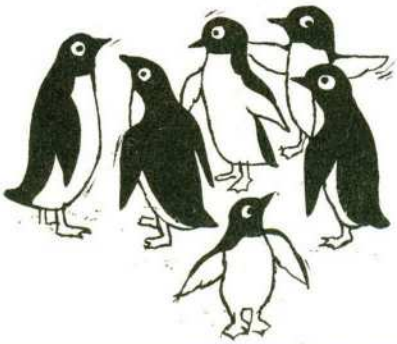

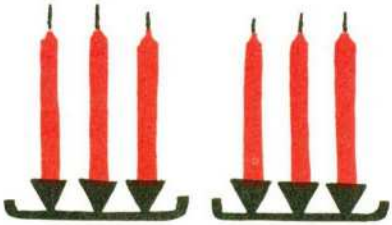

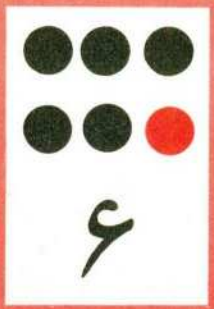
٦

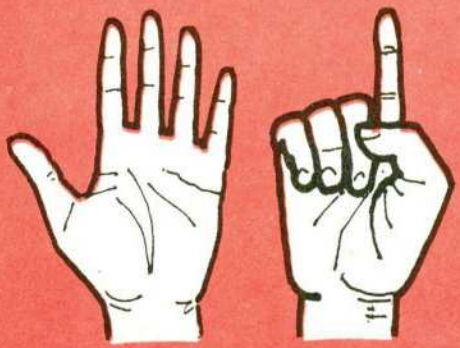

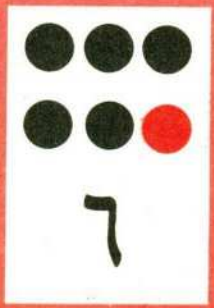
٦

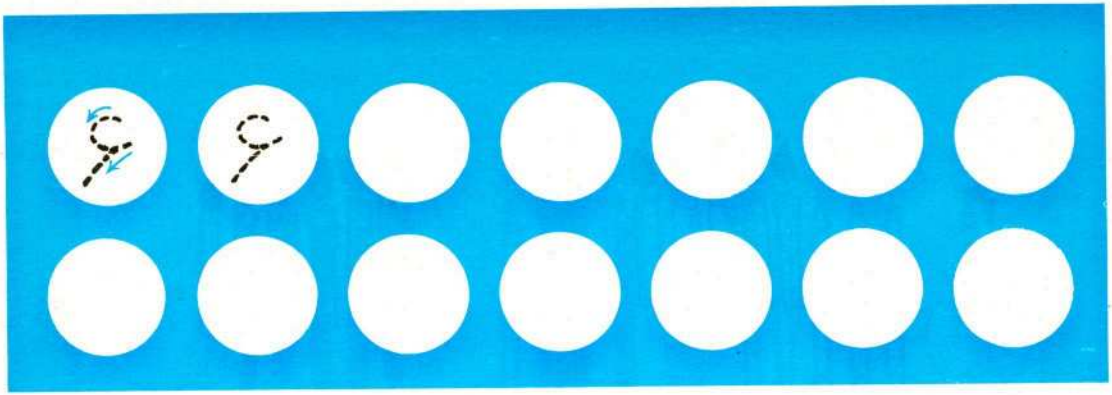

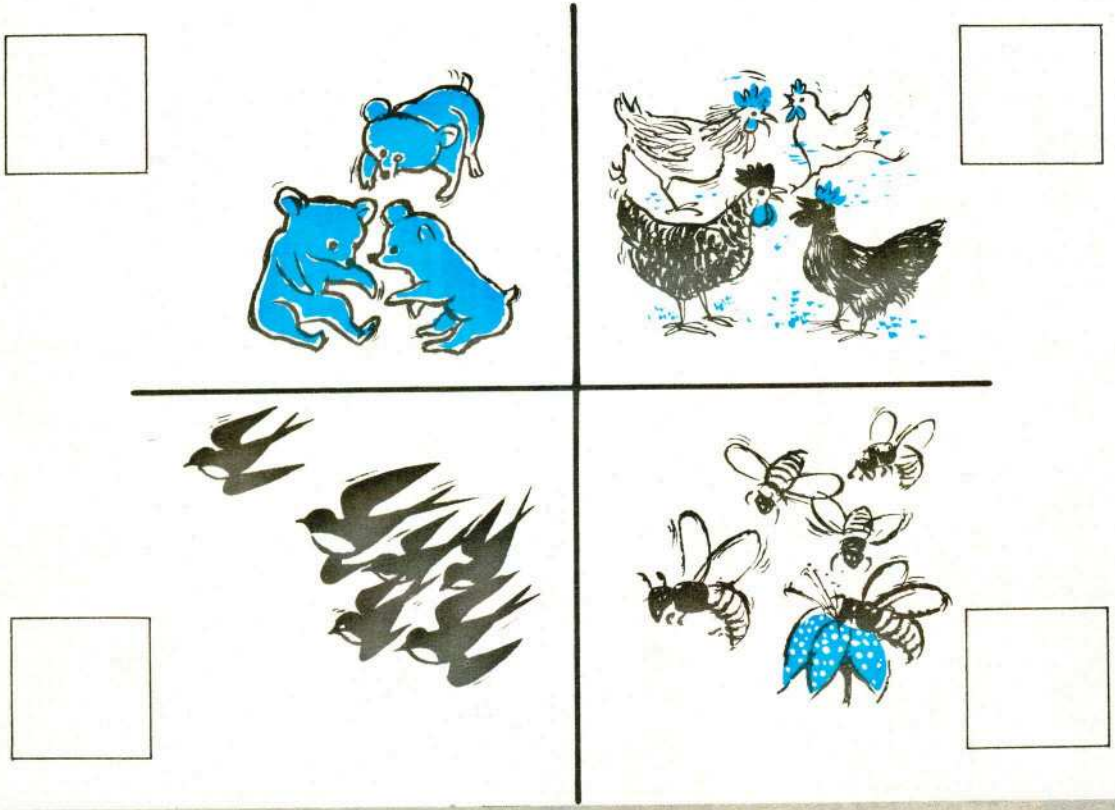

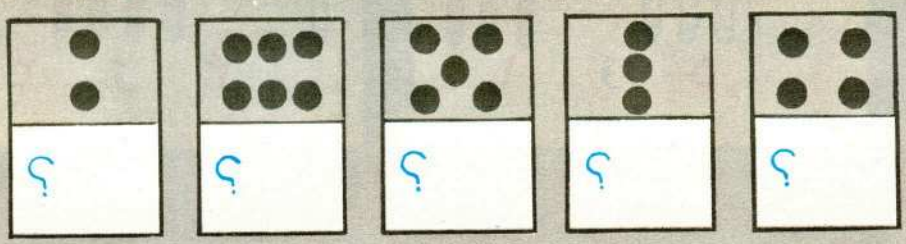

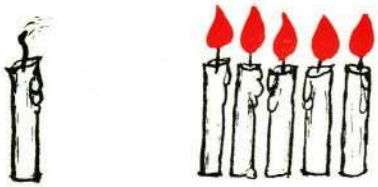

۵ وَ ۱

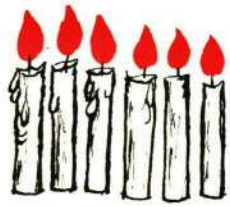

۶

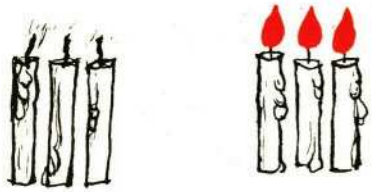

۳ وَ ۳

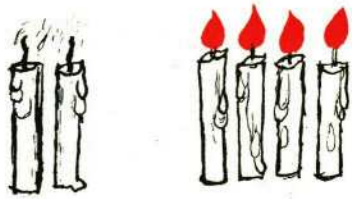

۴ وَ ۲

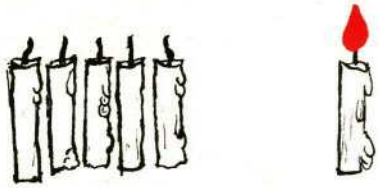

۱ وَ ۵

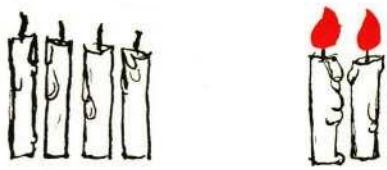

۲ وَ ۴

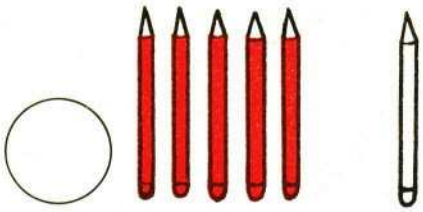

... وَ ...

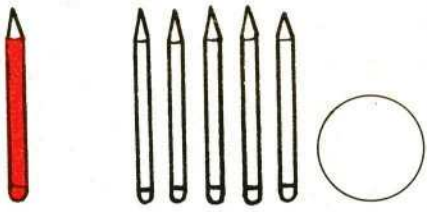

... وَ ...

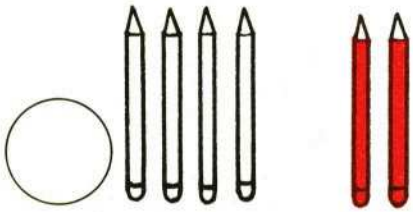

... وَ ...

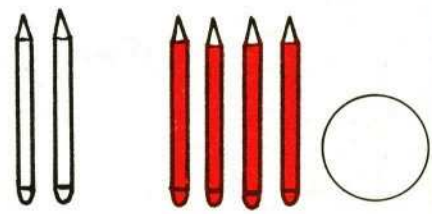

... وَ ...

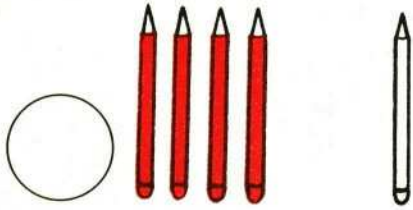

... وَ ...

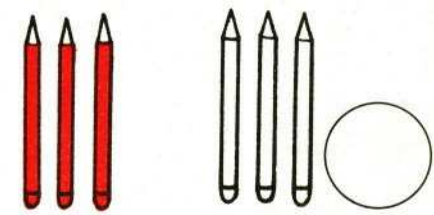

... وَ ...

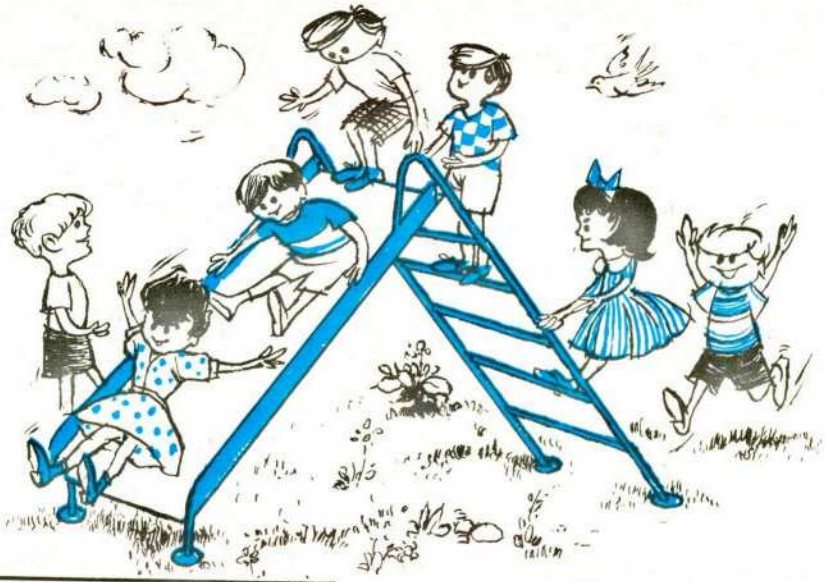

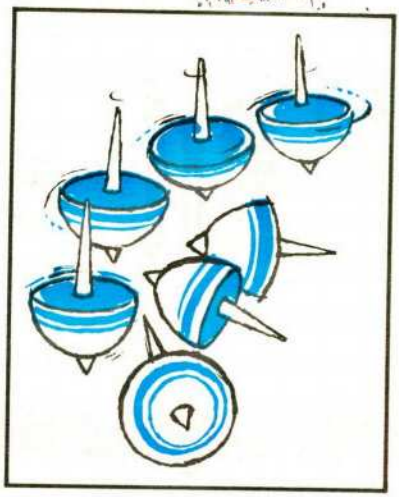

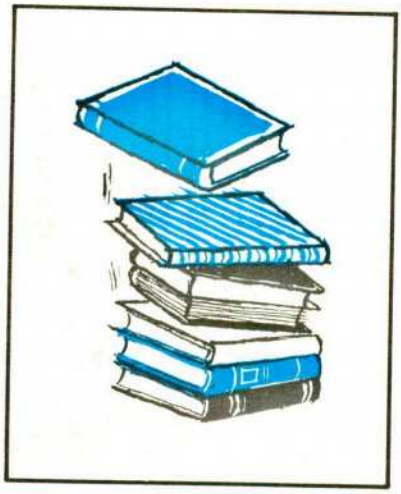

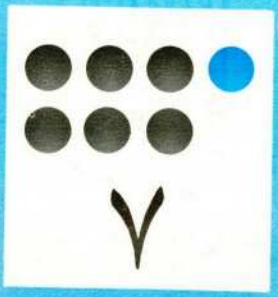
٧

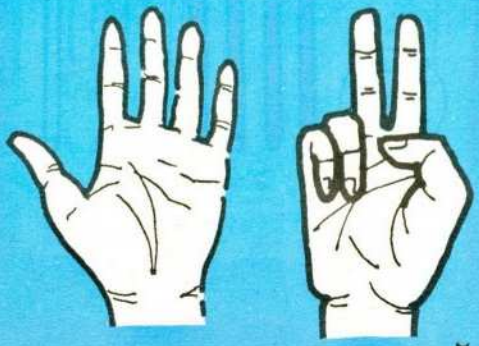

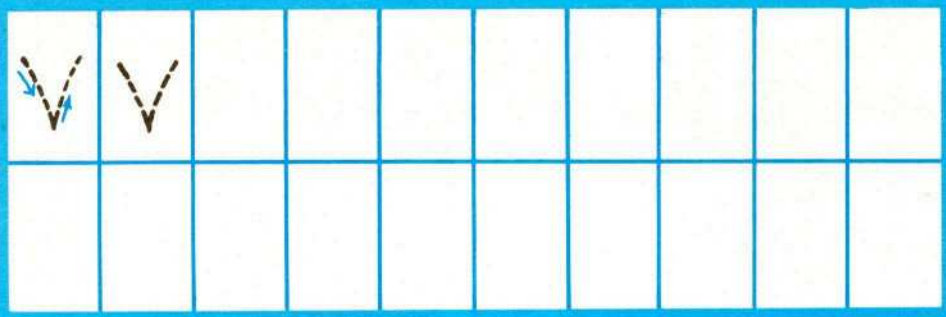

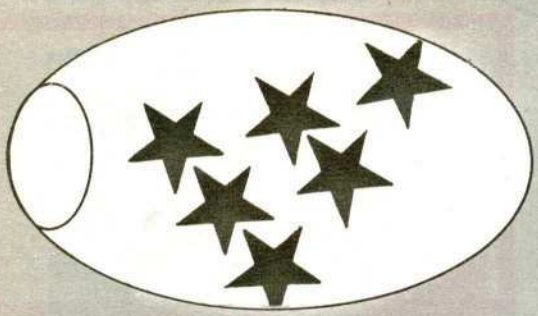

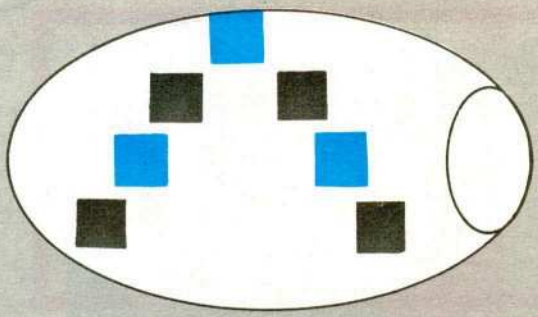

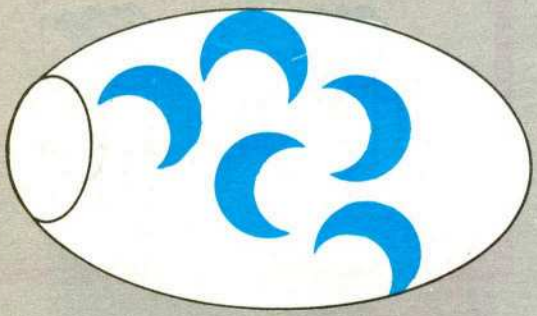

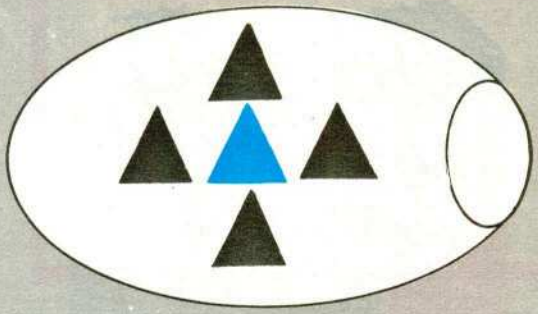

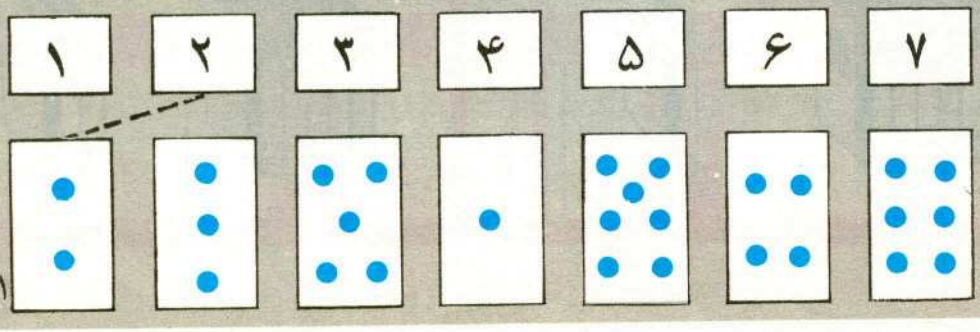
۱
۲
۳
۴
۵
۶
۷

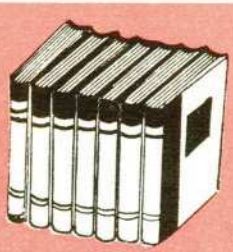

٧

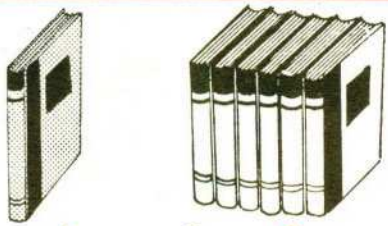

٦ وَ ١

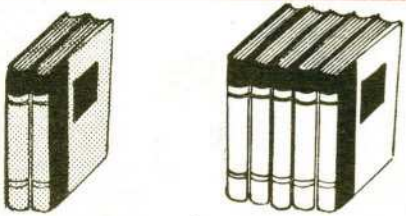

٥ وَ ٢

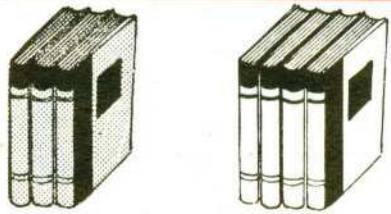

٤ وَ ٣

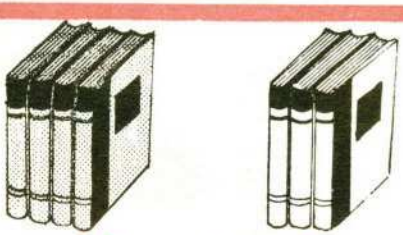

٣ وَ ٤

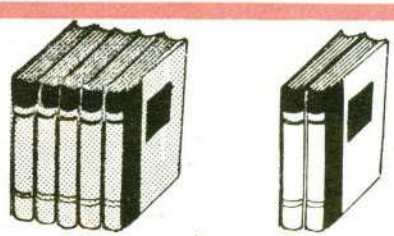

٢ وَ ٥

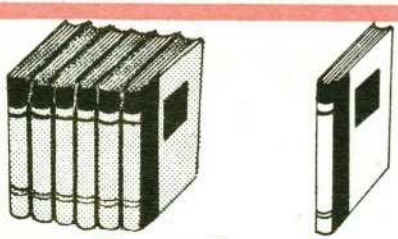

١ وَ ٦

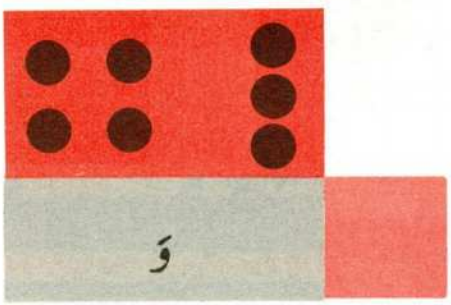

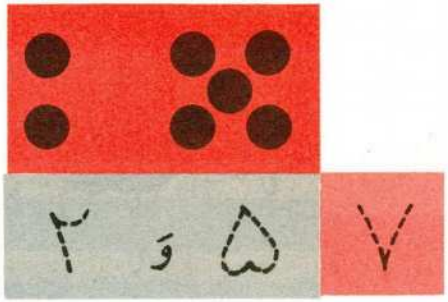

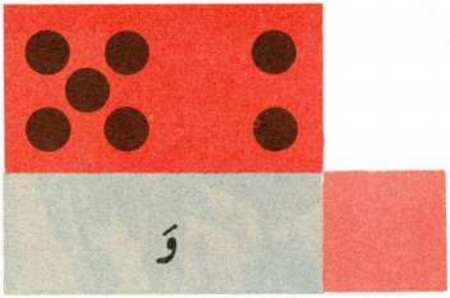

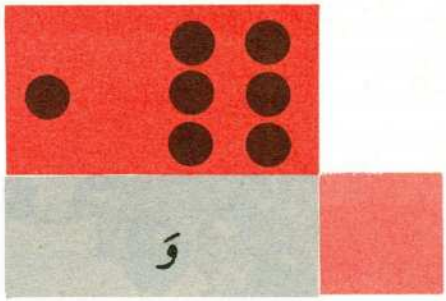

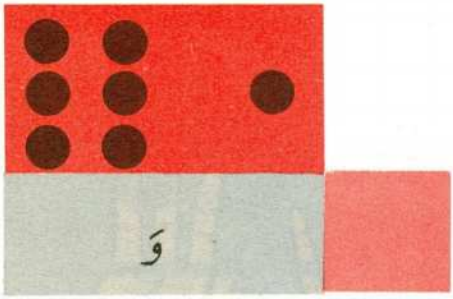

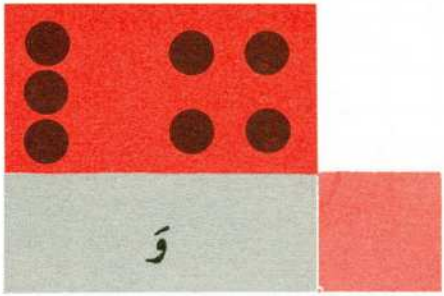

٧	٥ وَ ...
٧	٤ وَ ...
٧	... وَ ٦

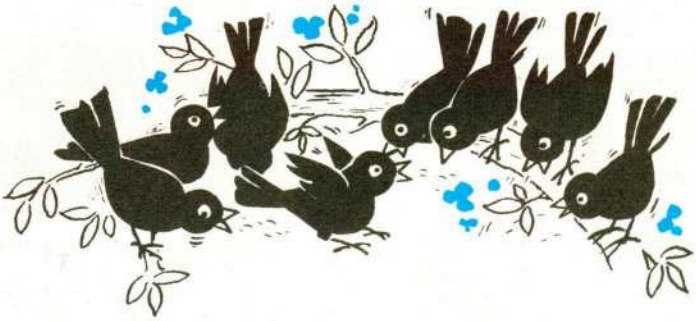

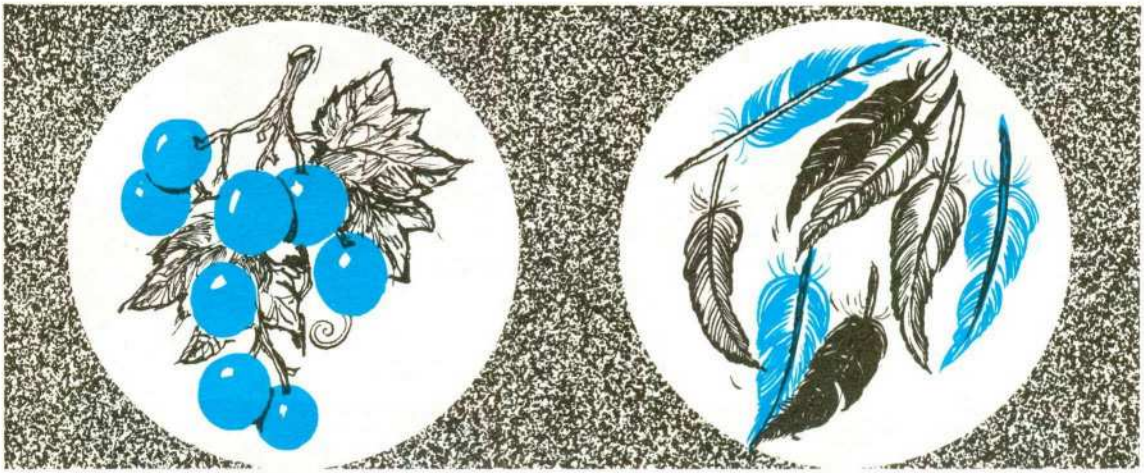

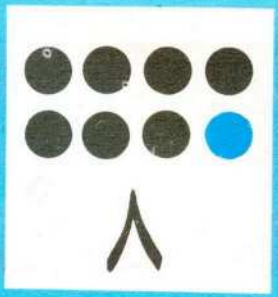
۸

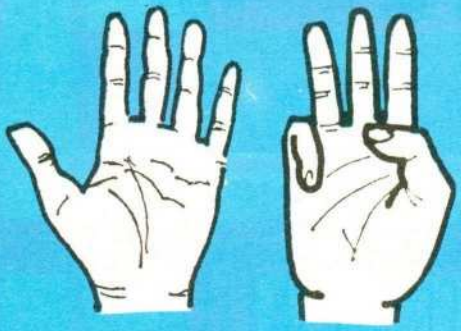

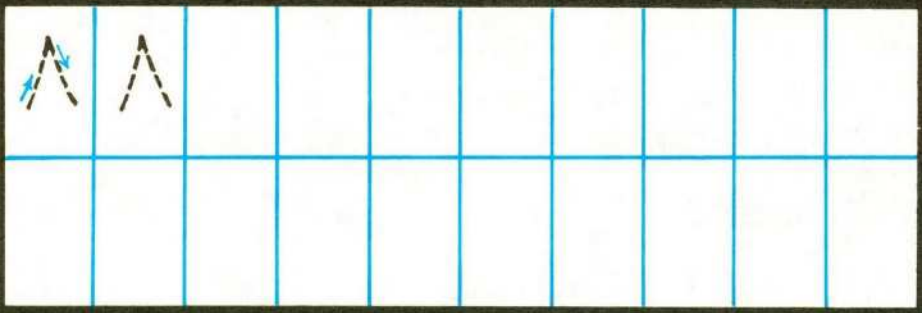

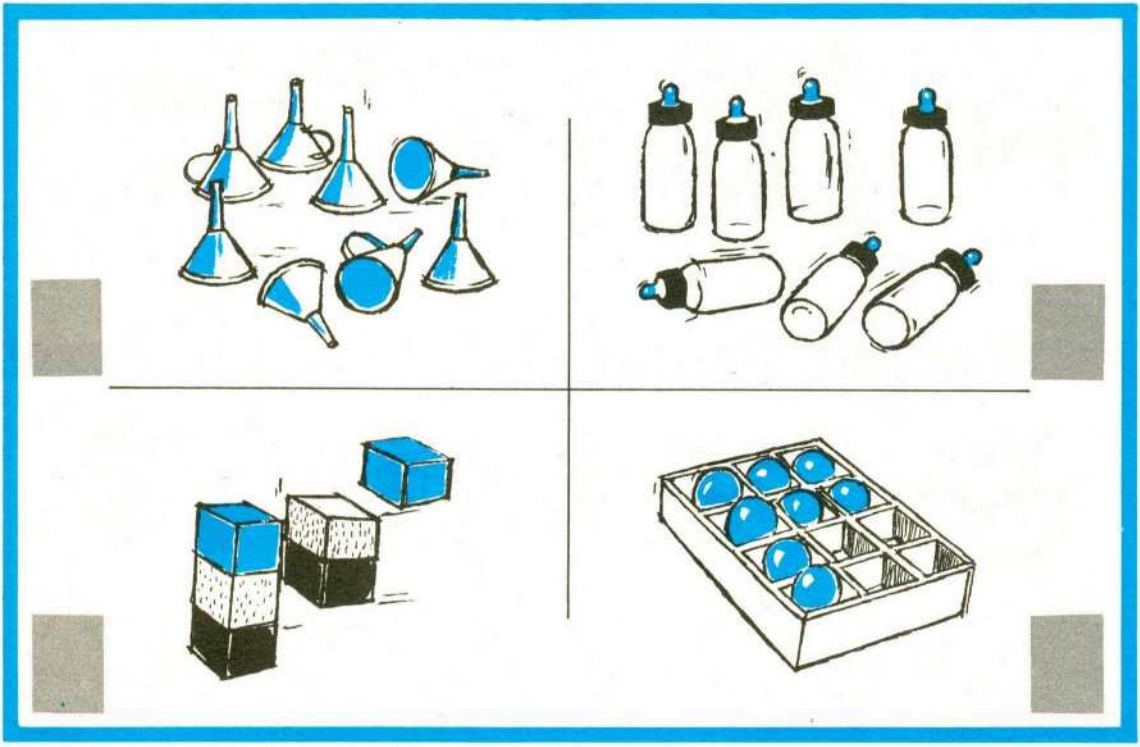

۱	۲	۳	۴	۵	۶	۷	۸
۱							

۸

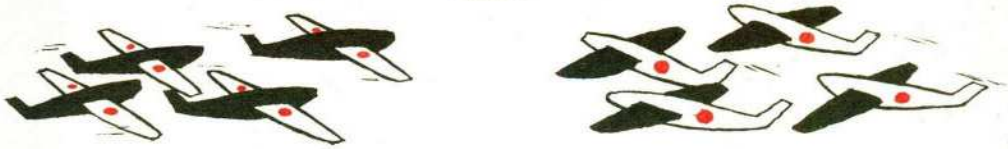

۴ وَ ۴

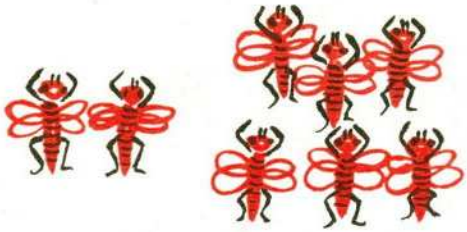

۲ وَ ۶

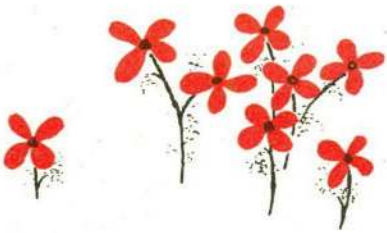

۱ وَ ۷

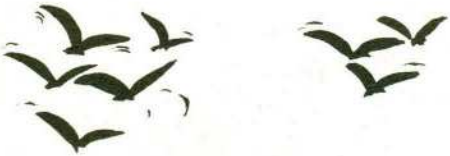

۵ وَ ۳

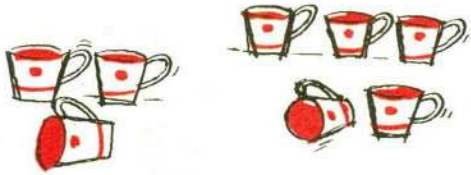

۳ وَ ۵

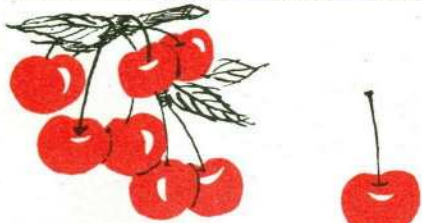

۷ وَ ۱

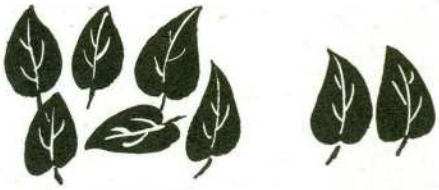

۶ وَ ۲

٨	٧ وَ ١
	وَ
	وَ
	وَ
	وَ
	وَ
	وَ

٨	٧ وَ ...
٨	٦ وَ ...
٨	٥ وَ ...

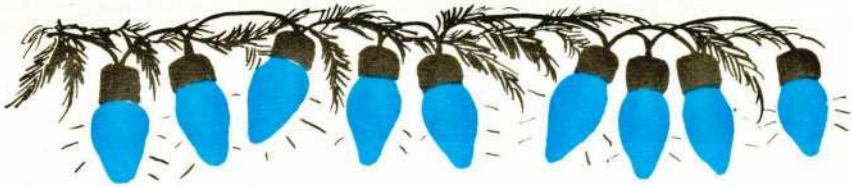

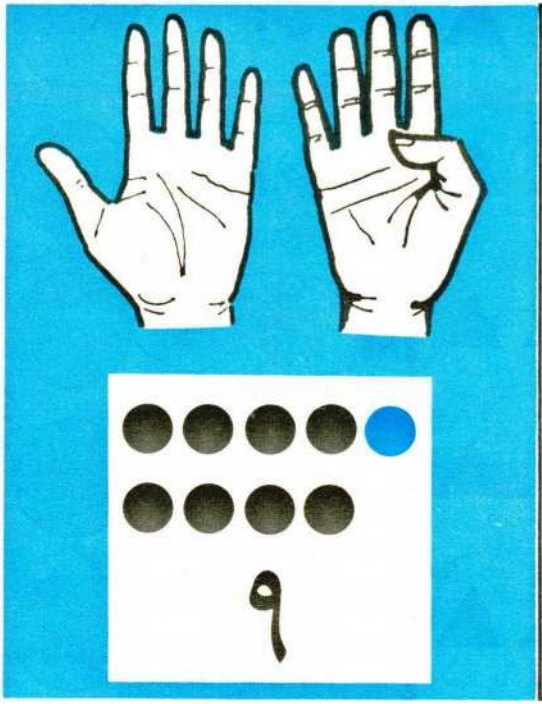
۹

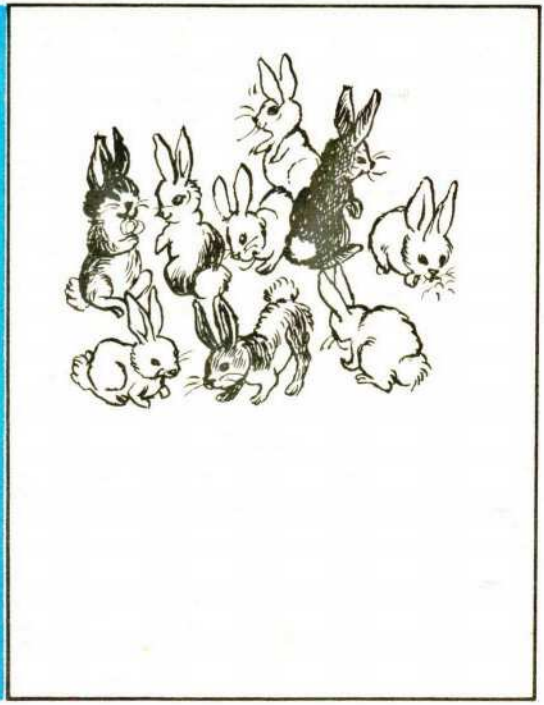

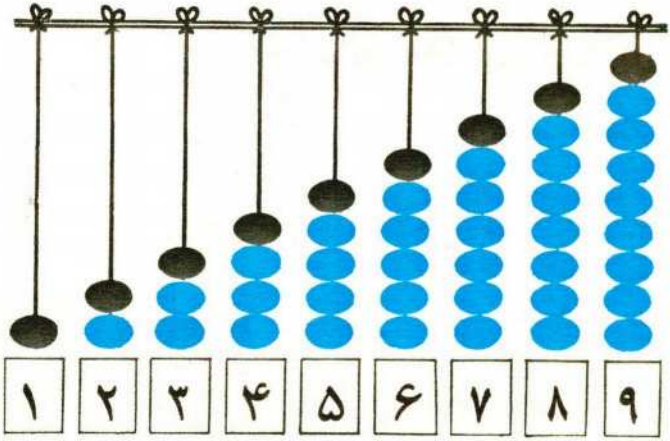
۱
۲
۳
۴
۵
۶
۷
۸
۹

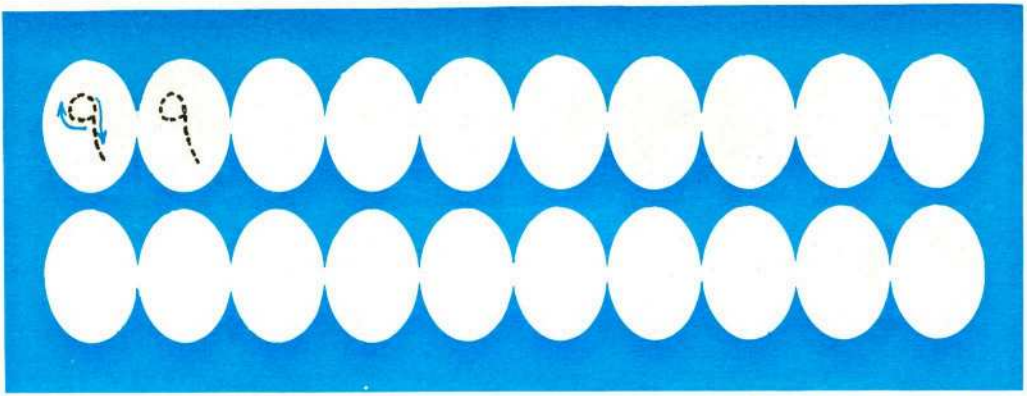

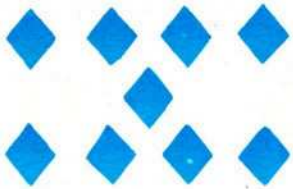

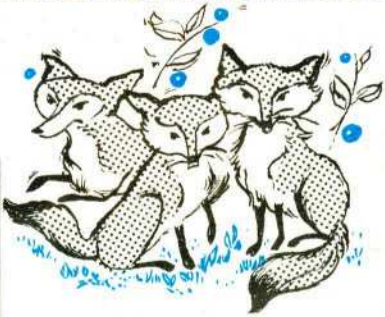

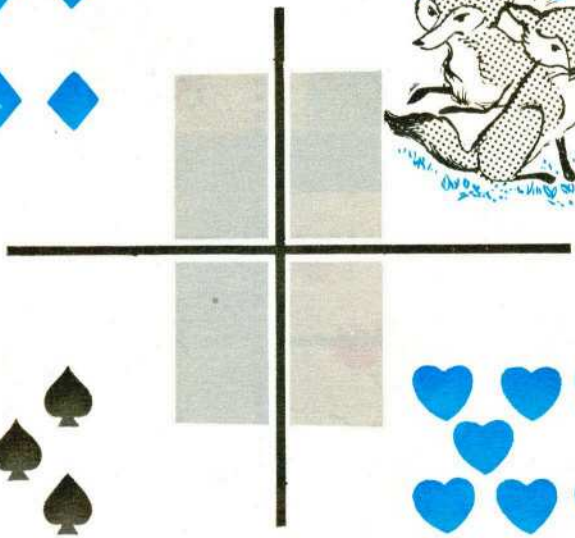

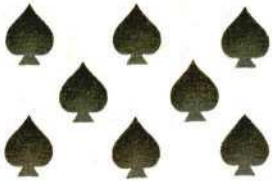

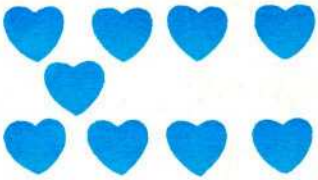

۶	۷	
۷	۶	

۷	۸	
۹	۸	

۹

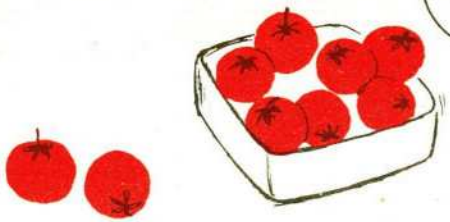

۲ وَ ۷

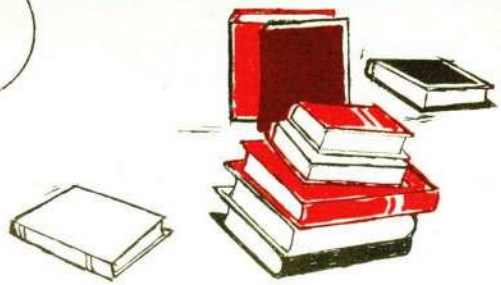

۸ وَ ۱

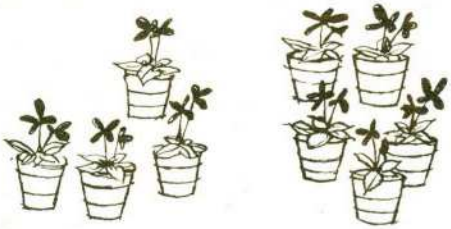

۴ وَ ۵

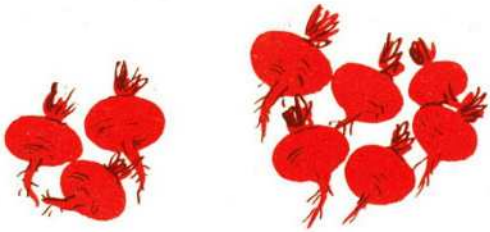

۳ وَ ۶

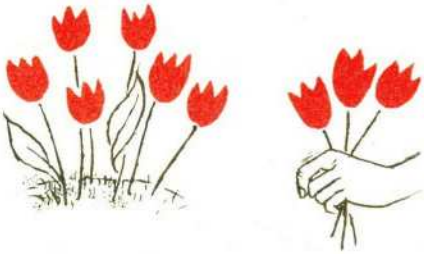

۶ وَ ۳

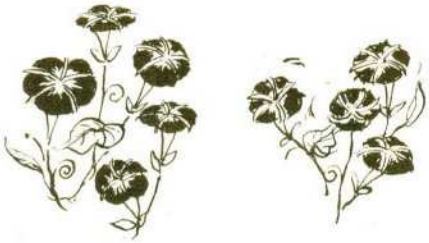

۵ وَ ۴

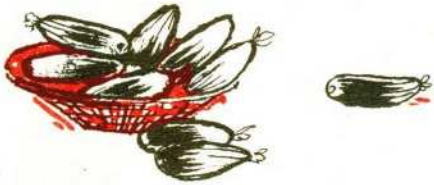

۸ وَ ۱

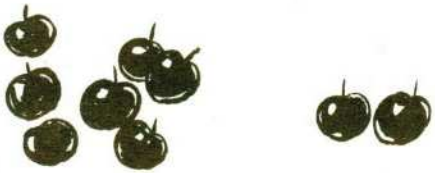

۷ وَ ۲

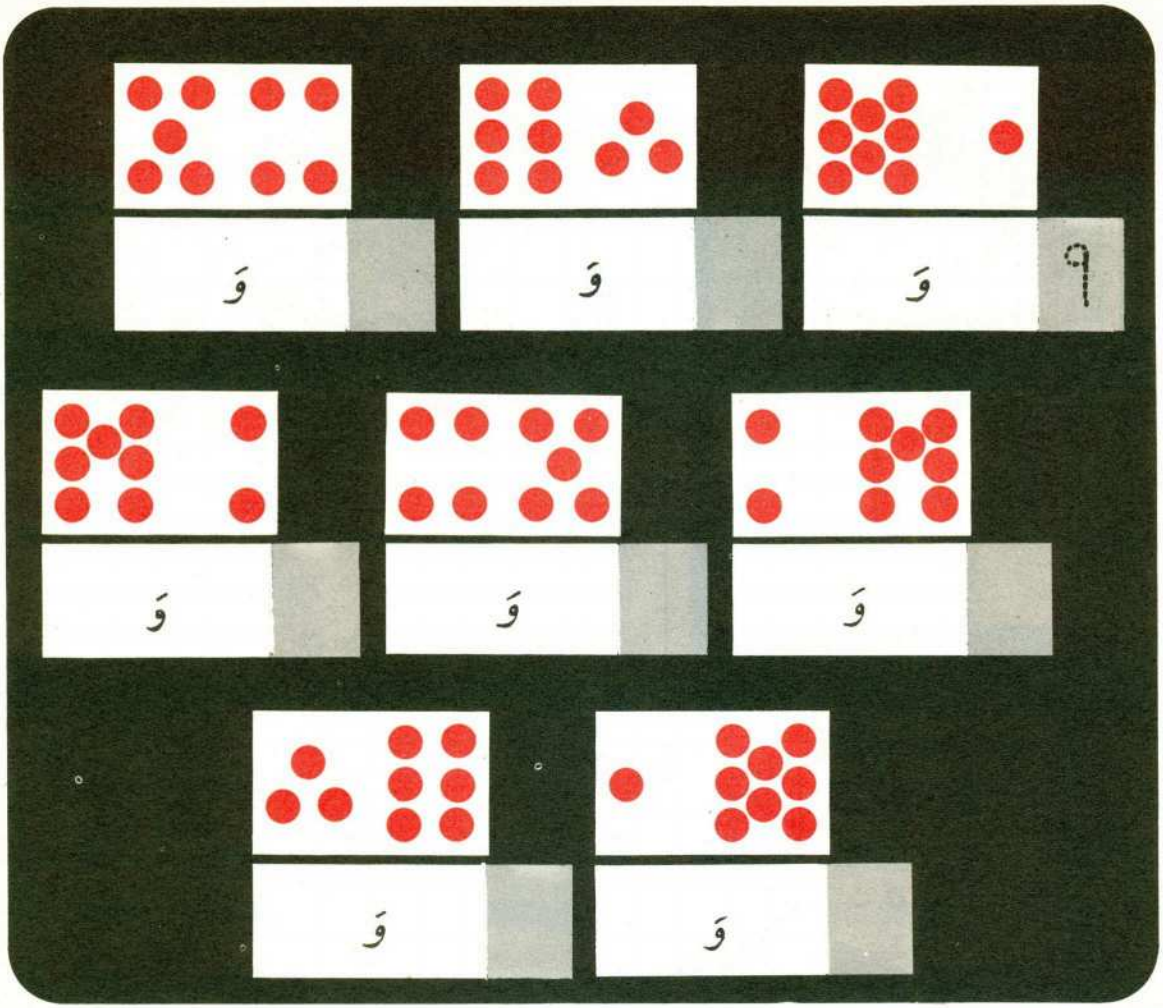

٩ ٦ وَ ...

٩ ٥ وَ ...

٩ ٧ وَ ...

٩ ٣ وَ ...

٩ ٨ وَ ...

٩ ٢ وَ ...

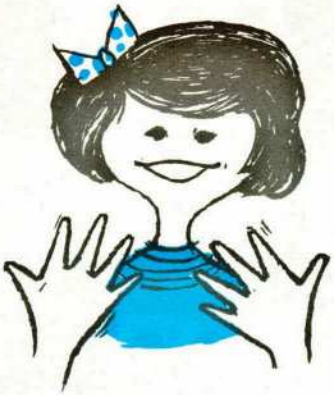

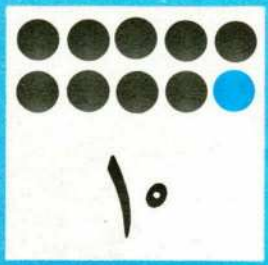
۱۰

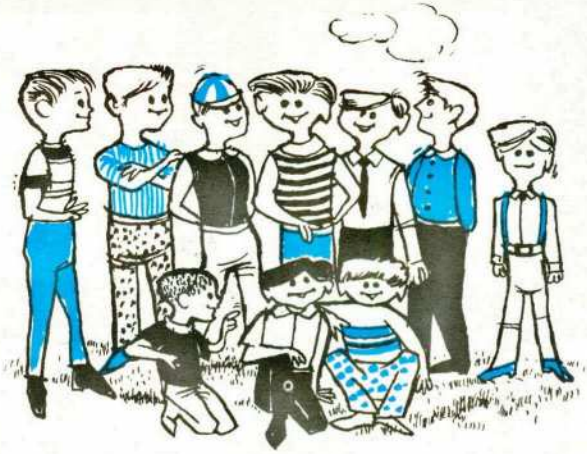

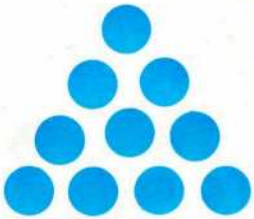

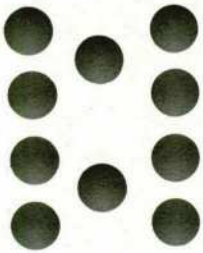

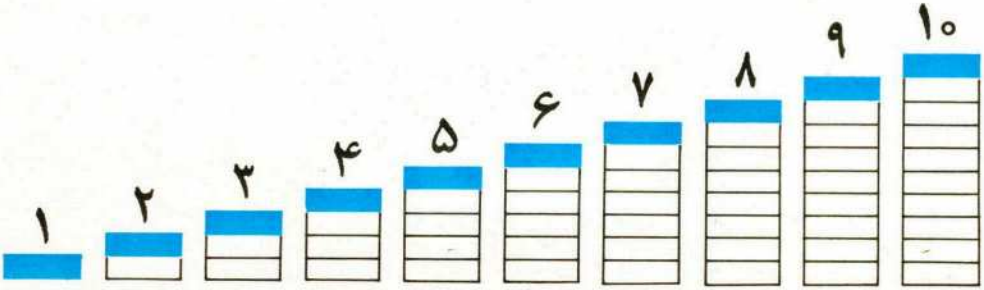
۱
۲
۳
۴
۵
۶
۷
۸
۹
۱۰

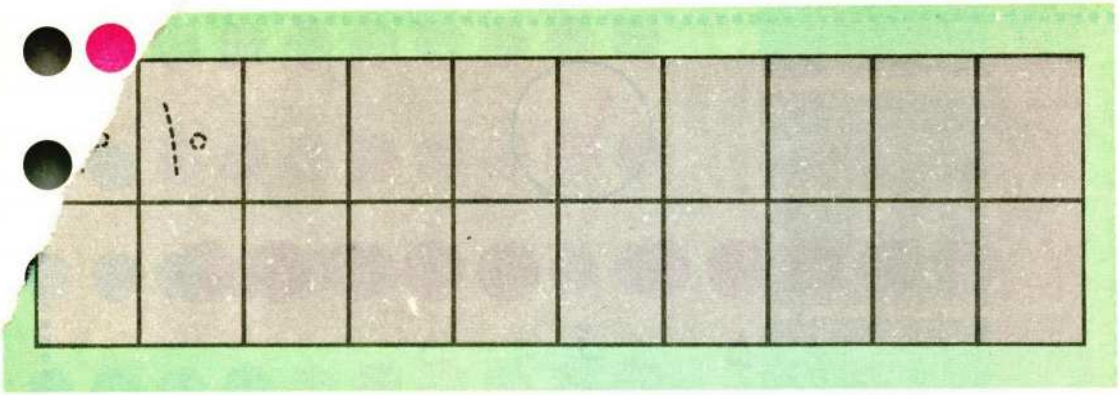

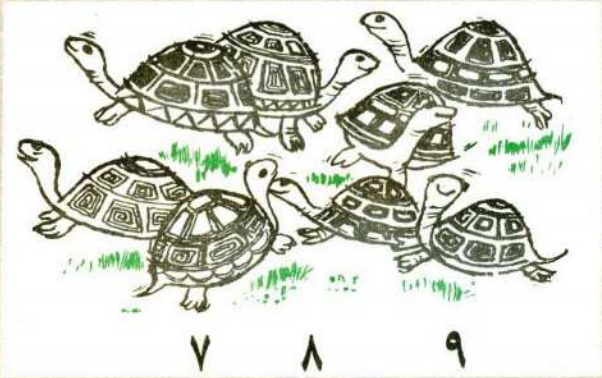

٧ ٨ ٩

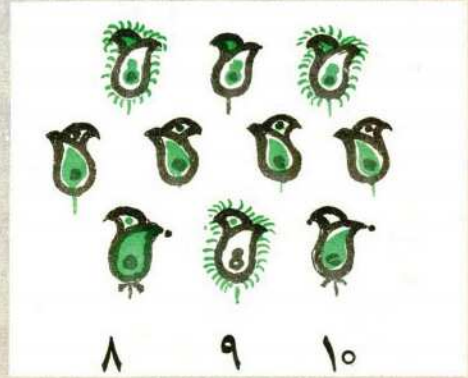

٨ ٩ ١٠

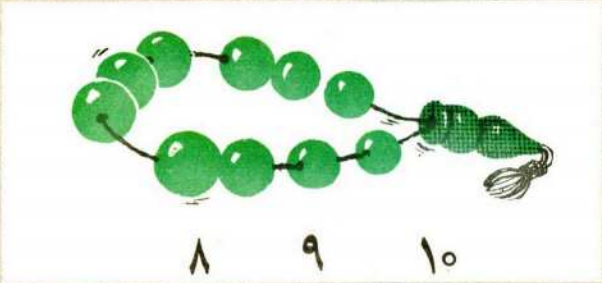

٨ ٩ ١٠

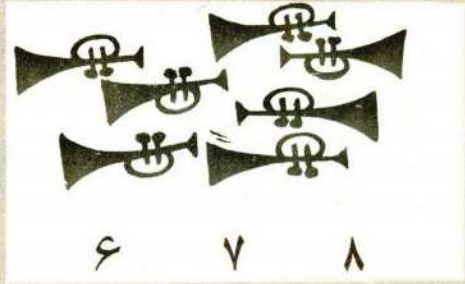

٦ ٧ ٨

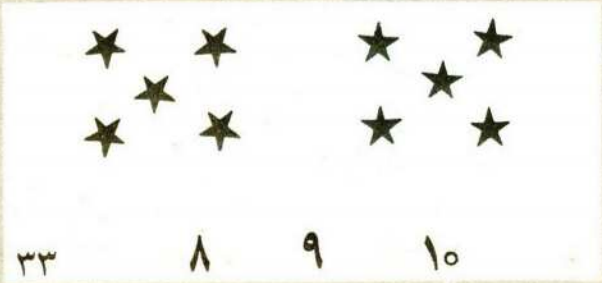

٣٣ ٨ ٩ ١٠

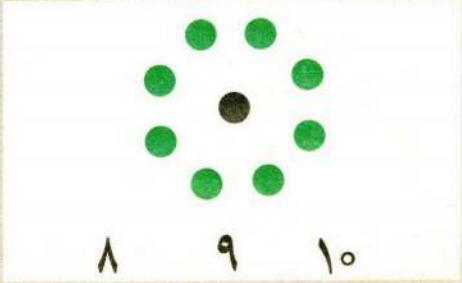

٨ ٩ ١٠

۱۰

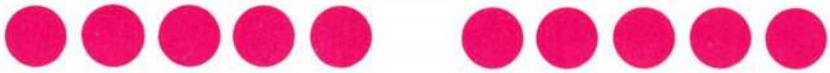

۵ وَ ۵

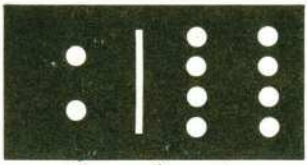

۹ وَ ۱

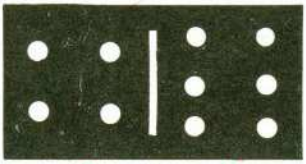

۸ وَ ۲

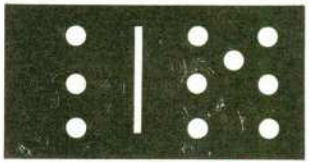

۷ وَ ۳

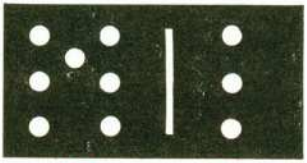

۶ وَ ۴

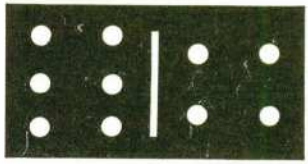

۴ وَ ۶

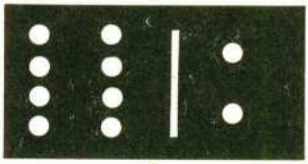

۲ وَ ۸

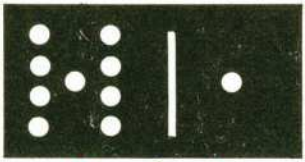

۱ وَ ۹

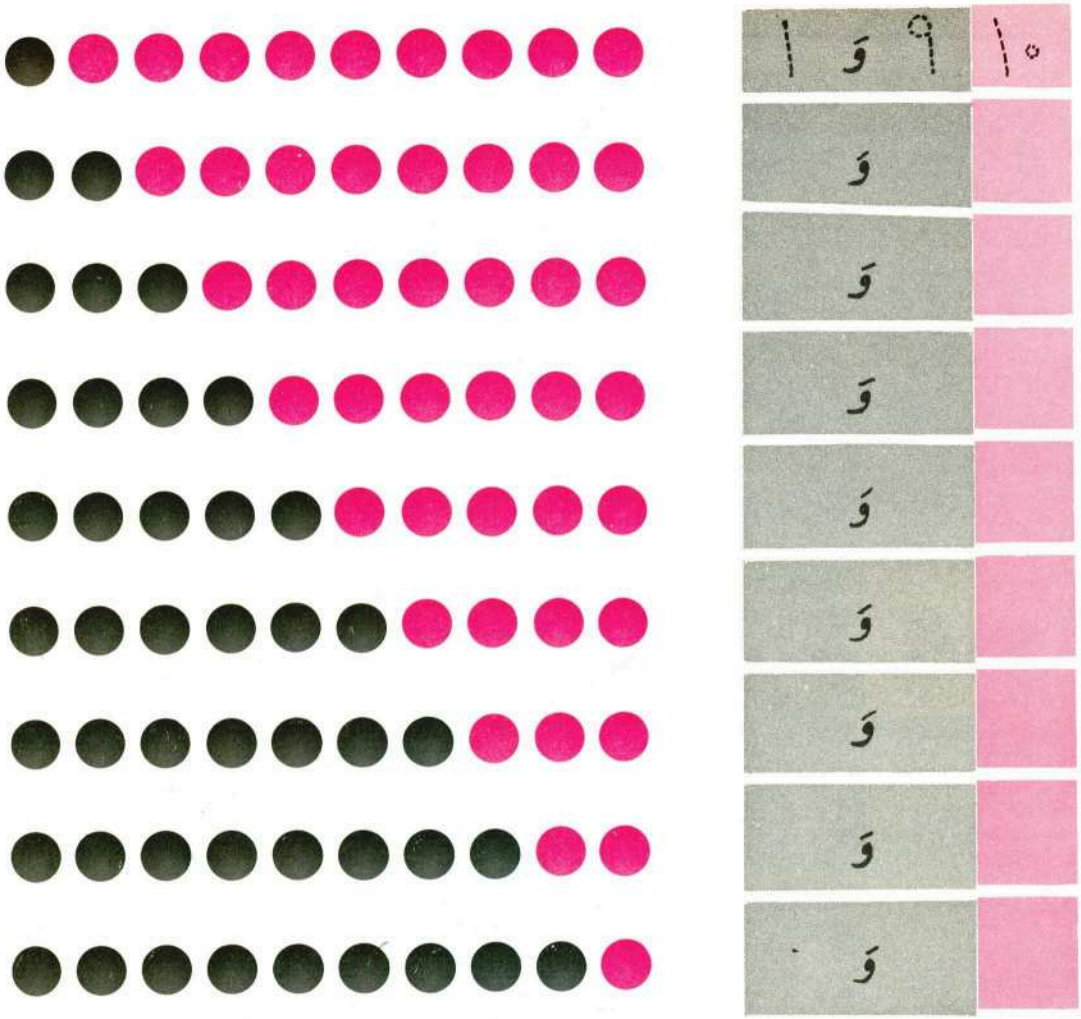

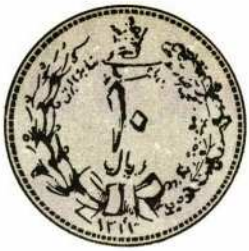

١٠	٨ وَ...
١٠	٧ وَ ...
١٠	٥ وَ ...
١٠	٦ وَ ...
	٢ وَ ...
١٠	٤ وَ ...

۱۰
ریال

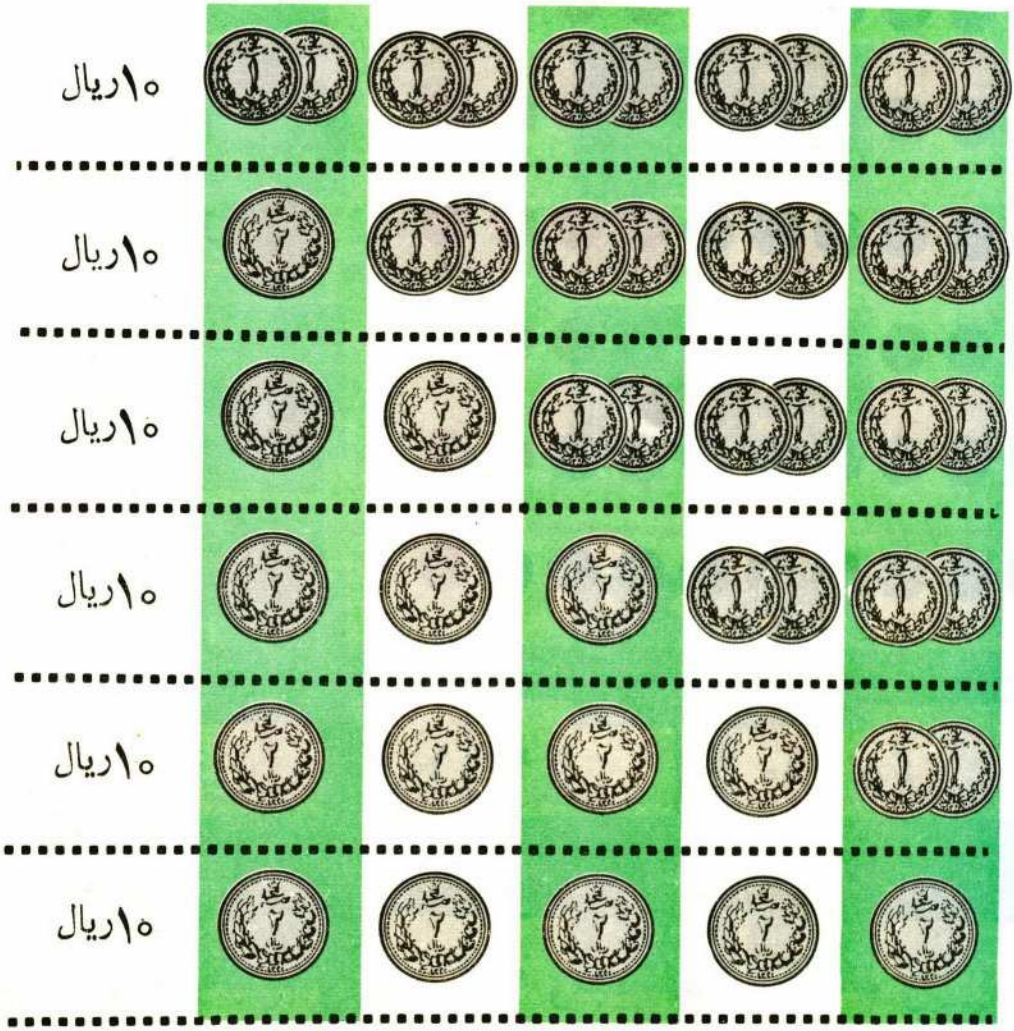

۱۳۷۳

۱۰ریال
۱۰ریال
۱۰ریال
۱۰ریال
۱۰ریال
۱۰ریال

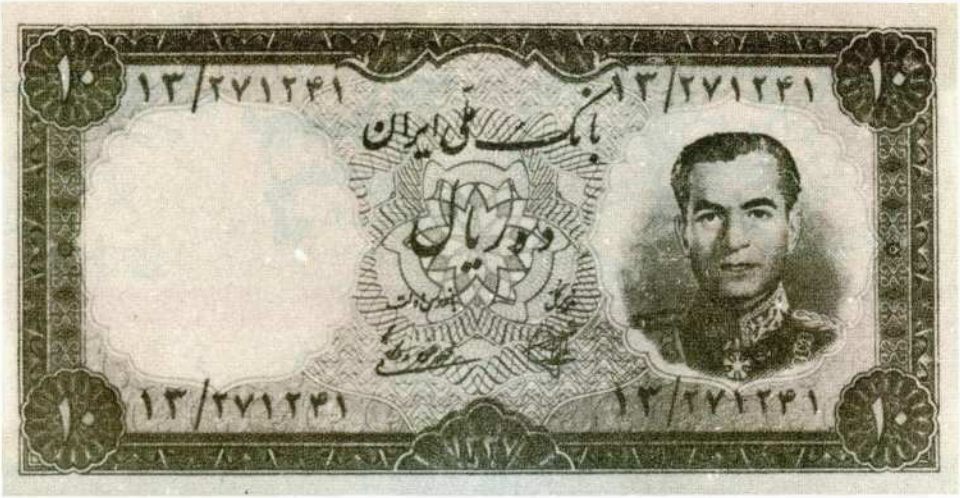

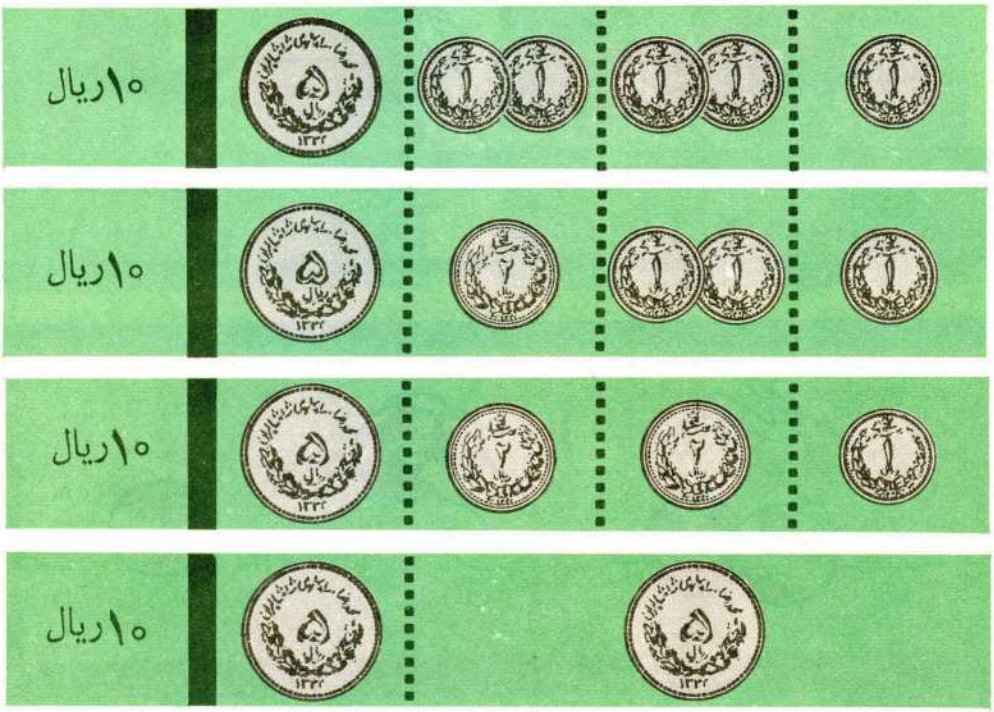

۱۳/۲۷۱۲۴۱
بانک ملی ایران
دو ریال
۱۳/۲۷۱۲۴۱
۱۳/۲۷۱۲۴۱
۱۳/۲۷۱۲۴۱

۱۰ ریال
۱۰ ریال
۱۰ ریال
۱۰ ریال

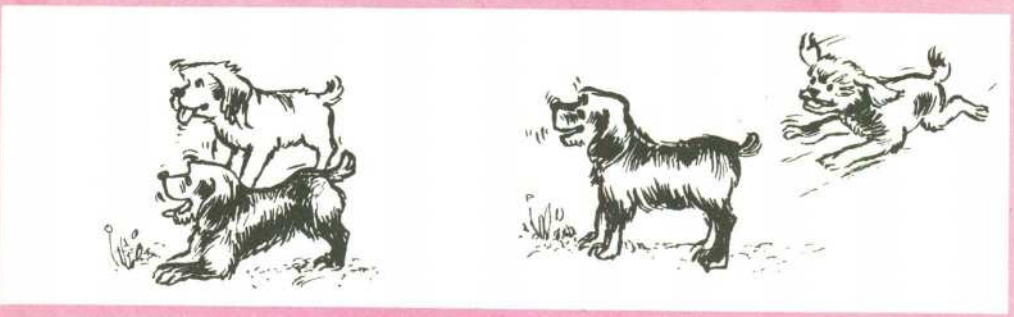

۱ سگ وَ ۱ سگ می‌شَوَد ۲ سگ

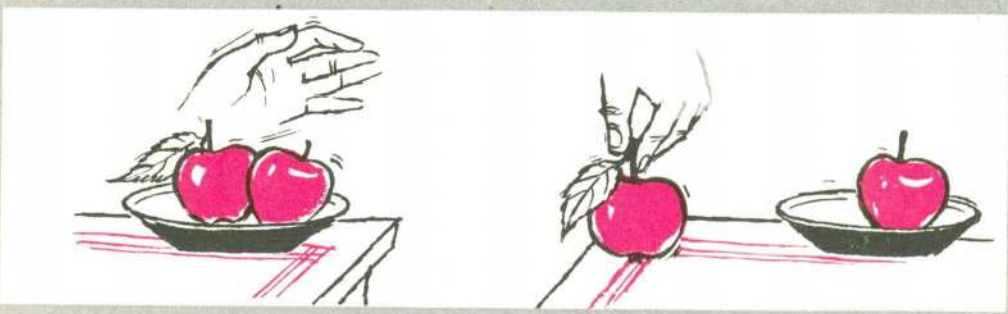

۱ سیب وَ ۱ سیب می‌شَوَد ۲ سیب

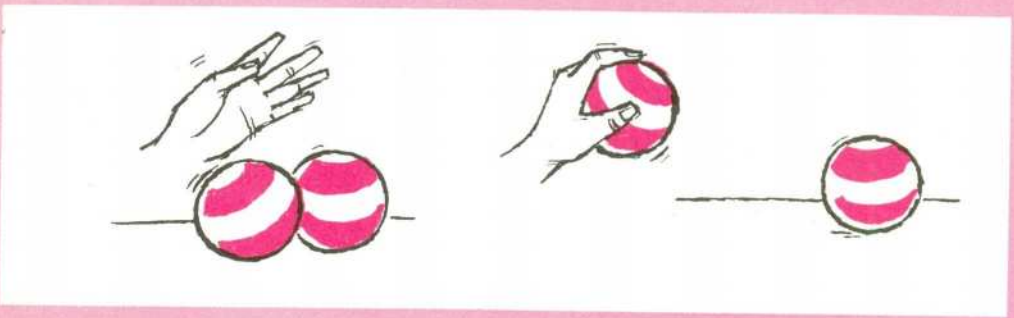

۱ توپ وَ ۱ توپ می‌شَوَد ۲ توپ

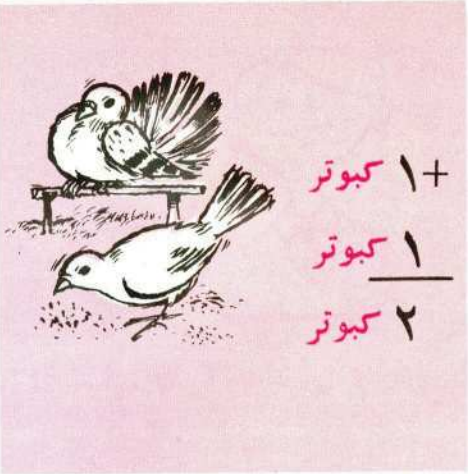

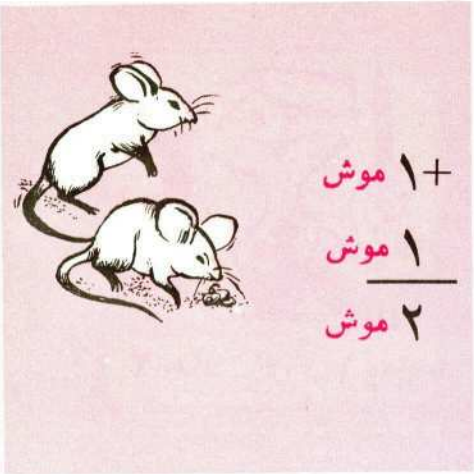

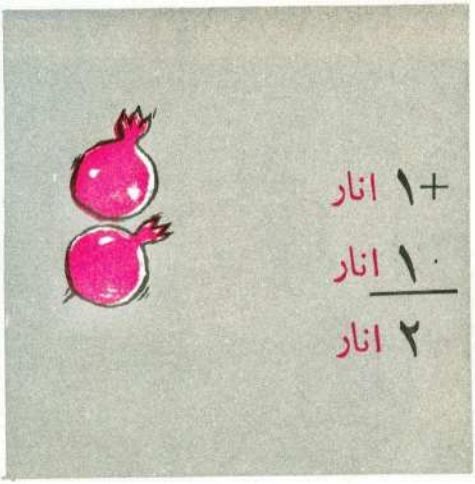

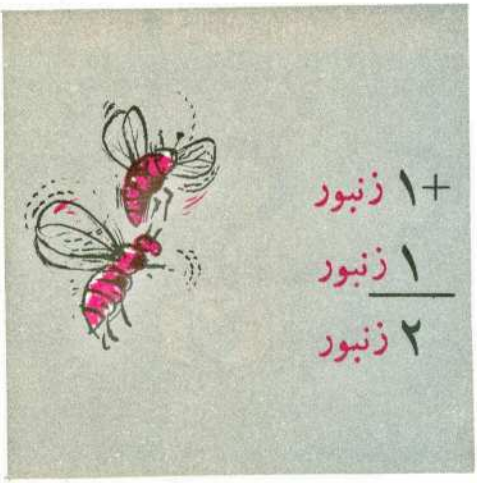

+۱ اسب
۱ اسب
۲ اسب

+۱
۱
۲

+۱
۱
۲

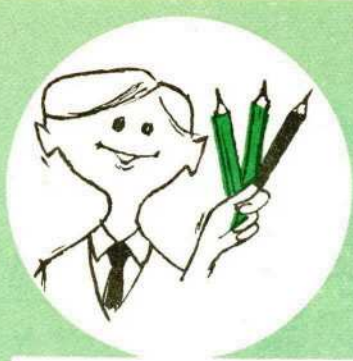

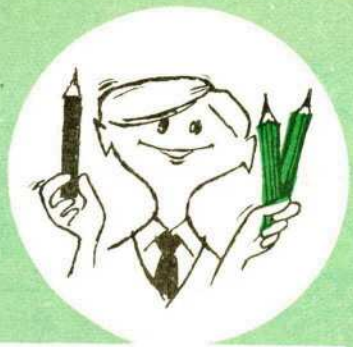

۲ مِداد و ۱ مِداد می‌شود ۳ مِداد

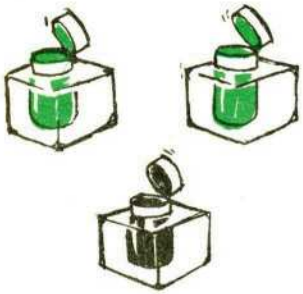

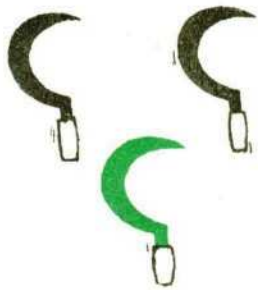

+۲ دوات
۱ دوات
۳ دوات

+۲ داس
۱ داس
۳ داس

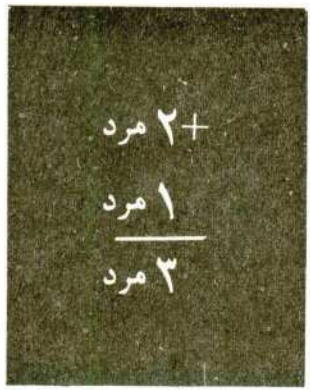

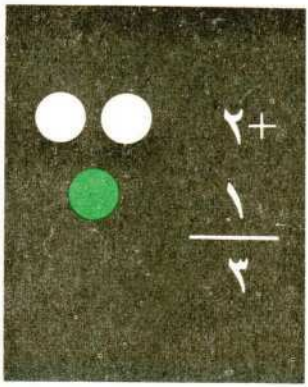

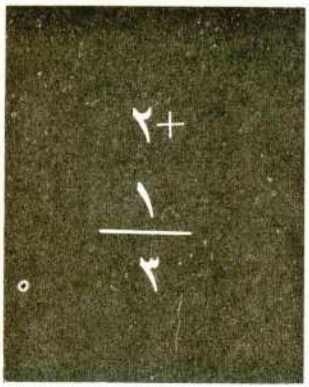

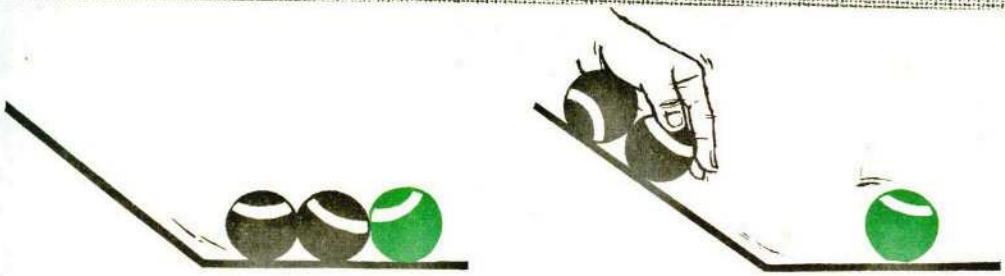

۱ توپ و ۲ توپ می‌شَوَد ۳ توپ

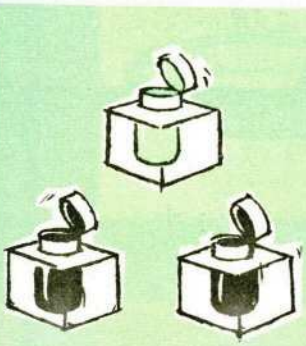

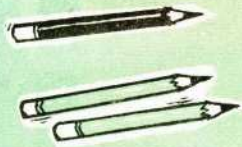

+۱ دَوات
۲ دَوات
۳ دَوات

+۱ مِداد
۲ مِداد
۳ مِداد

+۱ زَن
۲ زَن
۳ زَن

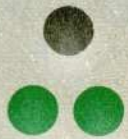

+۱
۲
۳

+۱
۲
۳

+ ۱ بادام

۱ بادام

. . . بادام

+ ۲ پِسر

۱ پِسر

. . . پِسر

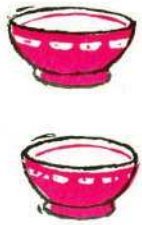

+ ۱ دَر

۲ دَر

. . . دَر

+ کاسه

کاسه

کاسه

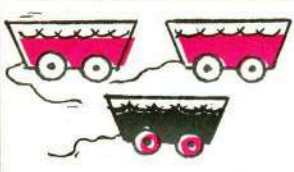

+ . . . گاری

. . . گاری

. . . گاری

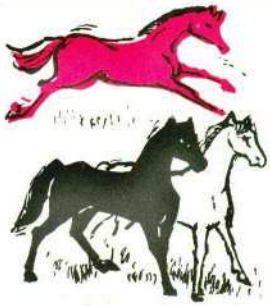

+ . . . اَسب

. . . اَسب

. . . اَسب

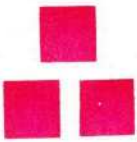

. . . + 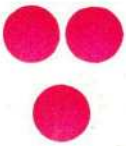 . . . + 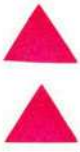 . . . +

. . . .

. . . . . .

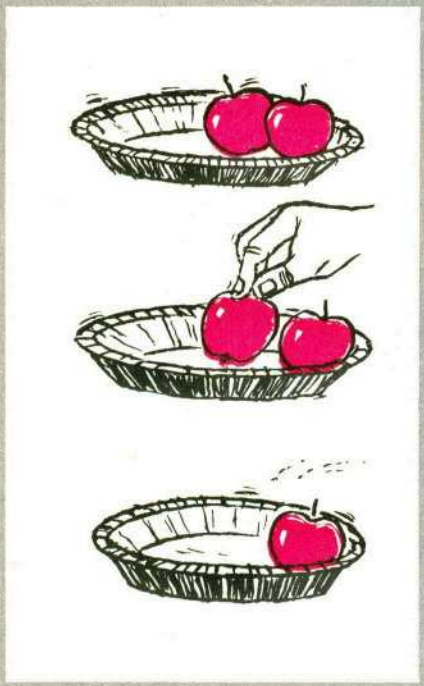

۲ سیب دَر سَبد است

۱ سیب را بَر می‌داریم

---

۱ سیب می‌ماند

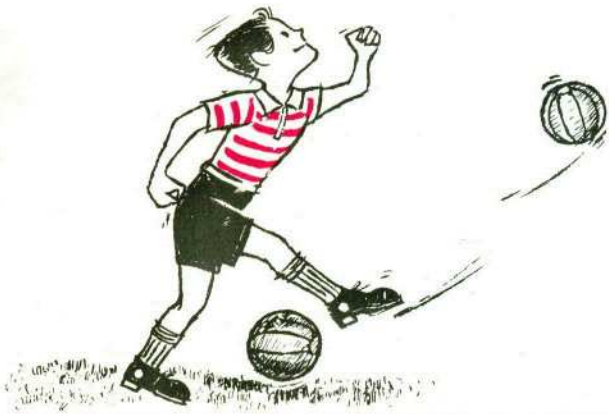

۲ توپ روی زَمین است

۱ توپ را با پا می‌زنیم

---

۱ توپ می‌ماند

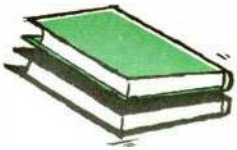

۲ کِتاب

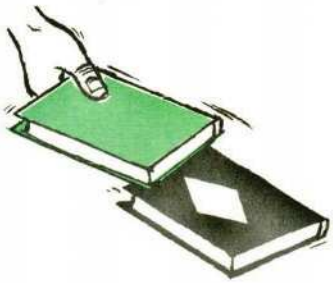

۱ کِتاب را بَرمی‌داریم

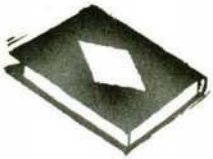

۱ کِتاب می‌ماند

۱ کِتاب اَز ۲ کِتاب می‌شود ۱ کِتاب

۲ کتاب
−
۱ کتاب
۱ کتاب

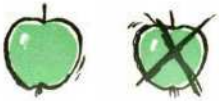

۱ سیب اَز ۲ سیب می‌شود ۱ سیب

۲ سیب
−
۱ سیب
۱ سیب

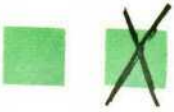

۱ از ۲ می‌شود ۱

۲
−
۱
۱

۱ نان از ۲ نان می‌شود . . . نان

−۲ نان
۱ نان
. . . نان

۱ کبوتر از ۲ کبوتر می‌شود . . . کبوتر

−۲ کبوتر
۱ کبوتر
. . . کبوتر

−۲ زن
۱ زن
. . . زن

−۲ مَرد
۱ مَرد
. . . مرد

−۲ بادام
۱ بادام
. . . بادام

+۱ −۲ +۱ +۲ − . . .
۱ ۱ ۲ ۱ . . .
. . . . . .

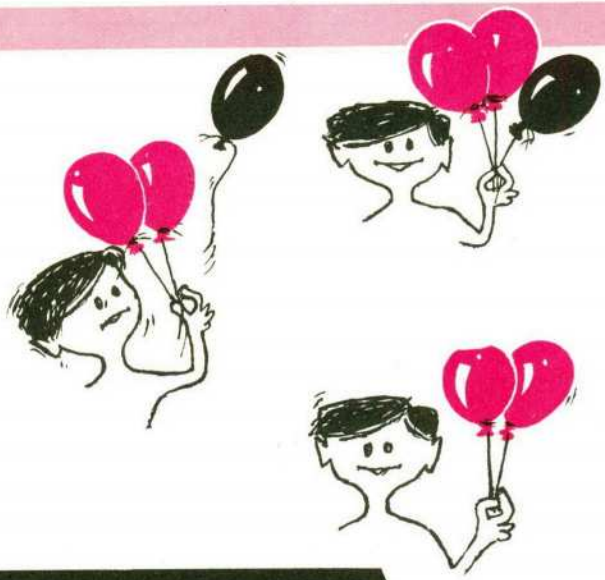

۳ بادکُنک

۱ بادکُنک بالا می‌رود

۲ بادکُنک می‌ماند

۱ بادکُنک از ۳ بادکُنک می‌شود ۲ بادکُنک

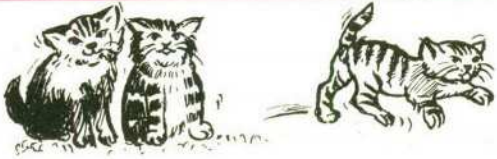

۳ـ بادکُنک
۱ بادکُنک
۲ بادکُنک

۱ گُربه از ۳ گُربه می‌شود ۲ گُربه

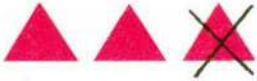

۳ـ گُربه
۱ گُربه
۲ گُربه

۱ از ۳ می‌شود ۲

۳ـ
۱
۲

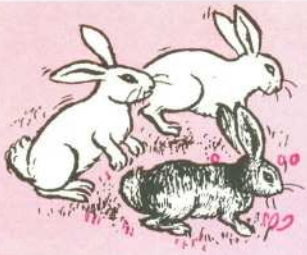

۳ خَرگوش

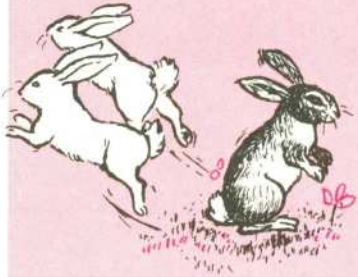

۲ خَرگوش می‌روند

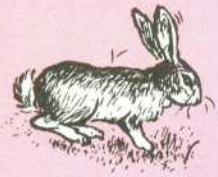

۱ خَرگوش می‌ماند

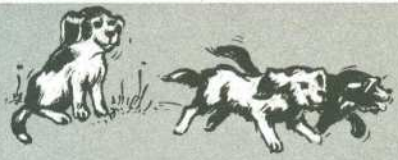

۲ خرگوش از ۳ خرگوش می‌شود ۱ خرگوش

۳ − خرگوش
۲ خرگوش
۱ خرگوش

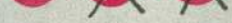

۲ سَگ از ۳ سَگ می‌شود ۱ سَگ

۳ − سَگ
۲ سَگ
۱ سَگ

۲ از ۳ می‌شود ۱

۳ −
۲
۱

۱ کتاب از ۳ کتاب می‌شود . . . کتاب

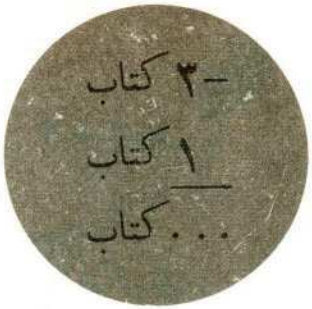

۲ سبد از ۳ سبد می‌شود . . . سبد

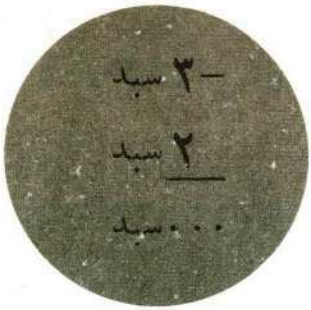

-۳ مداد	-۳ دوات	-۲ داس
۱ مداد	۲ دوات	۱ داس
. . . مداد	. . . دوات	. . . داس

+۱	-۳	+۲	-۳
۲	۱	۱	۲
. . .	. . .	. . .	. . .

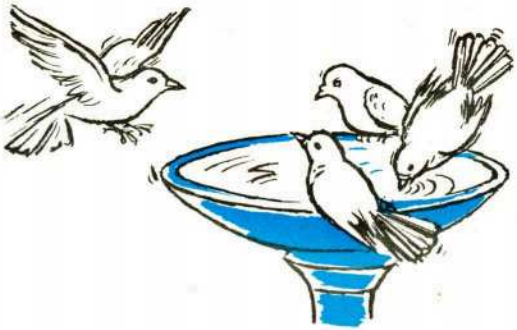

+۳ کبوتر
۱ کبوتر
۴ کبوتر

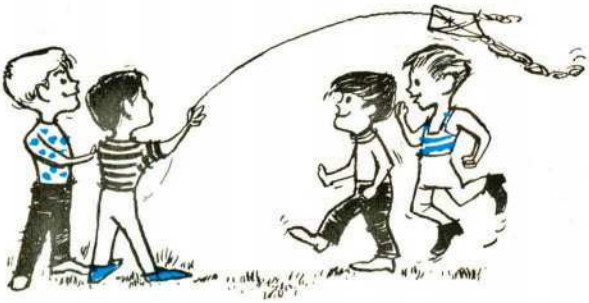

+۲ پسر
۲ پسر
۴ پسر

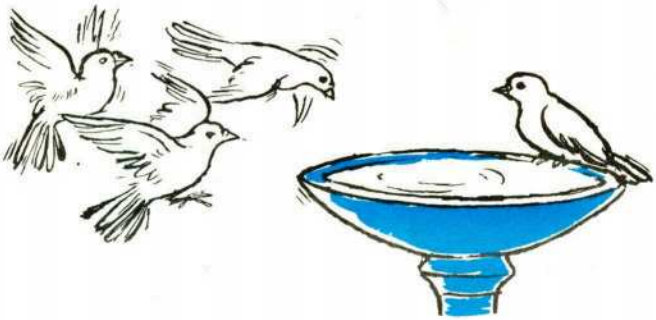

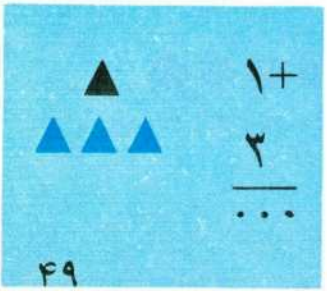

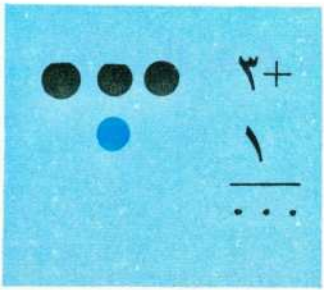

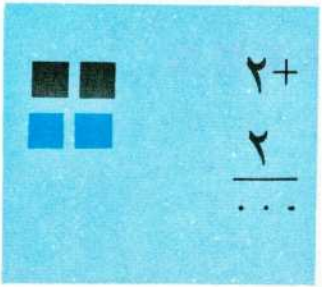

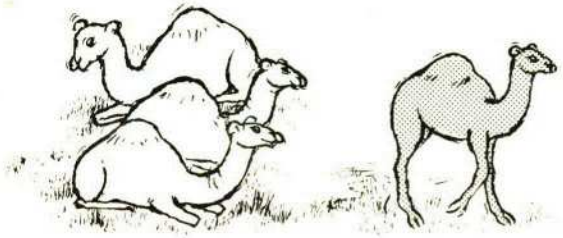

+۱ کبوتر
۳ کبوتر
۴ کبوتر

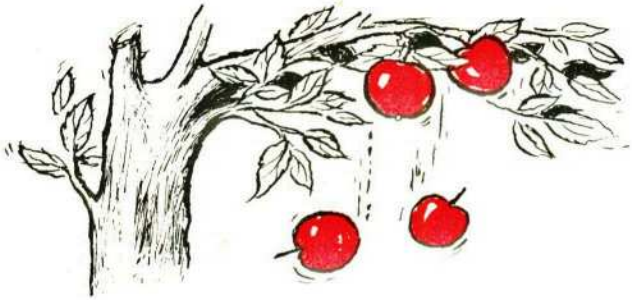

۴ − شتر
۱ شتر
۳ شتر

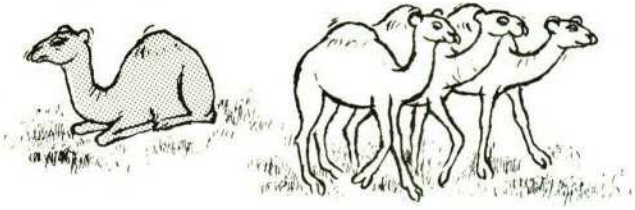

۴ − سیب
۲ سیب
۲ سیب

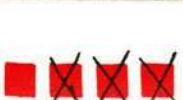

۴ − شتر
۳ شتر
۱ شتر

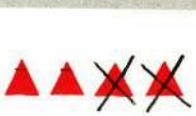

۴ −
۳
...

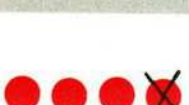

۴ −
۲

۴ −
۱

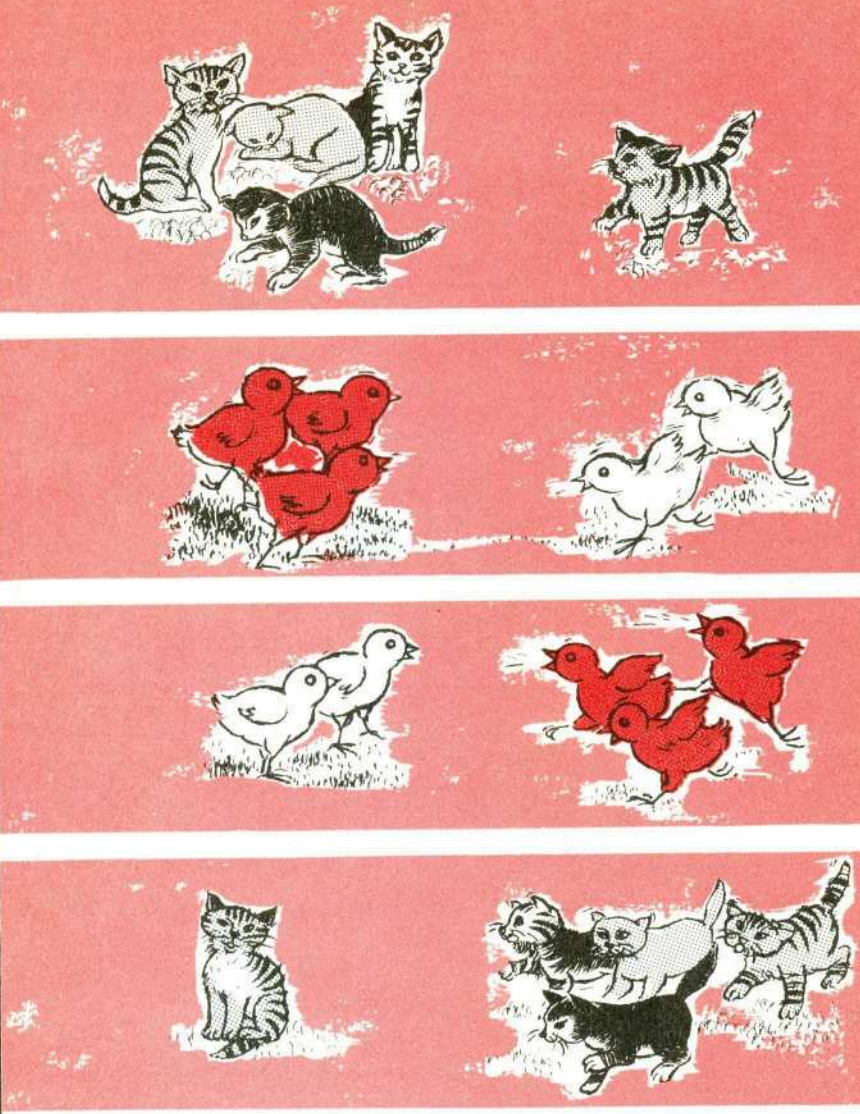

+۴ گربه
۱ گربه
۵ گربه

+۳ جوجه
۲ جوجه
۵ جوجه

+۲ جوجه
۳ جوجه
۵ جوجه

+۱ گربه
۴ گربه
۵ گربه

+۴ جوجه	+۱ جوجه	+۳ گربه	+۲ گربه
۱ جوجه	۴ جوجه	۲ گربه	۳ گربه
... جوجه	... جوجه	... گربه	... گربه

۵-

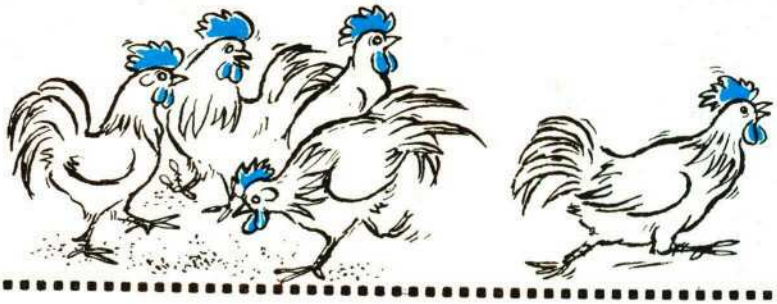

خروس
۱ خروس
۴ خروس

۵-

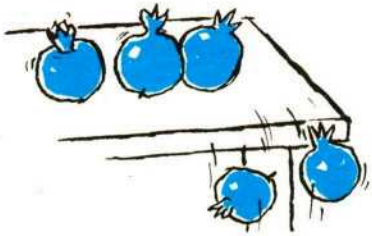

انار
۲ انار
۳ انار

۵-

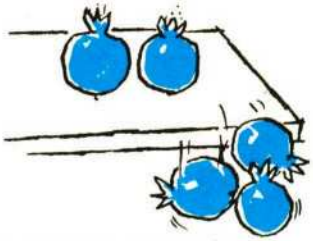

انار
۳ انار
۲ انار

۵-

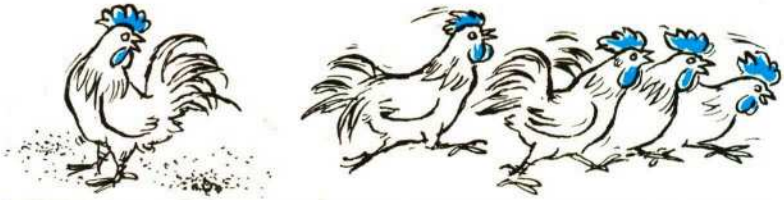

خروس
۴ خروس
۱ خروس

۵-
۱
...

۵-
۴
...

۵-
۲
...

۵-
۳
...

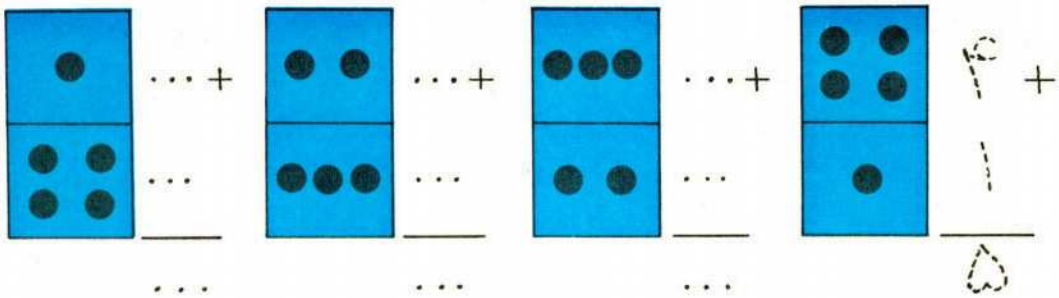

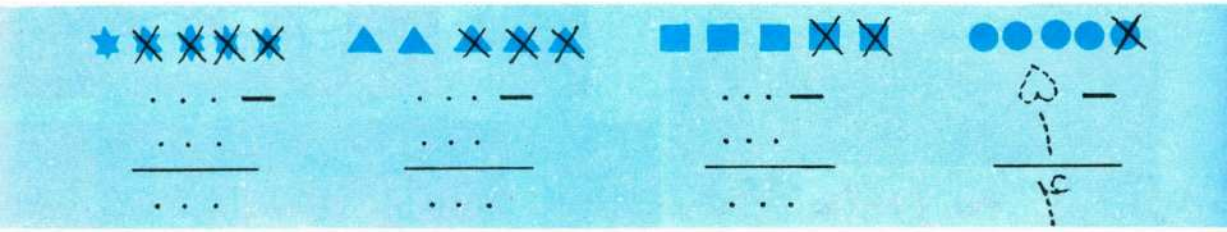

۱+			
۱			
۲+	۱+		
۱	۲		
۳+	۲+	۱+	
۱	۲	۳	
۴+	۳+	۲+	۱+
۱	۲	۳	۴

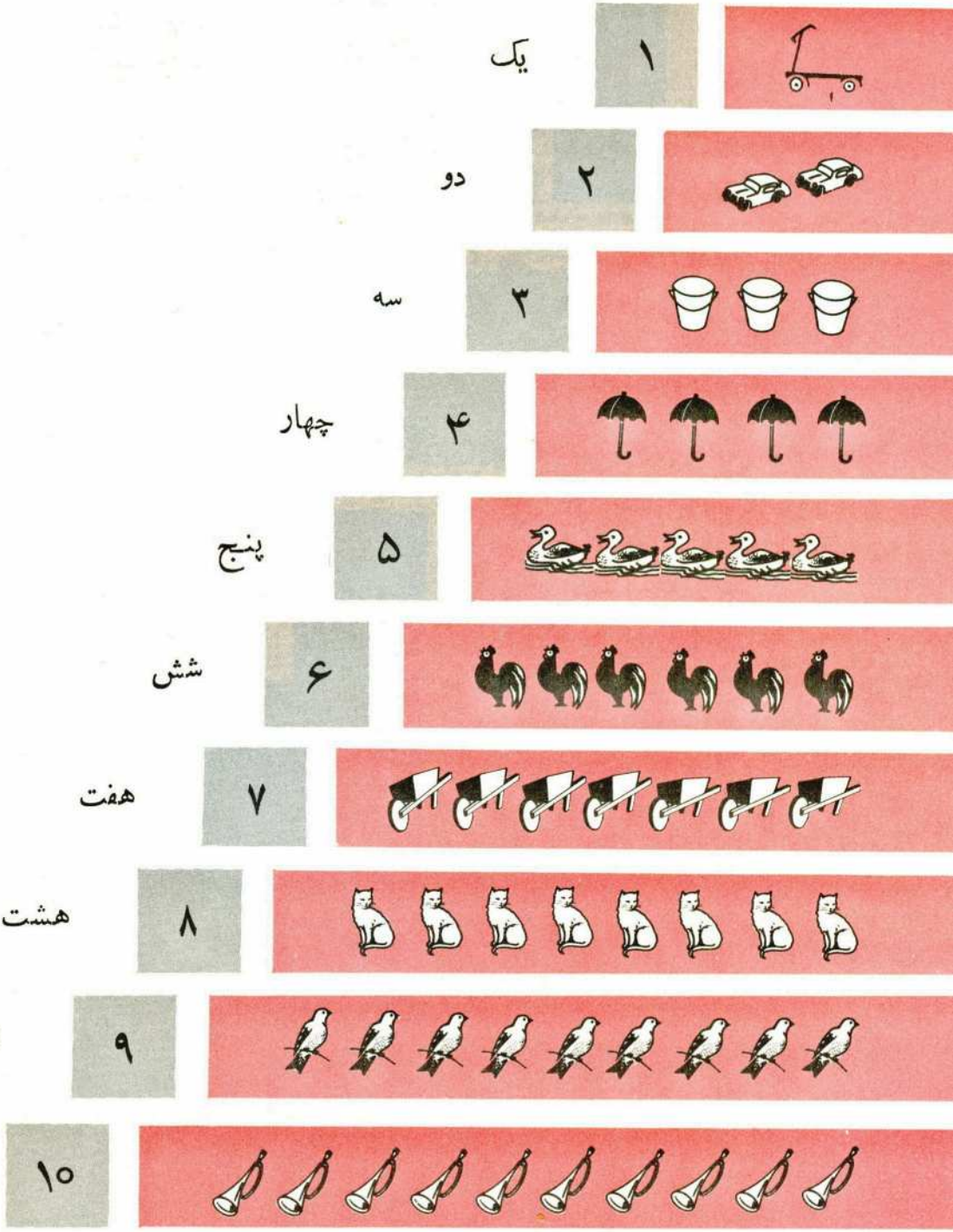

۲−			
۱			
۳−	۳−		
۲	۱		
۴−	۴−	۴−	
۳	۲	۱	
۵−	۵−	۵−	۵−
۴	۳	۲	۱

۱ یک
۲ دو
۳ سه
۴ چهار
۵ پنج
۶ شش
۷ هفت
۸ هشت
۹ نه
۱۰ ده

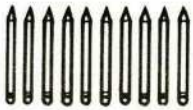

۱۰ تایکی

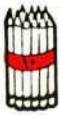

۱ ده تایی

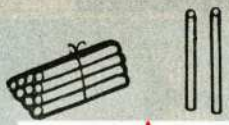

یکی	ده تایی
۲	۱

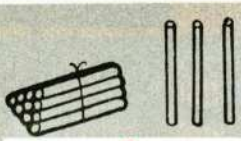

یکی	ده تایی
۳	۱

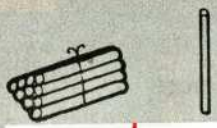

یکی	ده تایی
۱	۱

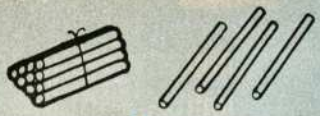

یکی	ده تایی
...	...

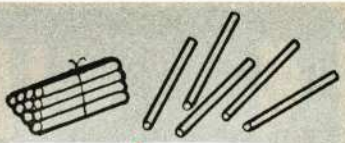

یکی	ده تایی
...	...

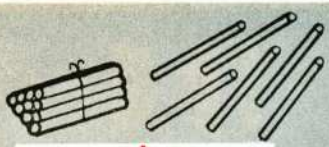

یکی	ده تایی
...	...

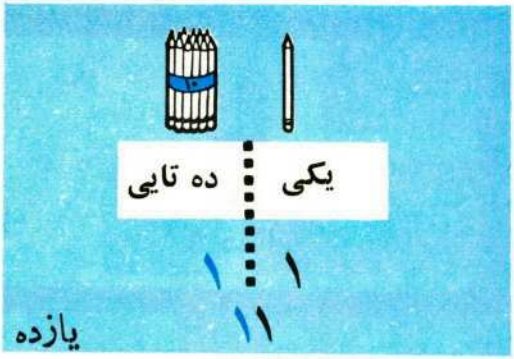

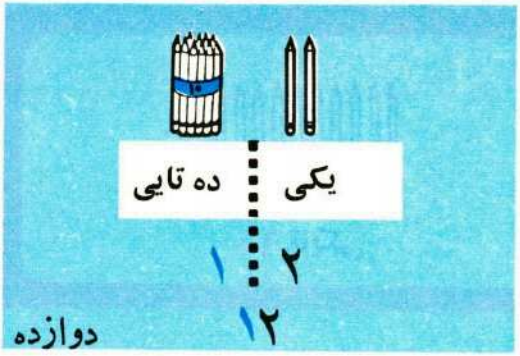

یکی
ده تایی
۱
۱
۱۱
یازده

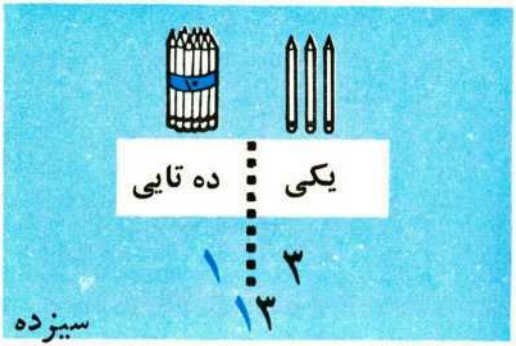

یکی
ده تایی
۲
۱
۱۲
دوازده

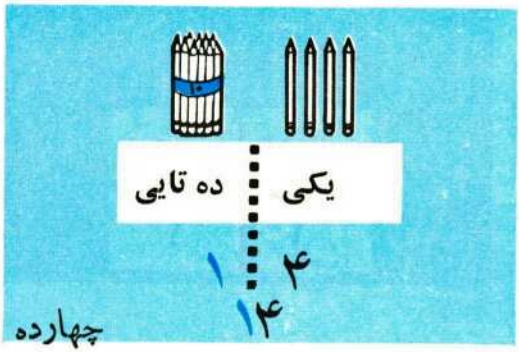

یکی
ده تایی
۳
۱
۱۳
سیزده

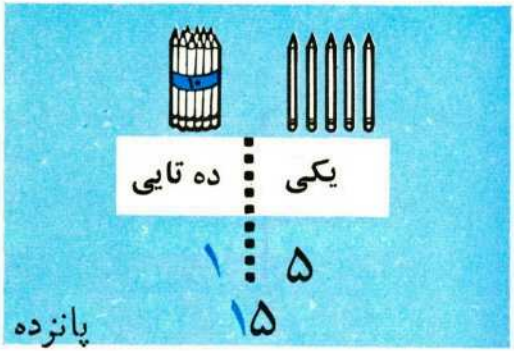

یکی
ده تایی
۴
۱
۱۴
چهارده

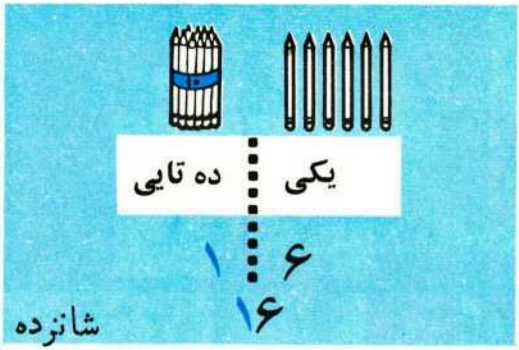

یکی
ده تایی
۵
۱
۱۵
پانزده

یکی
ده تایی
۶
۱
۱۶
شانزده

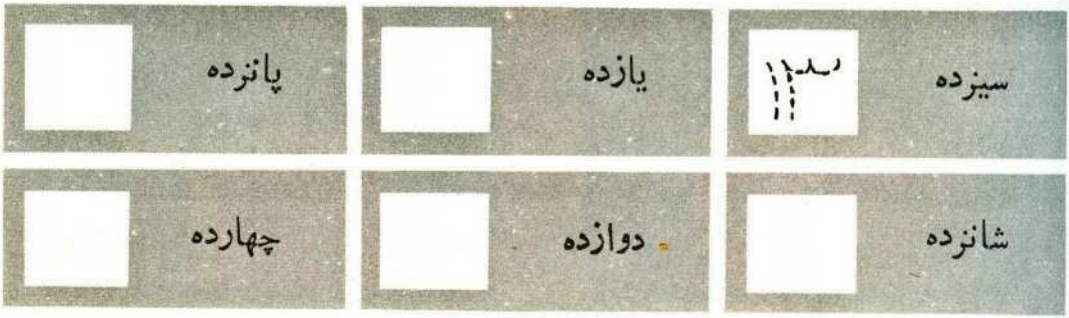
سیزده
یازده
پانزده
شانزده
دوازده
چهارده

۱- چند ده تایی و چند یکی است؟

۱۳

یکی	ده‌تایی
۳	۱

۱۶

یکی	ده‌تایی
...	...

۱۲

یکی	ده‌تایی
...	...

۱۱

یکی	ده‌تایی
...	...

۱۵

یکی	ده‌تایی
...	...

۱۴

یکی	ده‌تایی
...	...

۲-

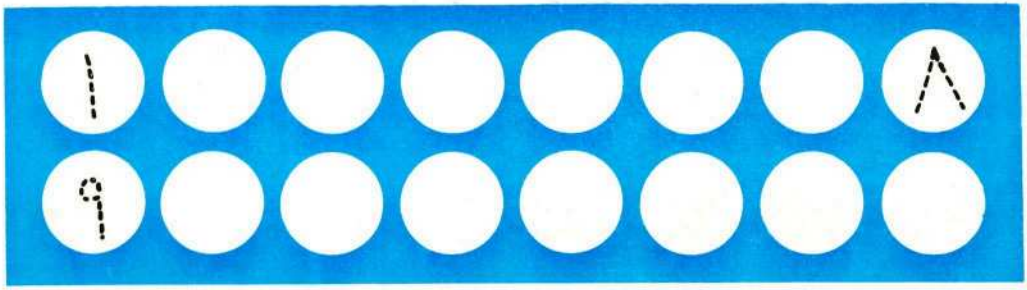

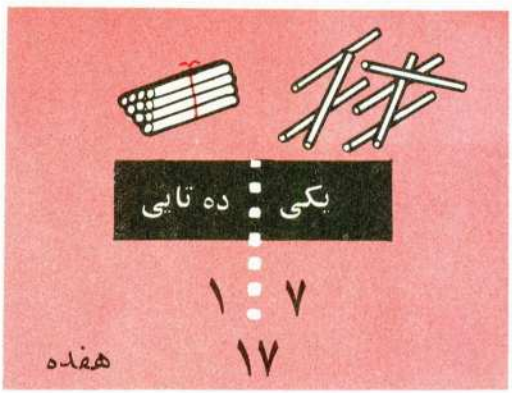

از یك تا شانزده بنویس.

یکی
ده تایی
۷
۱
۱۷
هفده

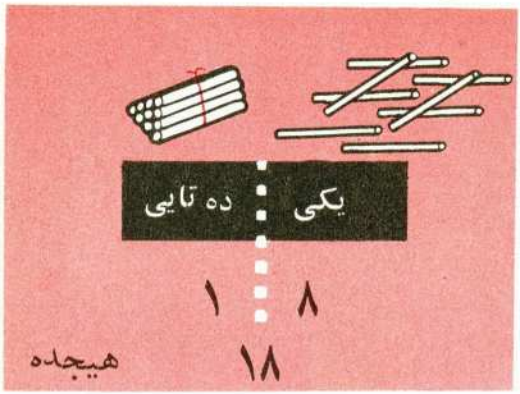
یکی
ده تایی
۸
۱
۱۸
هیجده

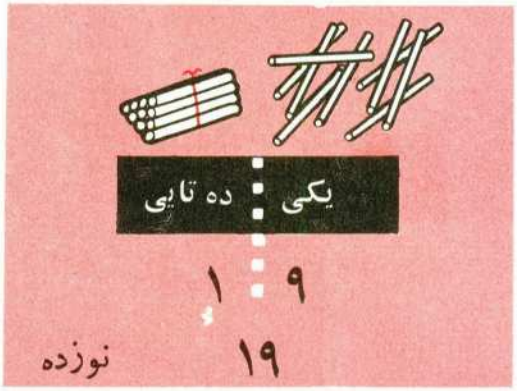
یکی
ده تایی
۹
۱
۱۹
نوزده

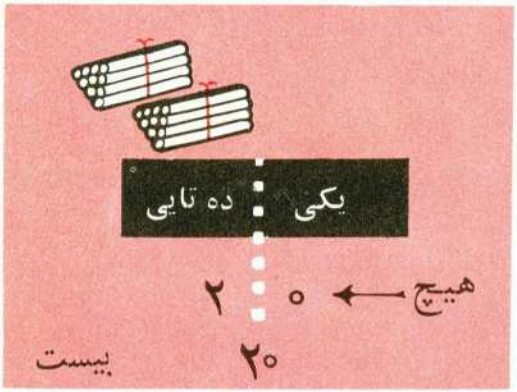
یکی
ده تایی
۰ ← هیچ
۲
۲۰
بیست

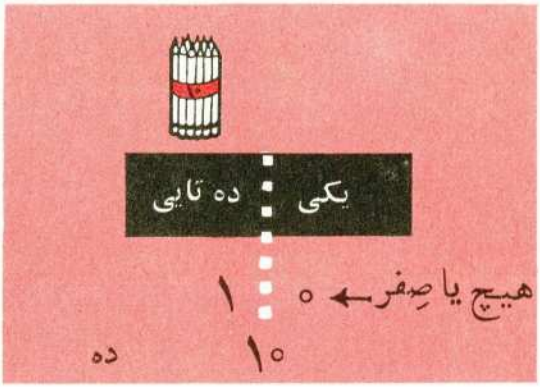
یکی
ده تایی
۰ ← هیچ یا صِفر
۱

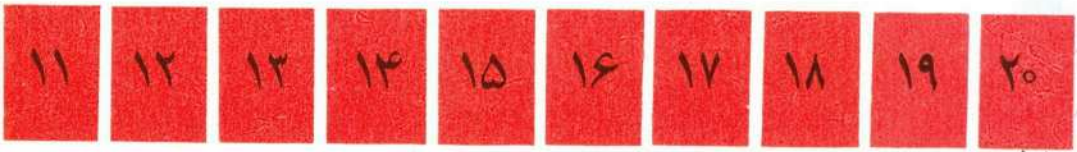

۱۰
ده

۱۱
۱۲
۱۳
۱۴
۱۵
۱۶
۱۷
۱۸
۱۹
۲۰

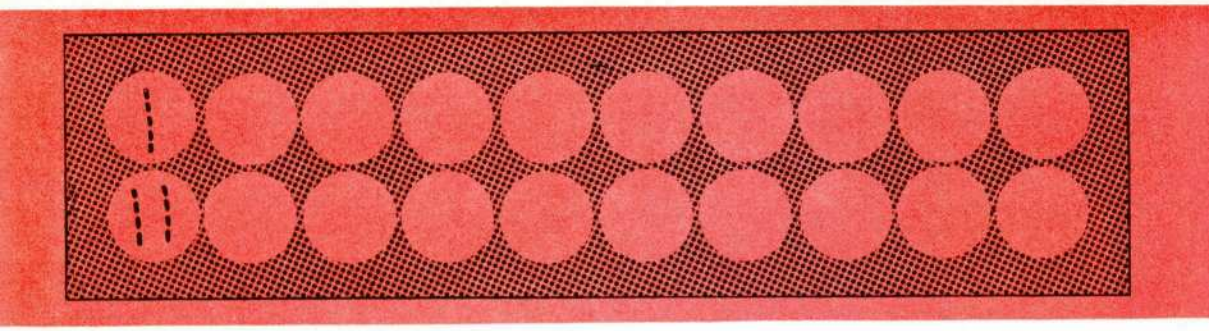

۱ـ از یک تا بیست بنویس .

۲ـ چند ده تایی و چند یکی است ؟

۱۸

ده تایی	یکی
...	...

۱۶

ده تایی	یکی
...	...

۱۹

ده تایی	یکی
...	...

۲۰

ده تایی	یکی
...	...

۱۷

ده تایی	یکی
...	...

۱۰

ده تایی	یکی
...	...

چند ریال است ؟

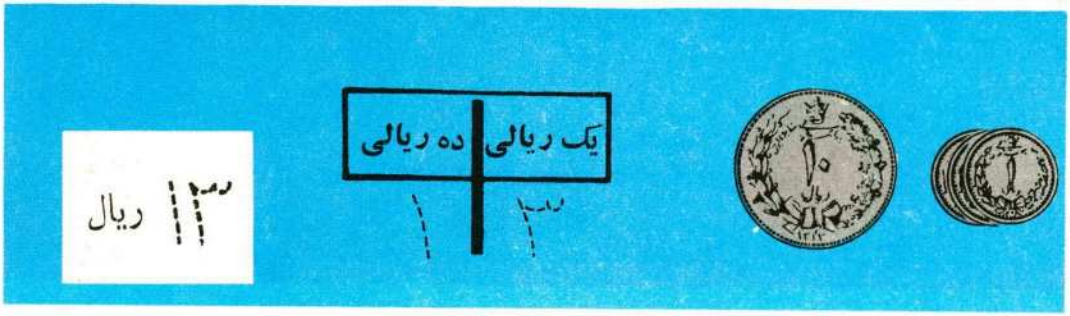
یک ریالی
ده ریالی
۱۳ ریال

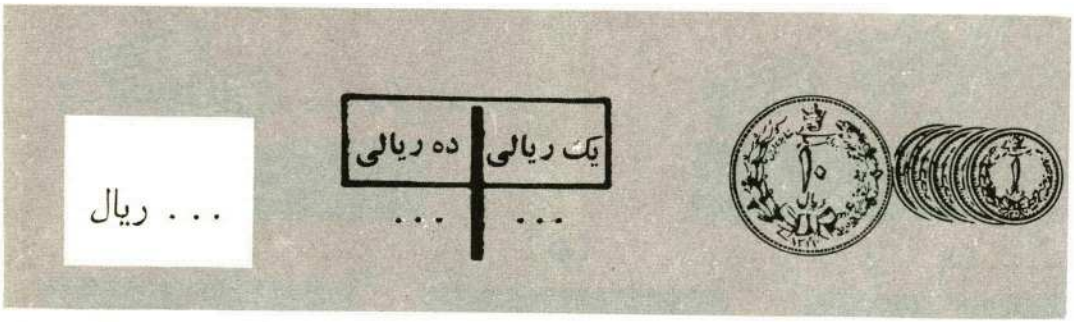
یک ریالی
ده ریالی
... ریال

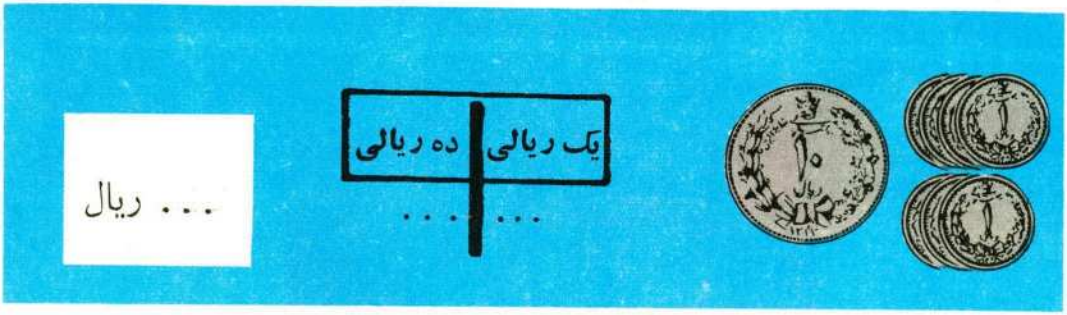
یک ریالی
ده ریالی
... ریال

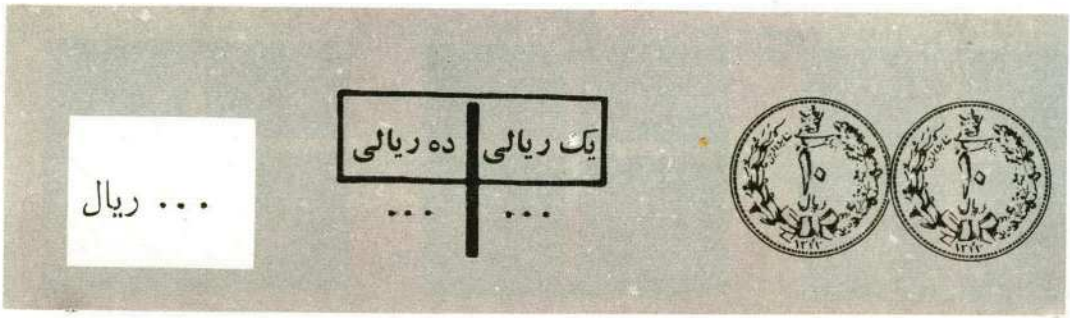
یک ریالی
ده ریالی
... ریال

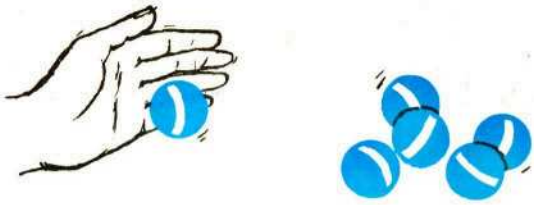

+۵ توپ
۱ توپ
۶ توپ

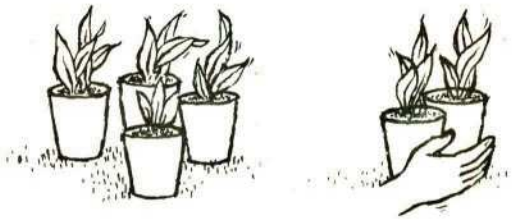

+۴ گُلدان
۲ گُلدان
۶ گُلدان

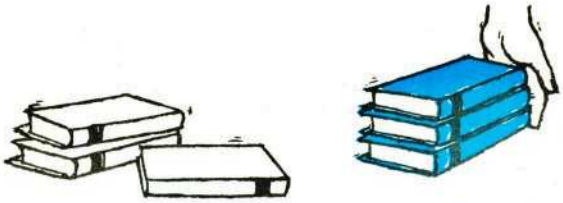

+ ۳ کتاب
۳ کتاب
۶ کتاب

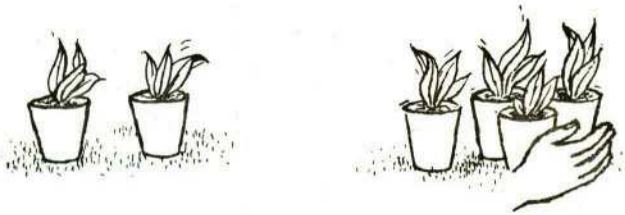

+ ۲ گُلدان
۴ گُلدان
۶ گُلدان

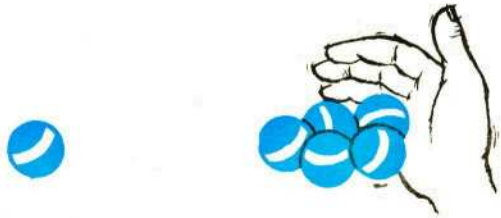

+ ۱ توپ
۵ توپ
۶ توپ

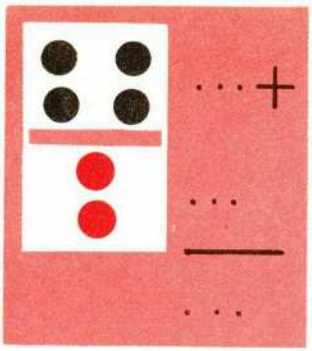

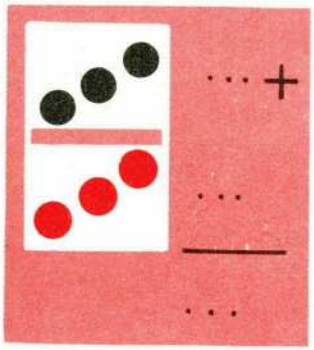

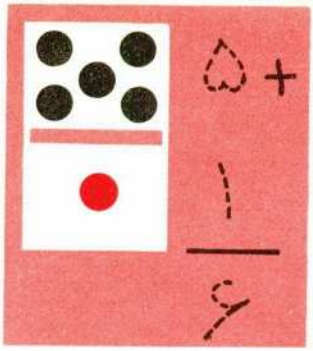

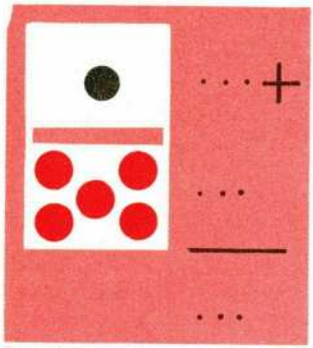

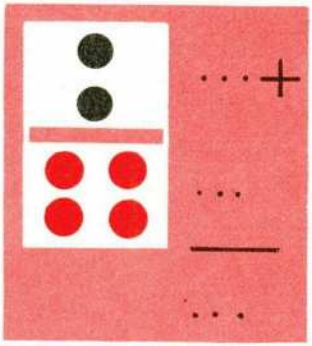

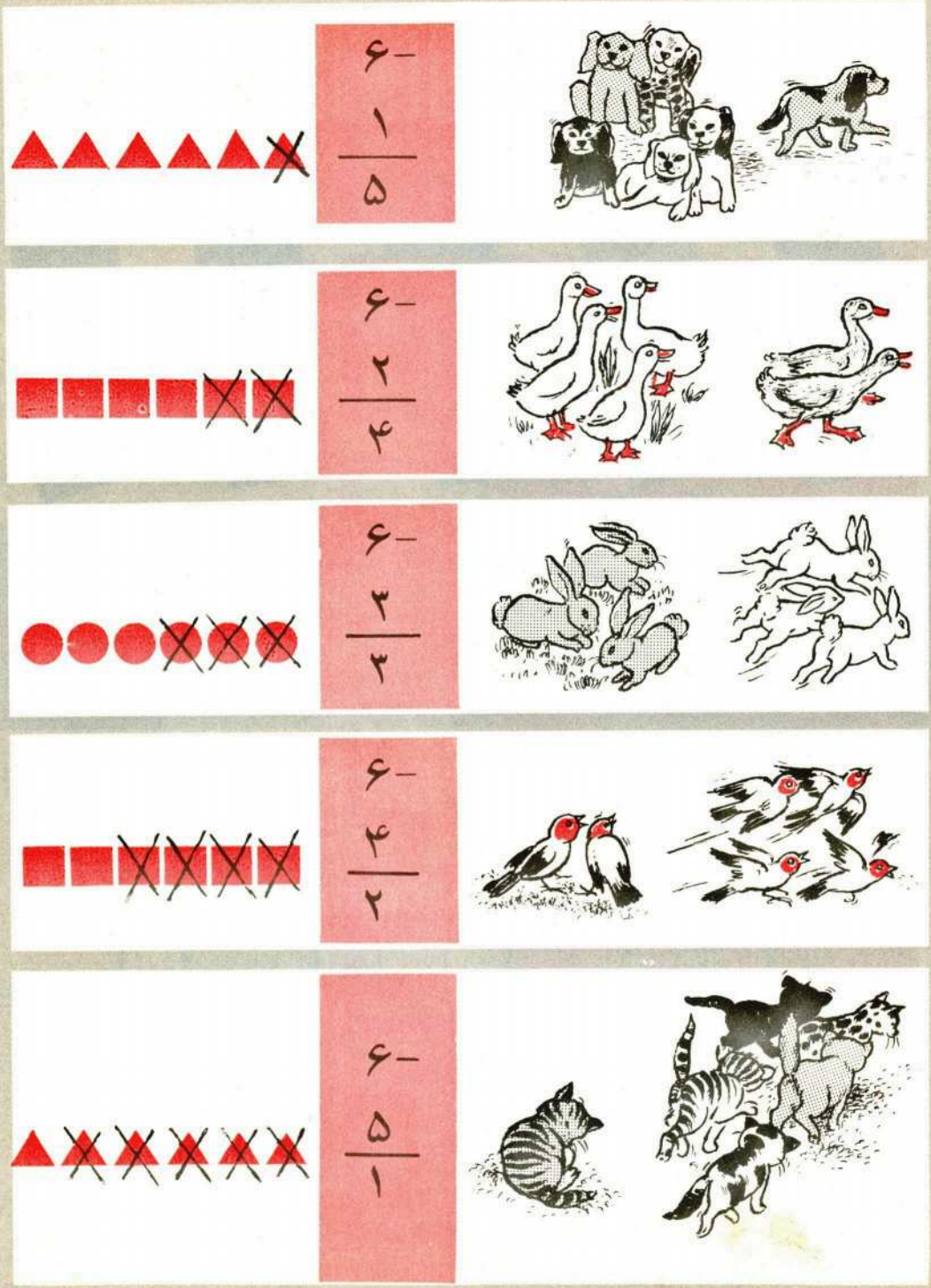

٣+ ٢ ...	٢+ ٣ ...
٤+ ٢ ...	٢+ ٤ ...
١+ ٥ ...	٥+ ١ ...
١+ ٤ ...	٤+ ١ ...

۶-
۱
۵
۶-
۲
۴
۶-
۳
۳
۶-
۴
۲
۶-
۵
۱

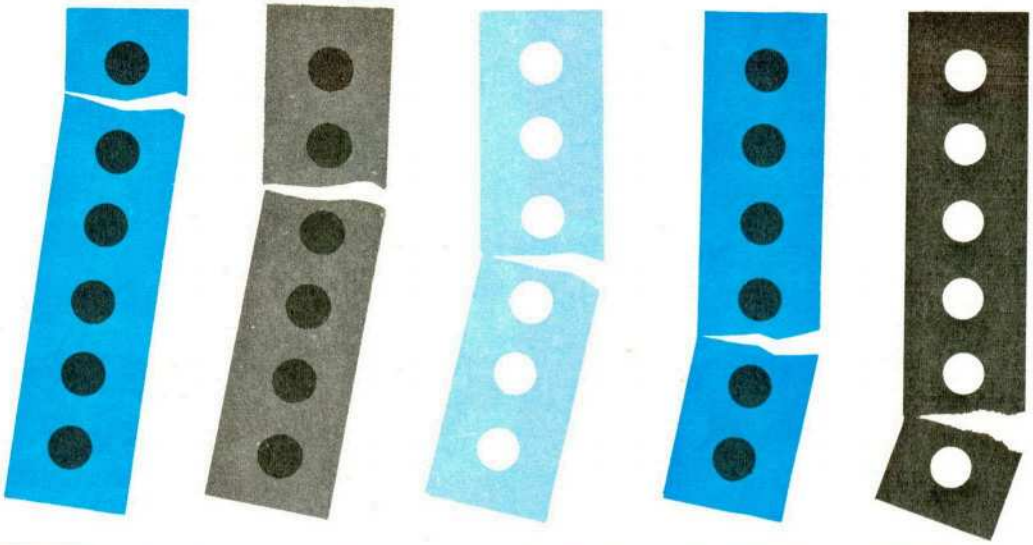

... −	... −	... −	... −	۶ −
...	...	...	...	۱
...	...	...	...	۵

۶ −	۴ +	۶ −	۵ +	۶ −
۳	۲	۲	۱	۱
...	...	...	...	...

۱ +	۶ −	۲ +	۶ −	۳ +
۵	۵	۴	۴	۳
...	...	...	...	...

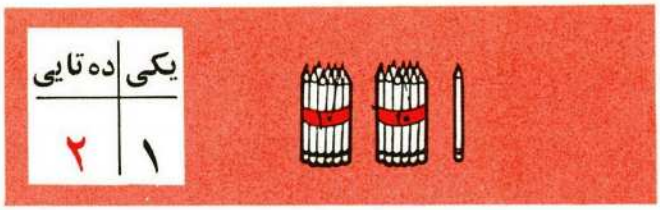

۲۱ بیست و یک

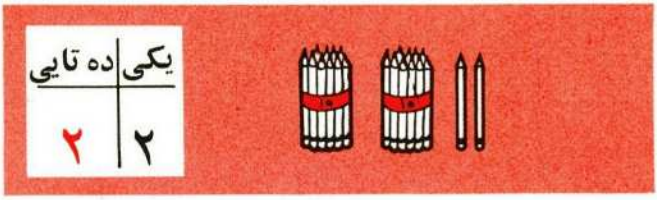

۲۲ بیست و دو

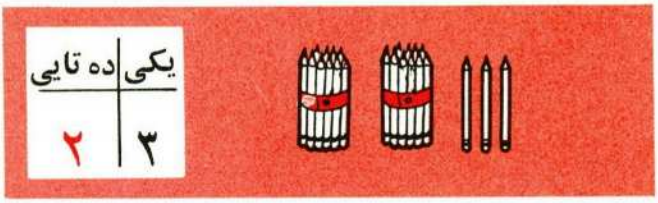

۲۳ بیست و سه

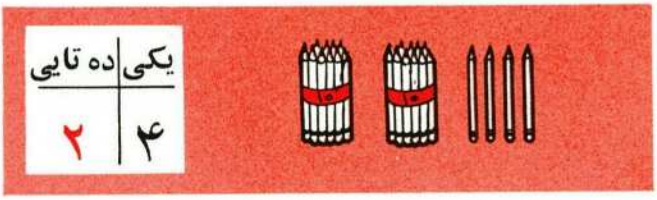

۲۴ بیست و چهار

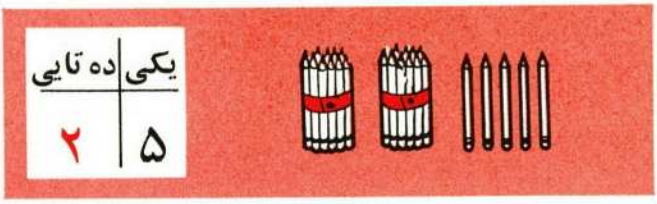

۲۵ بیست و پنج

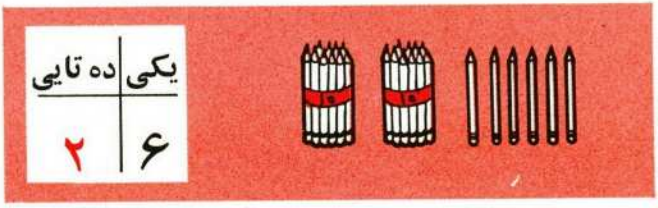

۲۶ بیست و شش

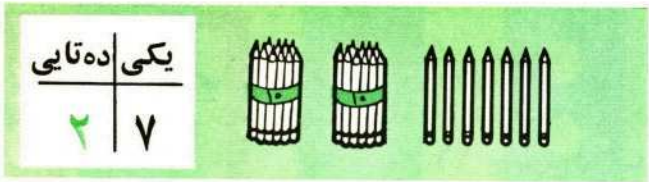

۲۷ بیست و هفت

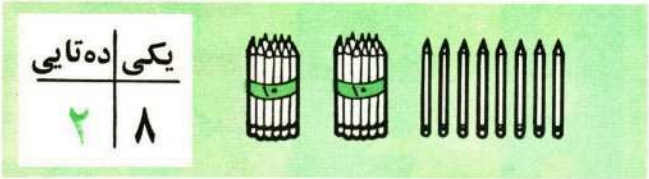

۲۸ بیست و هشت

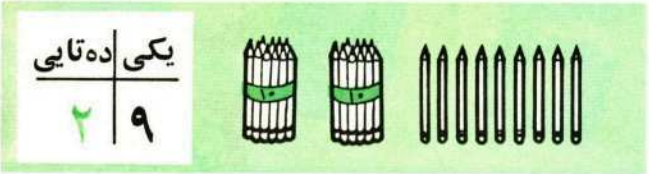

۲۹ بیست و نه

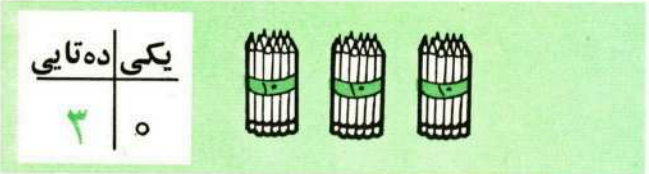

۳۰ سی

۲۱ بیست و یك

۲۲ بیست و دو

۲۳ بیست و سه

۲۴ بیست وچهار

۲۵ بیست وپنج

۲۶ بیست و شش

۲۷ بیست و هفت

۲۸ بیست و هشت

۲۹ بیست و نه

۳۰ سی

۱-

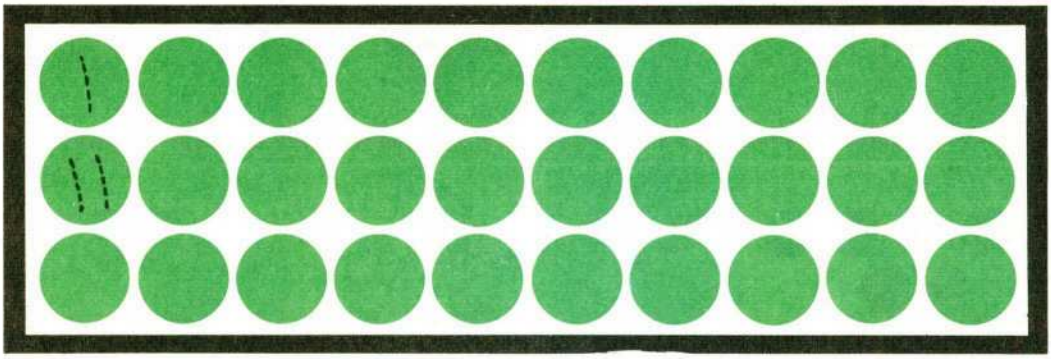

از یک تا سی بنویس.

۲- چند ده تایی و چند یکی است؟

۲۳

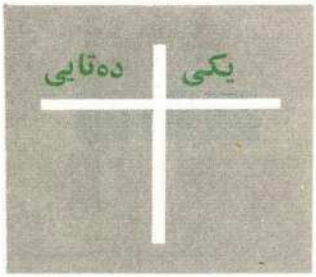

۲۸

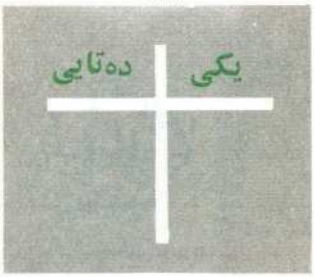

۳۰

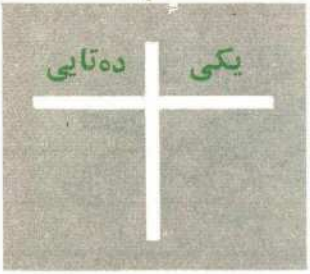

۳- چند ریال است؟

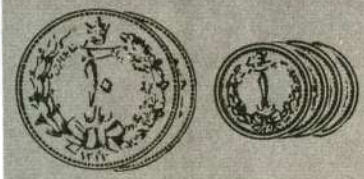

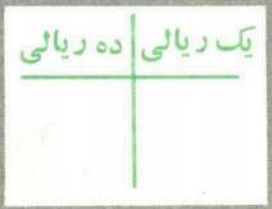

... ریال

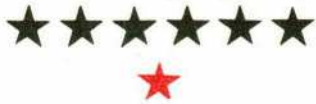

$$\begin{array}{r} ۶ \\ + \; ۱ \\ \hline ۷ \end{array}$$

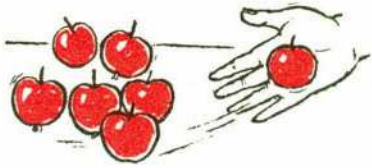

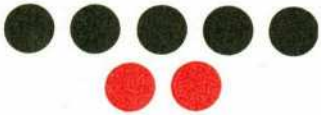

$$\begin{array}{r} ۵ \\ + \; ۲ \\ \hline ۷ \end{array}$$

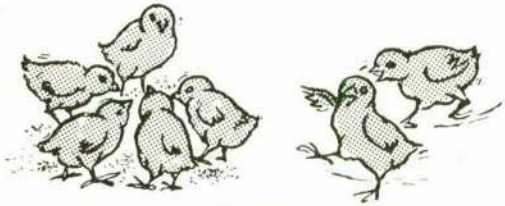

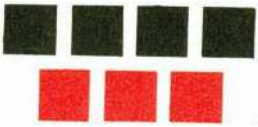

$$\begin{array}{r} ۴ \\ + \; ۳ \\ \hline ۷ \end{array}$$

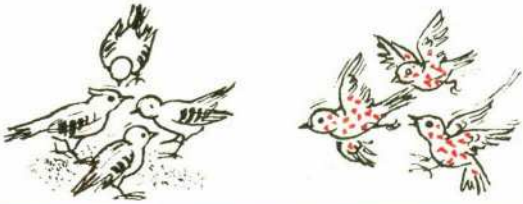

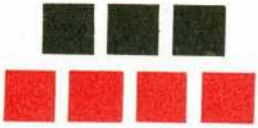

$$\begin{array}{r} ۳ \\ + \; ۴ \\ \hline ۷ \end{array}$$

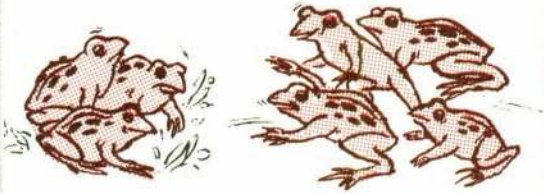

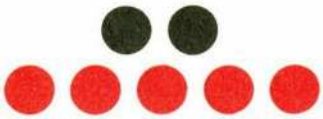

$$\begin{array}{r} ۲ \\ + \; ۵ \\ \hline ۷ \end{array}$$

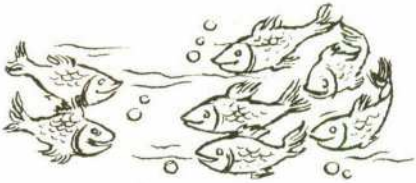

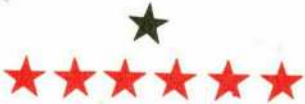

$$\begin{array}{r} ۱ \\ + \; ۶ \\ \hline ۷ \end{array}$$

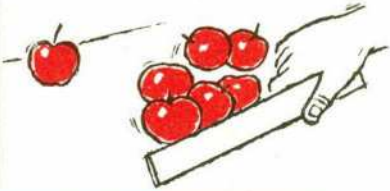

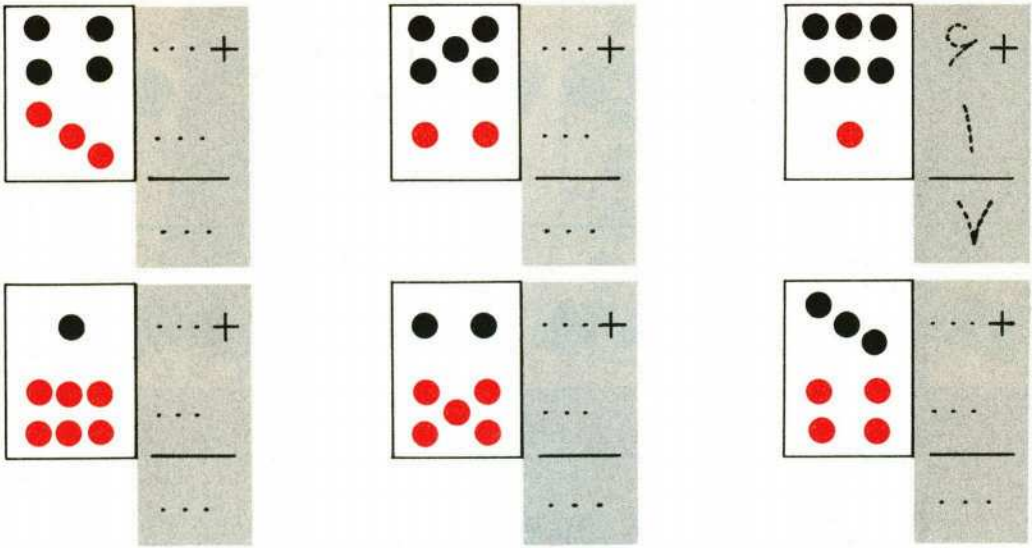
+ ...
...
...
+ ...
...
...
+ ٦
١
٧
+ ...
...
...
+ ...
...
...

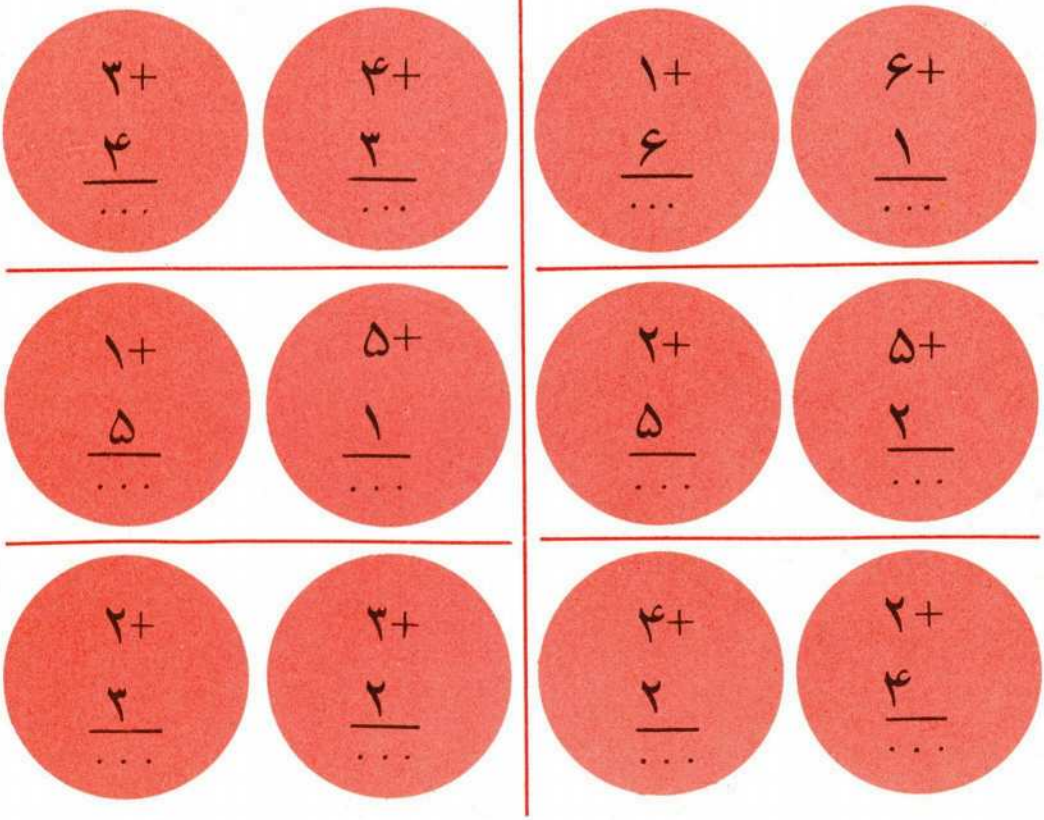

+ ...
...
...

+٣
٤
...
+٤
٣
...
+١
٦
...
+٦
١
...
+١
٥
...
+٥
١
...
+٢
٥
...
+٥
٢
...
+٢
٣
...
+٣
٢
...
+٤
٢
...
+٢
٤
...

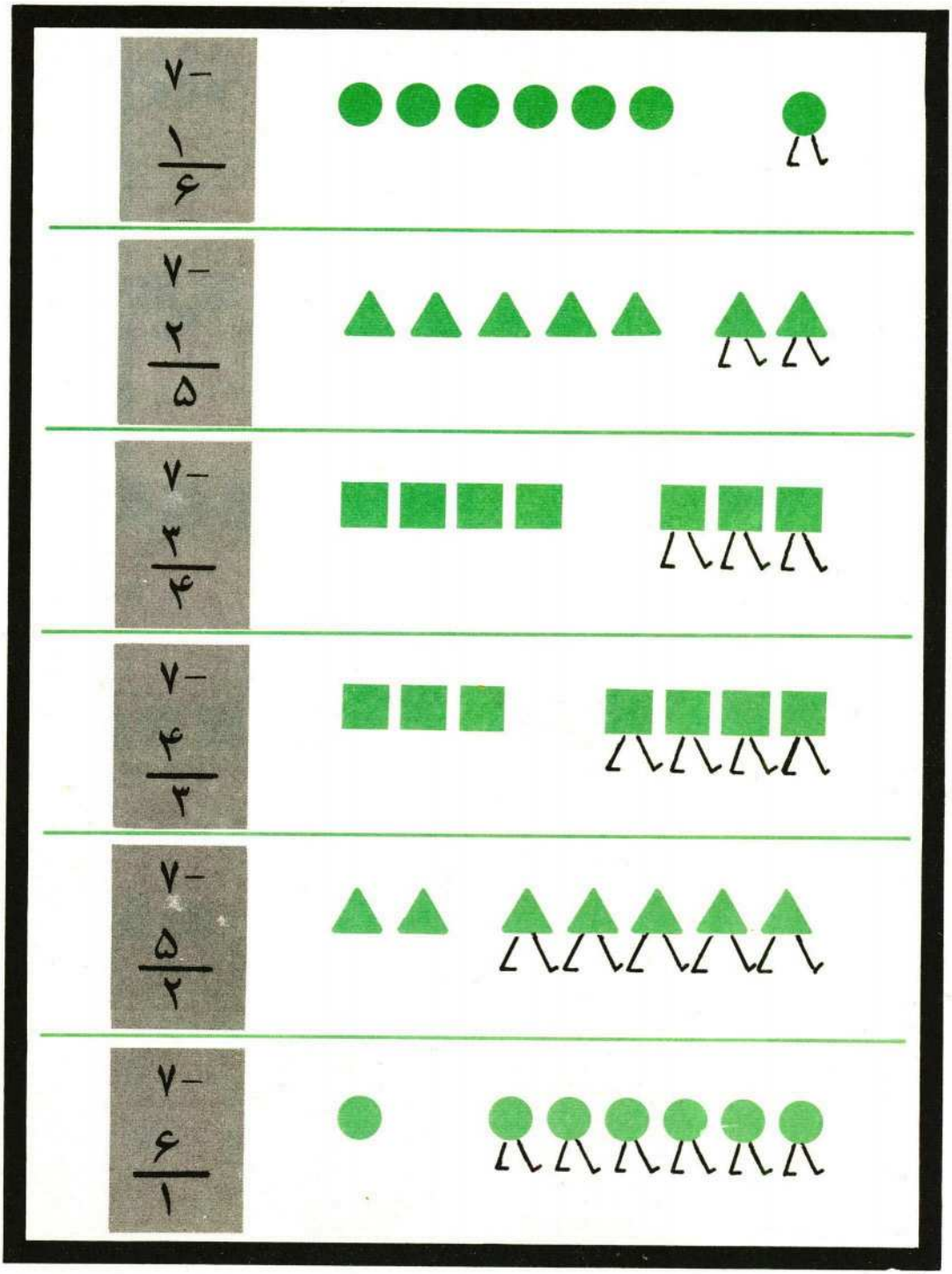
۷-
۱/۶
۷-
۲/۵
۷-
۳/۴
۷-
۴/۳
۷-
۵/۲
۷-
۶/۱

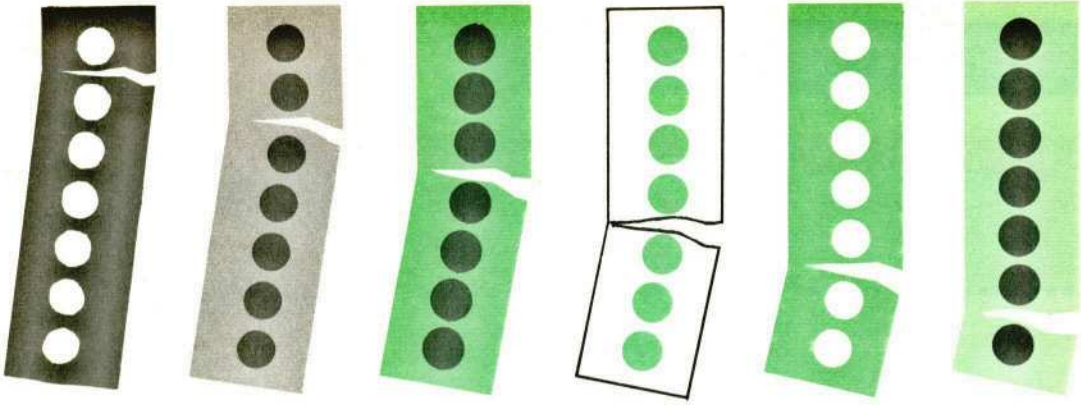

۷−	۷−	۷−	۷−	۷−	۷−
۱	۱	۱	۱	۱	۱
...	...	...	...	...	...

۶+	۷−	۵+	۷−
۱	۱	۲	۲
...	...	...	...

۴+	۷−	۳+	۷−
۳	۳	۴	۴
...	...	...	...

۲+	۷−	۱+	۷−
۵	۵	۶	۶
...	...	...	...

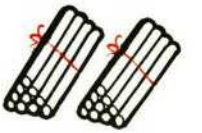

یکی	ده‌تایی
۰	۲

۲۰ بیست

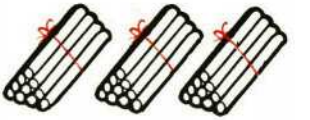

یکی	ده‌تایی
۰	۳

۳۰ سی

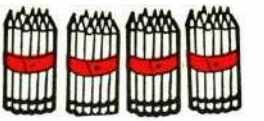

یکی	ده‌تایی
۰	۴

۴۰ چهل

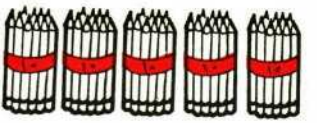

یکی	ده‌تایی
۰	۵

۵۰ پنجاه

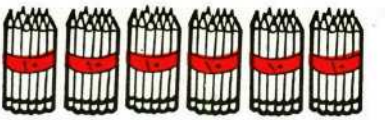

یکی	ده‌تایی
۰	۶

۶۰ شصت

چند ریال است ؟

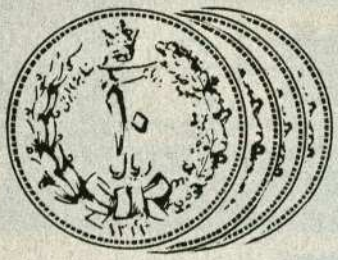

. . . ریال

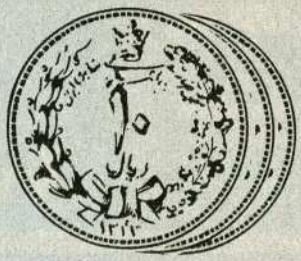

. . . ریال

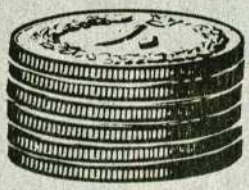

. . . ریال

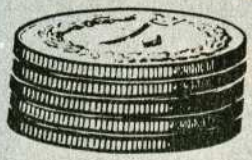

. . . ریال

۳ ده‌تایی می‌شود ۳۰

۴ ده‌تایی می‌شود . . .

۵ ده‌تایی می‌شود . . .

۶ ده‌تایی می‌شود . . .

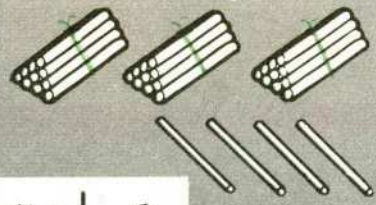

یکی	ده‌تایی
۴	۳

۳۴ سی و چهار

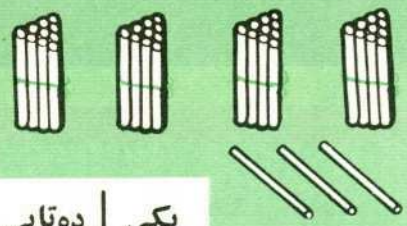

یکی	ده‌تایی
۳	۴

۴۳ چهل و سه

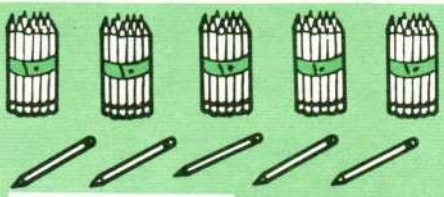

یکی	ده تایی
۵	۵

۵۵ پنجاه و پنج

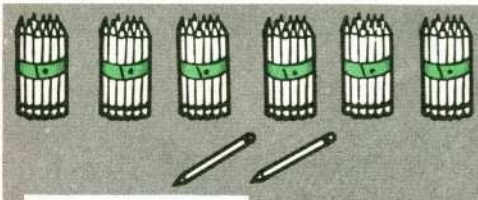

یکی	ده‌تایی
۲	۶

۶۲ شصت و دو

۳۰	۳۱	۳۲	۳۳	۳۴	۳۵	۳۶	۳۷	۳۸	۳۹
۴۰	۴۱	۴۲	۴۳	۴۴	۴۵	۴۶	۴۷	۴۸	۴۹
۵۰	۵۱	۵۲	۵۳	۵۴	۵۵	۵۶	۵۷	۵۸	۵۹
۶۰	۶۱	۶۲	۶۳	۶۴	۶۵	۶۶	۶۷	۶۸	۶۹

۱- از سی و یك تا چهل بنویس .

۲- از پنجاه و یك تا شصت بنویس .

۳- از سی و پنج تا چهل و چهار بنویس .

۴- چند ده‌تایی و چند یکی است ؟

۳۸

یکی	ده تایی
...	...

۴۵

یکی	ده‌تایی
...	...

۴۹

یکی	ده‌تایی
...	...

۵۳

یکی	ده تایی
...	...

۶۰

یکی	ده‌تایی
...	...

۶۴

یکی	ده‌تایی
...	...

۷+
۱
۸

۱+
۷
۸

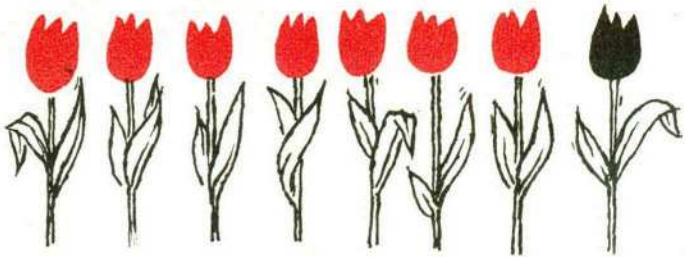

۶+
۲
۸

۲+
۶
۸

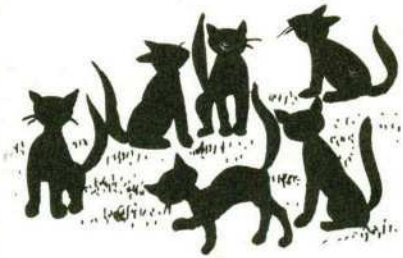

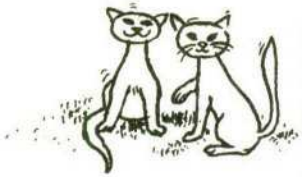

۵+
۳
۸

۳+
۵
۸

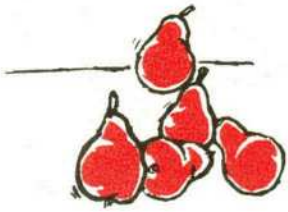

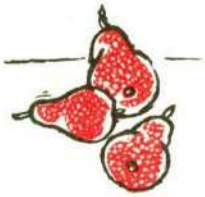

۴+
۴
۸

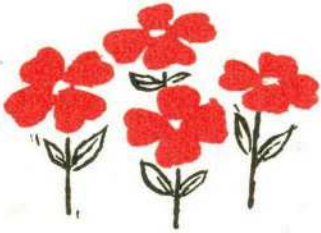

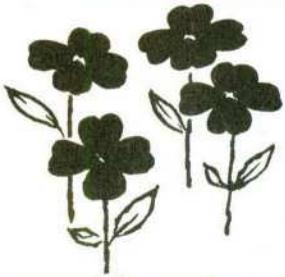

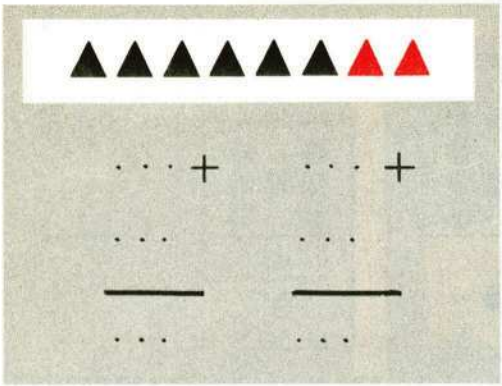

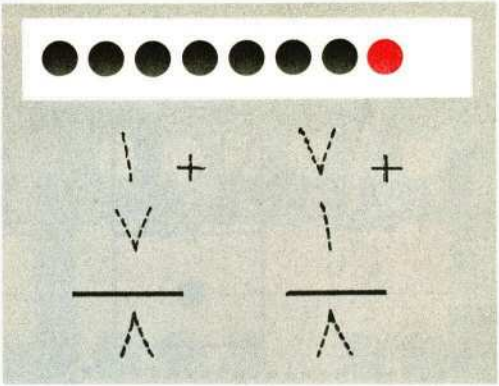

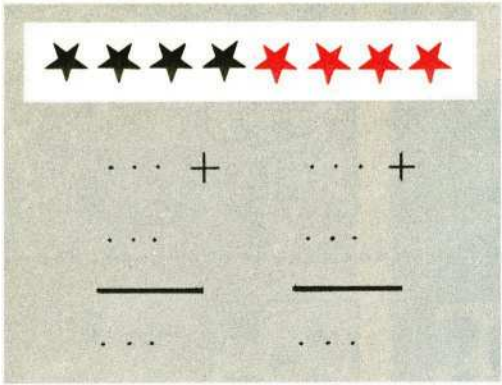

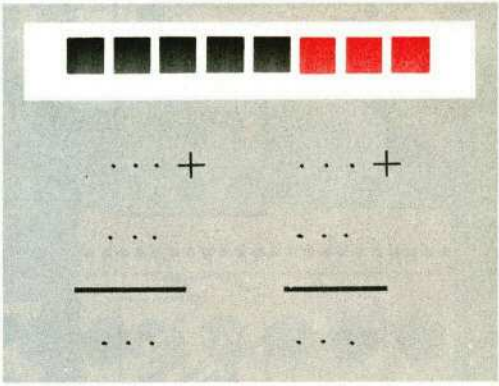

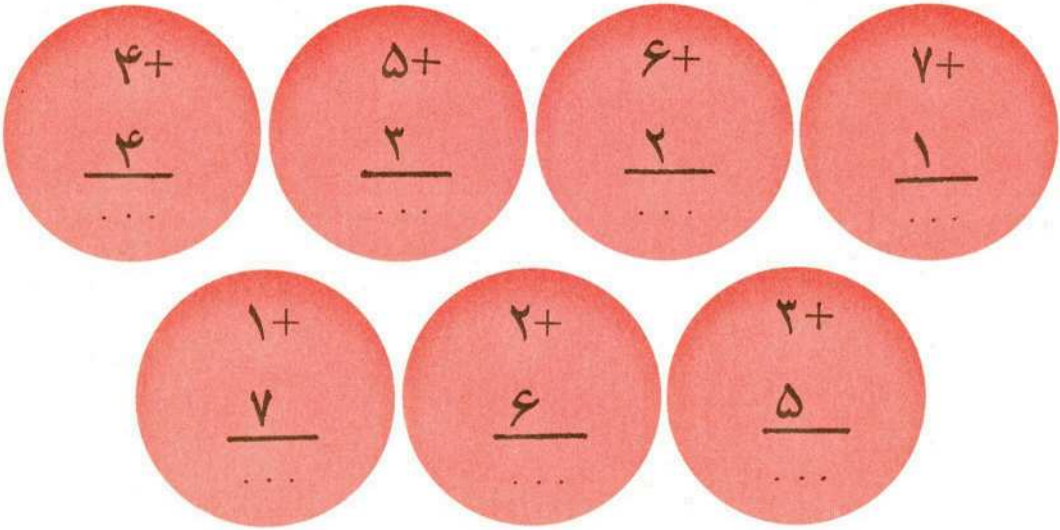
۴+
۴
۵+
۳
۶+
۲
۷+
۱
۱+
۷
۲+
۶
۳+
۵

۸-
۱
۷
۸-
۲
۶
۸-
۳
۵
۸-
۴
۴
۸-
۷
۱
۸-
۶
۲
۸-
۵
۳

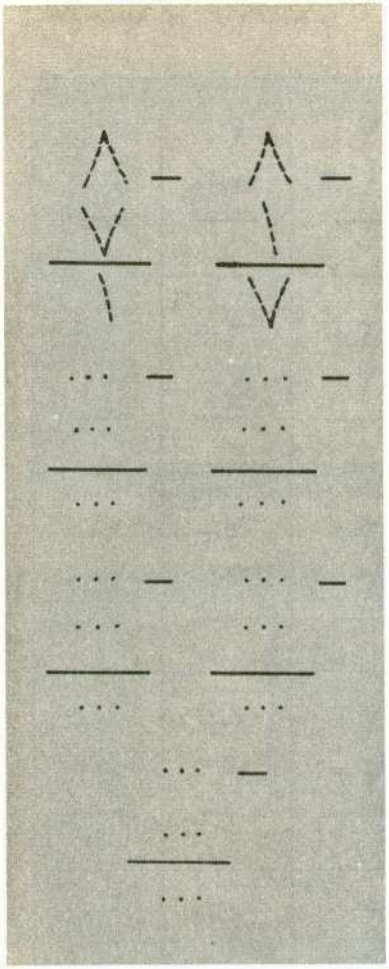

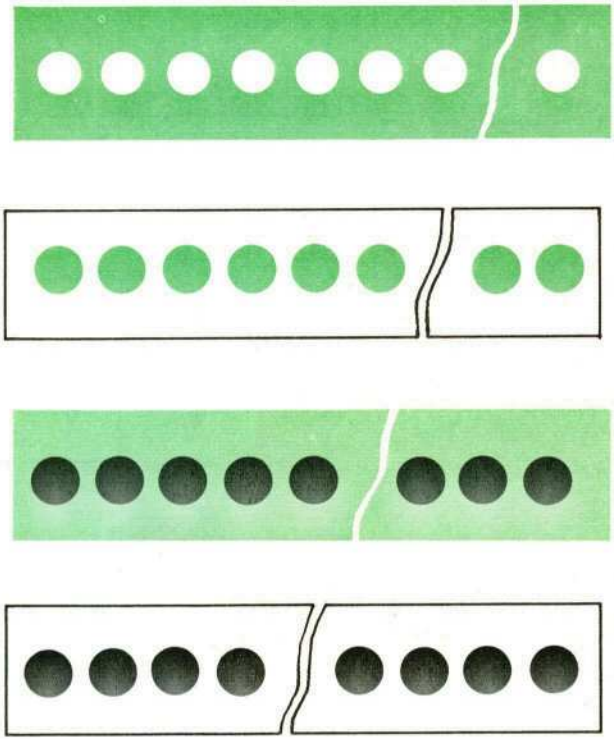

٨−	٨−	٨−	٨−
٤	٣	٢	١
...	...	...	...

٨−	٨−	٨−
٧	٦	٥
...	...	...

۱+ / ۱	۲+ / ۱	۳+ / ۱	۴+ / ۱	۵+ / ۱	۶+ / ۱	۷+ / ۱	۲- / ۱
۱+ / ۲	۲+ / ۲	۳+ / ۲	۴+ / ۲	۵+ / ۲	۶+ / ۲	۳- / ۲	۳- / ۱
۱+ / ۳	۲+ / ۳	۳+ / ۳	۴+ / ۳	۵+ / ۳	۴- / ۳	۴- / ۲	۴- / ۱
۱+ / ۴	۲+ / ۴	۳+ / ۴	۴+ / ۴	۵- / ۴	۵- / ۳	۵- / ۲	۵- / ۱
۱+ / ۵	۲+ / ۵	۳+ / ۵	۶- / ۵	۶- / ۴	۶- / ۳	۶- / ۲	۶- / ۱
۱+ / ۶	۲+ / ۶	۷- / ۶	۷- / ۵	۷- / ۴	۷- / ۳	۷- / ۲	۷- / ۱
۱+ / ۷	۸- / ۷	۸- / ۶	۸- / ۵	۸- / ۴	۸- / ۳	۸- / ۲	۸- / ۱

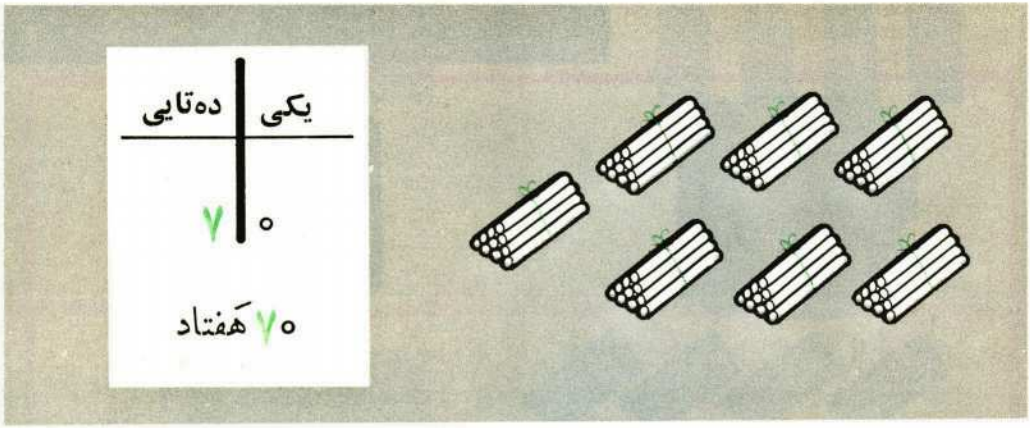
یکی
ده‌تایی
۰
۷
۷۰ هَفتاد

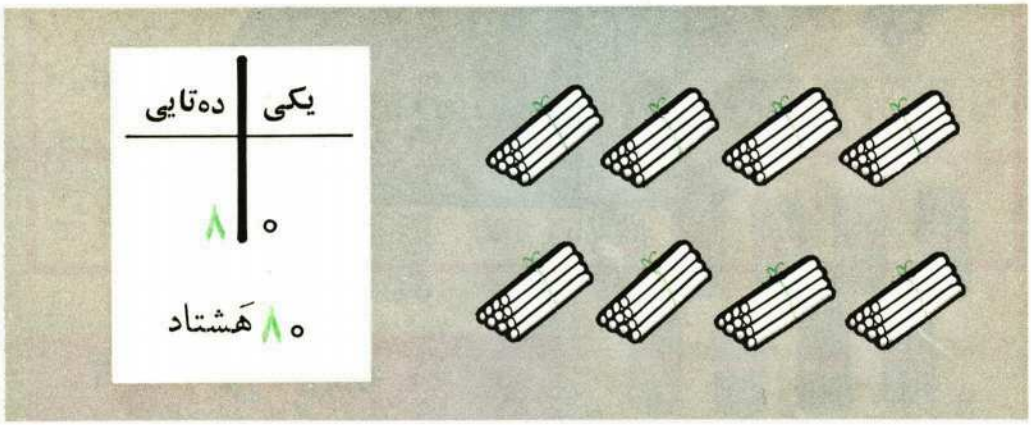
یکی
ده‌تایی
۰
۸
۸۰ هَشتاد

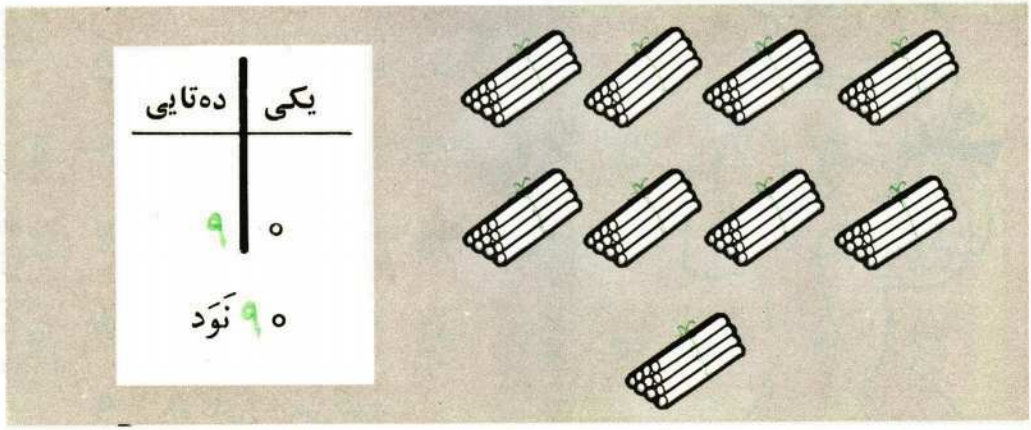
یکی
ده‌تایی
۰
۹
۹۰ نَوَد

چند ریال است؟

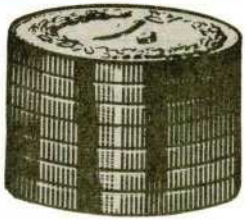

. . . ریال

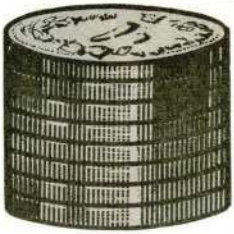

. . . ریال

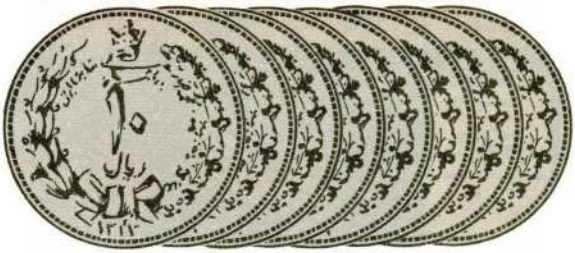

. . . ریال

۳ ده تایی می‌شود . . .

۴ ده تایی می‌شود . . .

۵ ده تایی می‌شود . . .

۶ ده تایی می‌شود . . .

۷ ده تایی می‌شود . . .

۸ ده تایی می‌شود . . .

۹ ده تایی می‌شود . . .

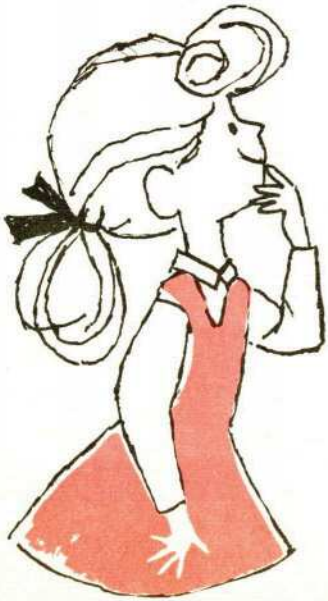

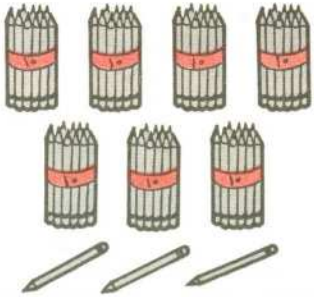

یکی	ده‌تایی
۳	۷

۷۳ هَفتاد و سه

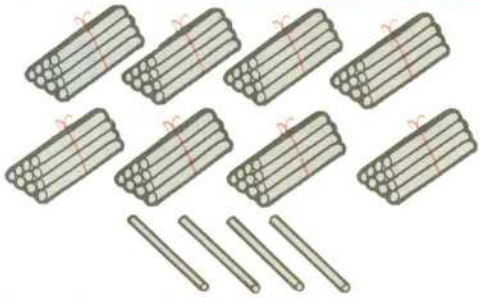

یکی	ده‌تایی
۴	۸

۸۴ هَشتاد و چهار

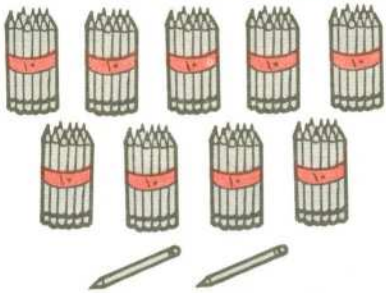

یکی	ده‌تایی
۲	۹

۹۲ نَوَد و دو

۷۰	۷۱	۷۲	۷۳	۷۴	۷۵	۷۶	۷۷	۷۸	۷۹
۸۰	۸۱	۸۲	۸۳	۸۴	۸۵	۸۶	۸۷	۸۸	۸۹
۹۰	۹۱	۹۲	۹۳	۹۴	۹۵	۹۶	۹۷	۹۸	۹۹

۱- از هَفتاد و یِک تا هَشتاد بِنویس .

۲- از هَشتاد و سه تا نَوَد و دو بِنویس.

۳- از هَشتاد تا هَشتاد و نُه بِنویس.

۴- چَند ده تایی و چَند یکی است؟

۷۵

ده‌تایی	یکی
...	...

۶۷

ده‌تایی	یکی
...	...

۹۹

ده‌تایی	یکی
...	...

۷۰

ده‌تایی	یکی
...	...

۸۳

ده‌تایی	یکی
...	...

۳۸

ده تایی	یکی
...	...

در این جدول عددهای از ۱ تا ۹۹ باید پشت‌سرهم نوشته شود.
عددهایی که نوشته‌نشده است بنویس.

	۱		۳		۵	۶		۸	۹
۱۰	۱۱		۱۳	۱۴		۱۶			۱۹
		۲۲		۲۴			۲۷	۲۸	
	۳۱	۳۲				۳۶		۳۸	
۴۰	۴۱			۴۴	۴۵	۴۶			۴۹
۵۰		۵۲	۵۳		۵۵		۵۷		۵۹
	۶۱		۶۳	۶۴			۶۷	۶۸	
۷۰		۷۲	۷۳		۷۵	۷۶		۷۸	۷۹
	۸۱				۸۵	۸۶		۸۸	
	۹۱		۹۳	۹۴			۹۷		۹۹

۵ ده تایی وَ ۳ یکی می‌شود چند؟ . . .

۳ ده تایی وَ ۵ یکی می‌شود چند؟ . . .

دو تا دو تا بِشُمار

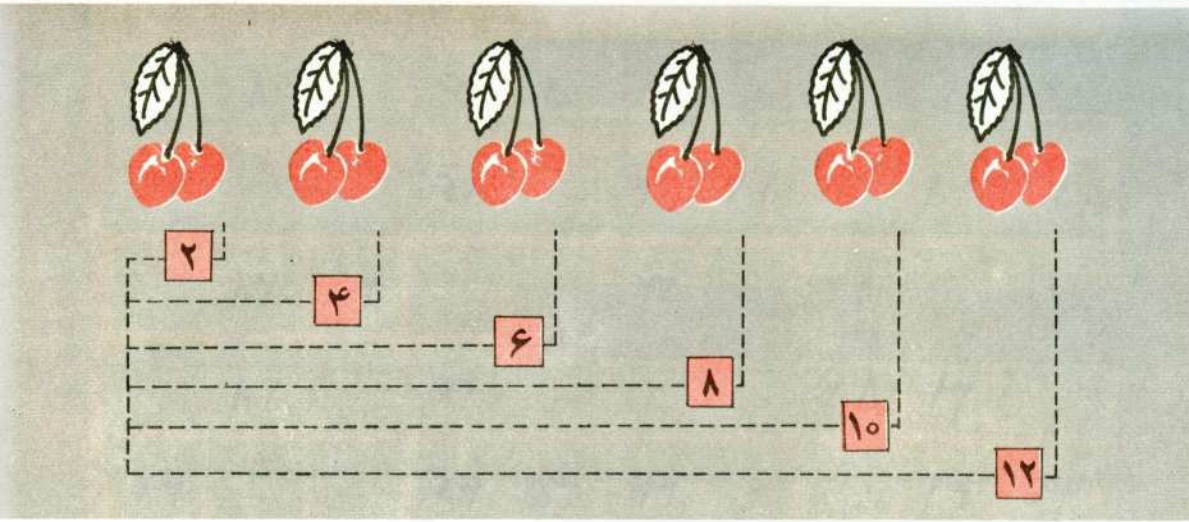

۲ ۴ ۶ ۸ ۱۰ ۱۲ ۱۴ ۱۶ ۱۸ ۲۰

ده تا ده تا بِشُمار

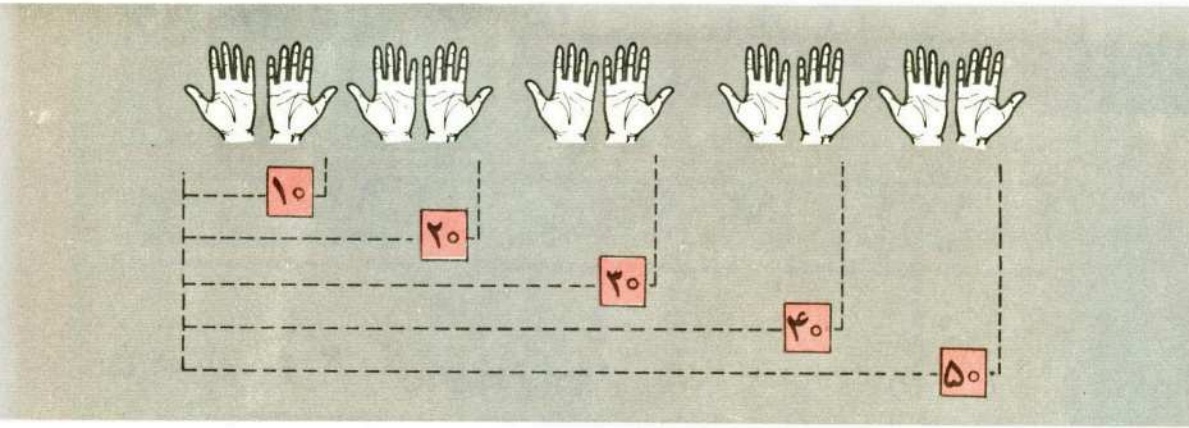

۱۰ ۲۰ ۳۰ ۴۰ ۵۰ ۶۰ ۷۰ ۸۰ ۹۰

۱-

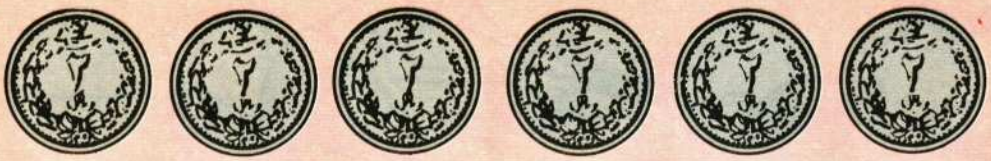

چند ریال است؟

. . . ریال

۲-

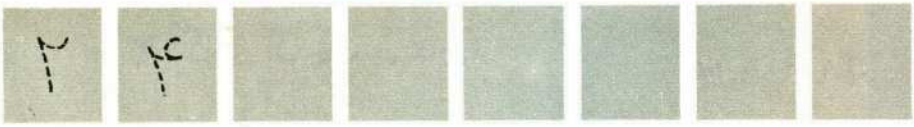

از دو تا شانزده دو تا دو تا بشمار و بنویس

۳-

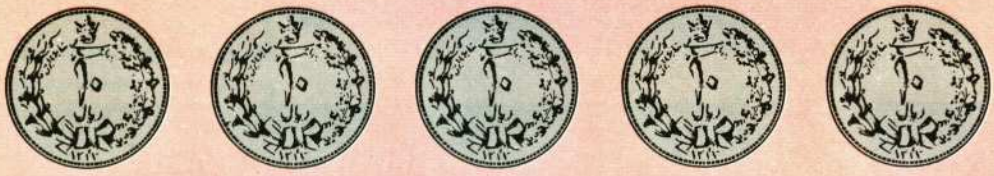

چند ریال است؟

. . . ریال

۴-

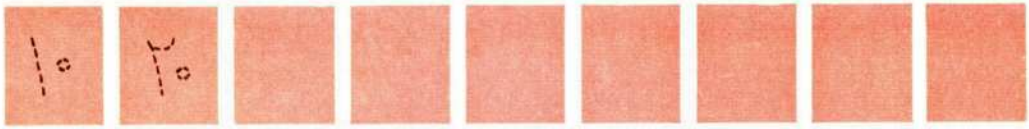

از ۱۰ تا ۹۰ ده تا ده تا بشمار و بنویس

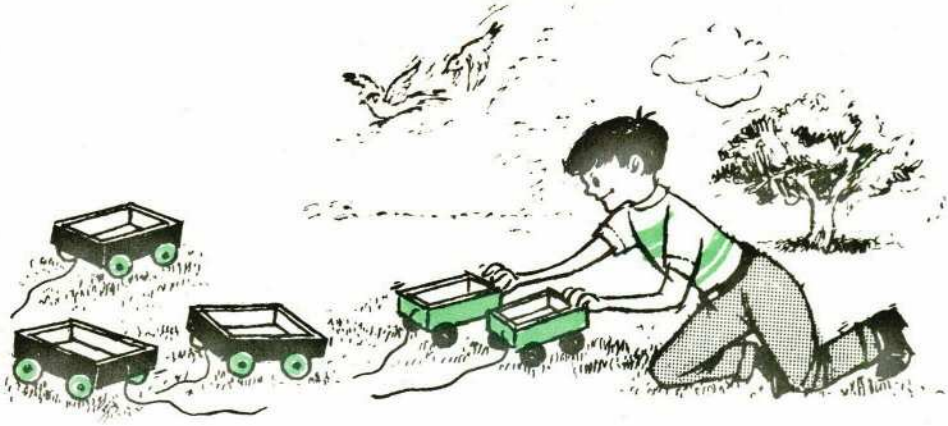

حسن ۳ گاری بزرگ دارد.

۲ گاری کوچک هم دارد .

حسن چند گاری دارد ؟

+ ۳ گاری

۲ گاری

۵ گاری

حسن ۵ گاری دارد .

ساسان ۲ مداد از بابا گرفت .

۱ مداد هم از ماما گرفت .

ساسان چند مداد دارد ؟

+ ۲ مداد

۱ مداد

۳ مداد

ساسان ۳ مداد دارد .

علی ۴ گربهٔ بزرگ دارد .

۳ گربهٔ کوچک هم دارد .

علی چند گربه دارد ؟

علی . . . گربه دارد.

+ ۴ گربه

۳ گربه

. . . گربه

سوسن ۳ ریال از مادرش گرفت .

۳ ریال هم از پدرش گرفت .

سوسن چند ریال پول دارد ؟

سوسن . . . ریال پول دارد.

+ . . . ریال

. . . ریال

. . . ریال

۳ باد بادک در هوا بود .

۱ باد بادک دیگر به هوا رفت .

چند باد بادک در هواست ؟

. . . بادبادك در هواست .

. . . باد بادک

. . . باد بادک

. . . باد بادک

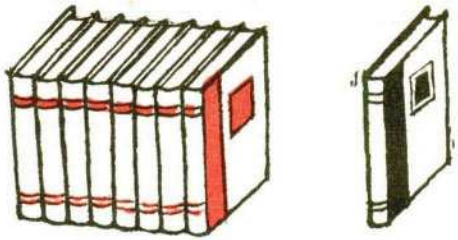

+۸
۱
۹

+۱
۸
۹

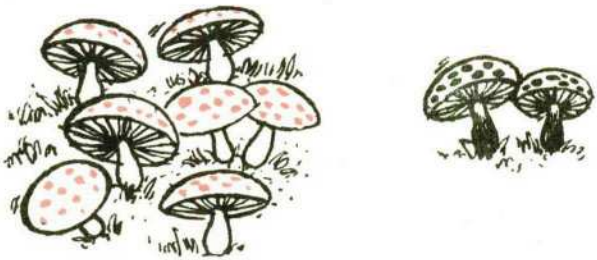

+۷
۲
۹

+۲
۷
۹

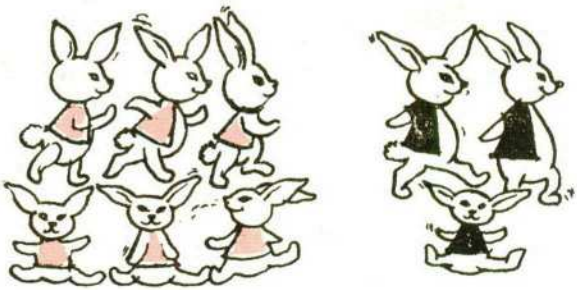

+۶
۳
۹

+۳
۶
۹

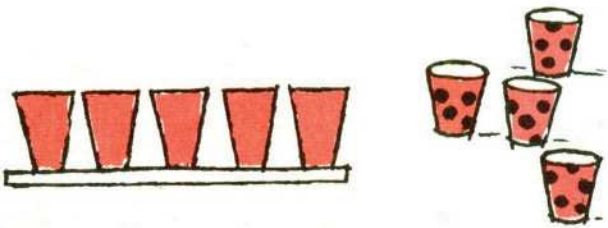

+۵
۴
۹

+۴
۵
۹

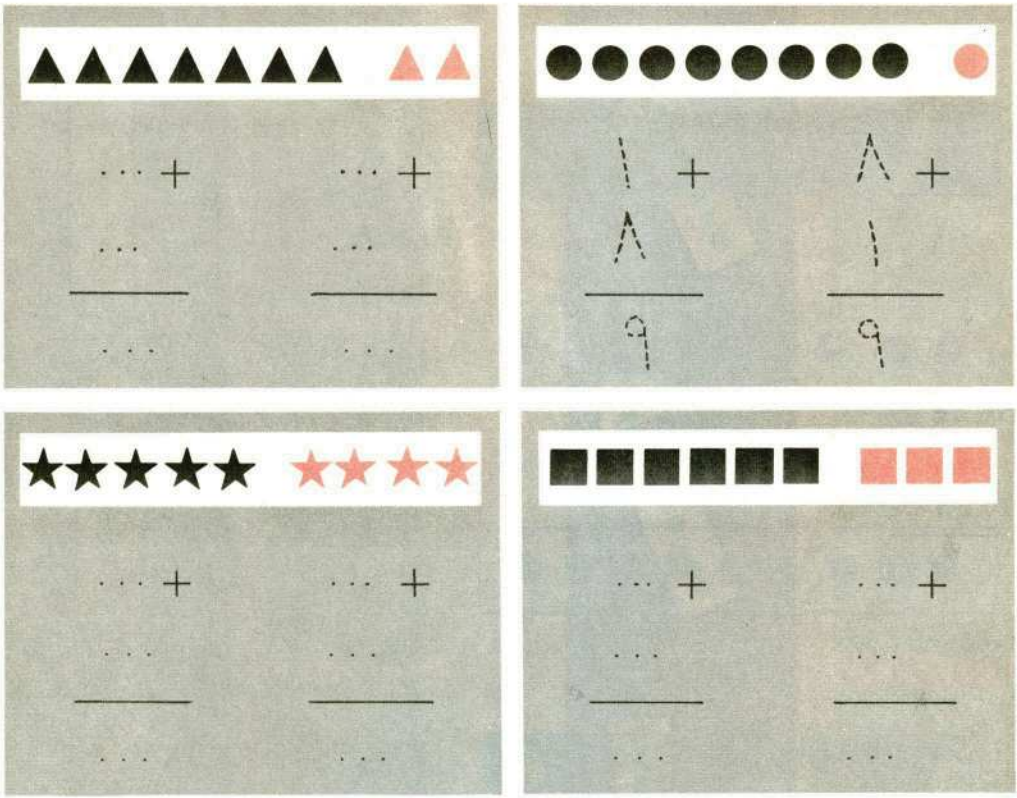

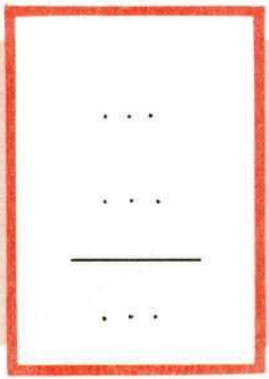

۷ کَبوتَر روی دِرخت نِشَسته‌اند.

۲ کبوتر دیگر پَهلوِ آنها می‌نشینند.

چند کبوتر روی آن درخت است؟

... کَبوتر روی آن درخت است.

$$\begin{array}{r} ۹- \\ ۱ \\ \hline ۸ \end{array}$$

$$\begin{array}{r} ۹- \\ ۲ \\ \hline ۷ \end{array}$$

$$\begin{array}{r} ۹- \\ ۳ \\ \hline ۶ \end{array}$$

$$\begin{array}{r} ۹- \\ ۴ \\ \hline ۵ \end{array}$$

$$\begin{array}{r} ۹- \\ ۸ \\ \hline ۱ \end{array}$$

$$\begin{array}{r} ۹- \\ ۷ \\ \hline ۲ \end{array}$$

$$\begin{array}{r} ۹- \\ ۶ \\ \hline ۳ \end{array}$$

$$\begin{array}{r} ۹- \\ ۵ \\ \hline ۴ \end{array}$$

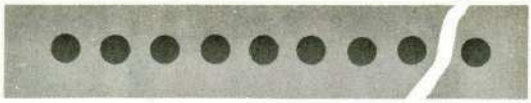

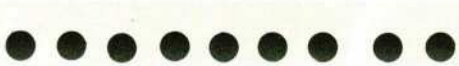

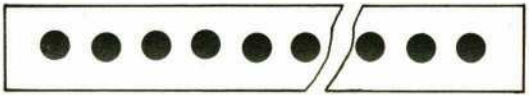

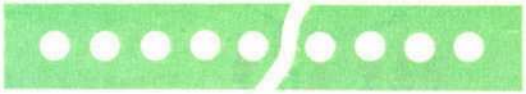

٩−	٩−
٨	١
١	٨
... −	... −
...	...
...	...
... −	... −
...	...
...	...
... −	... −
...	...
...	...

٩−	٩−	٩−	٩−
٤	٣	٢	١
...	...	...	...
٩−	٩−	٩−	٩−
٨	٧	٦	٥
...	...	...	...

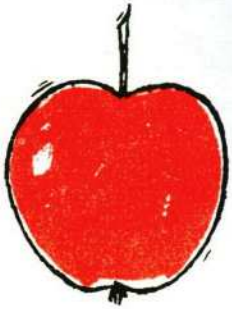

یك سیب

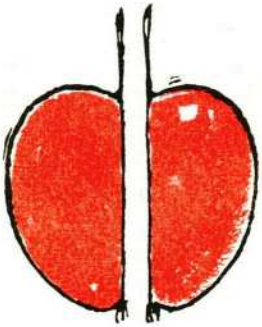

۲ نِصفِ سیب

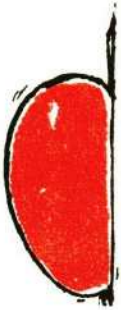

نِصفِ سیب

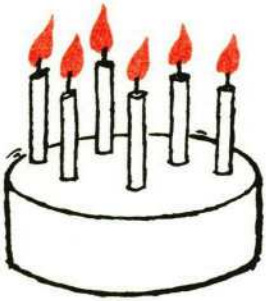

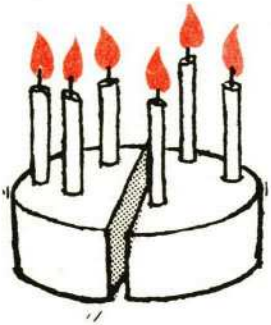

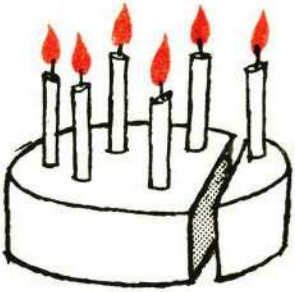

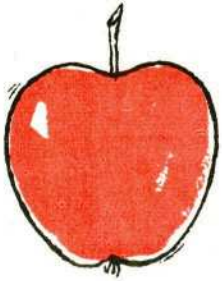

یك سیب

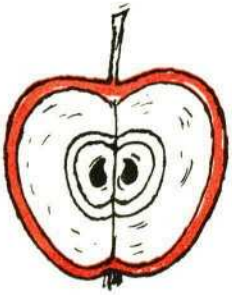

نصف سیب

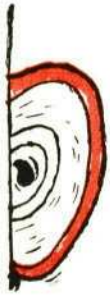

رُبعِ سیب

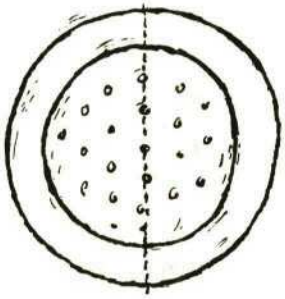

یك نان

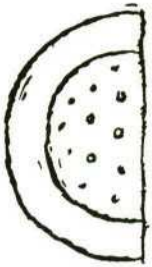

نصف نان

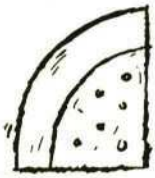

رُبعِ نان

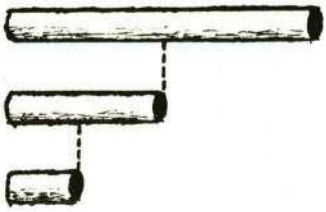

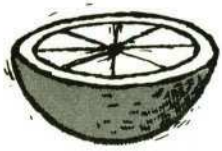

نصف

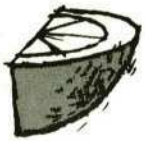

رُبع

۱

۵ پسر بازی می کردند.
۲ دختر هم رفتند و با آنها بازی کردند.
اکنون چند بچه بازی می کنند؟

. . .
. . .
. . .

۲

شاپور ۴ کبوتر دارد.
ساسان هم ۲ کبوتر دارد.
آنها روی هم چند کبوتر دارند؟

. . .
. . .
. . .

۳

۴ جوجه به لانه رفتند.
۳ جوجهٔ دیگر هم به لانه رفتند.
چند جوجه به لانه رفتند؟

. . .
. . .
. . .

۴

۳ سیب از درخت افتاد.
۵ سیب دیگر هم از درخت افتاد.
روی هم چند سیب از درخت افتاد؟

. . .
. . .
. . .

۹+ ۱ ۱۰	۱+ ۹ ۱۰

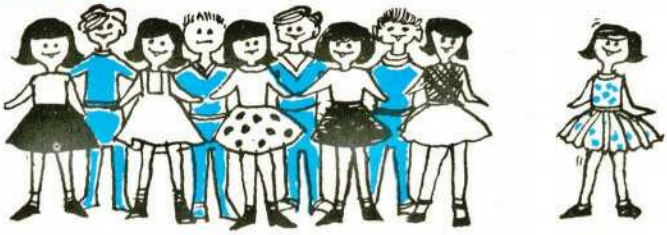

۸+ ۲ ۱۰	۲+ ۸ ۱۰

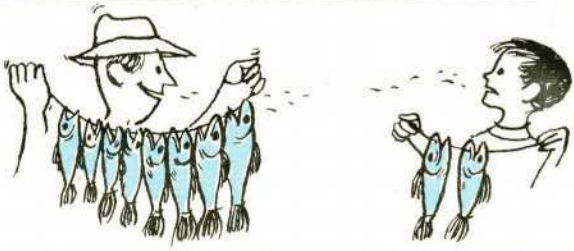

۷+ ۳ ۱۰	۳+ ۷ ۱۰

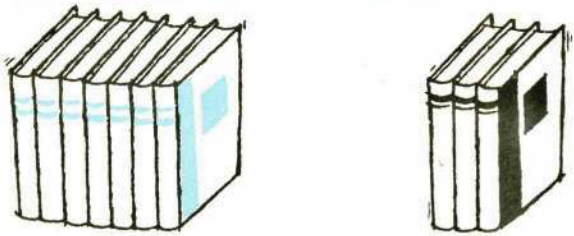

۶+ ۴ ۱۰	۴+ ۶ ۱۰

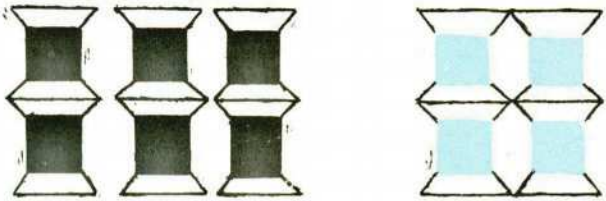

۵+ ۵ ۱۰

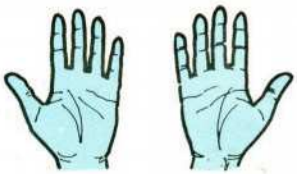

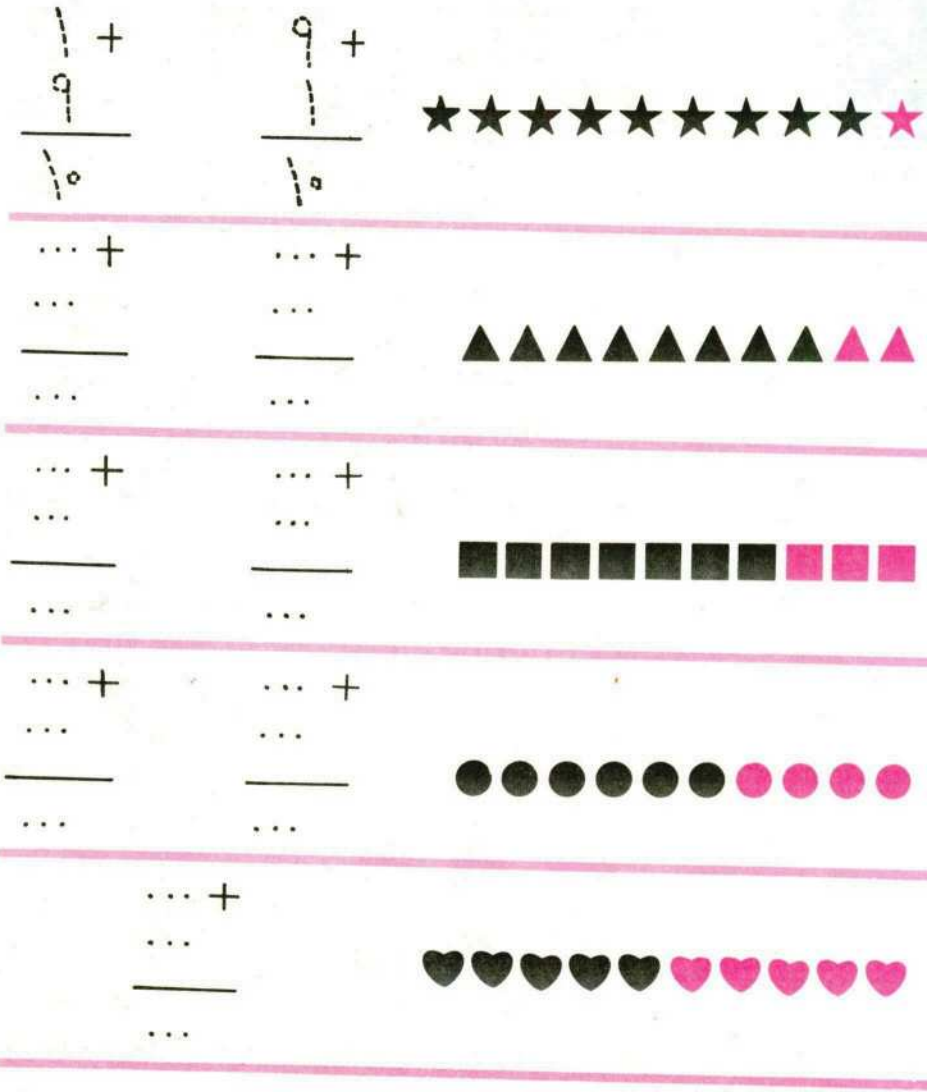

دارا ۸ گلدان را آب داد.

۲ گلدان دیگر را هم آب داد.

دارا چند گلدان را آب داده است؟

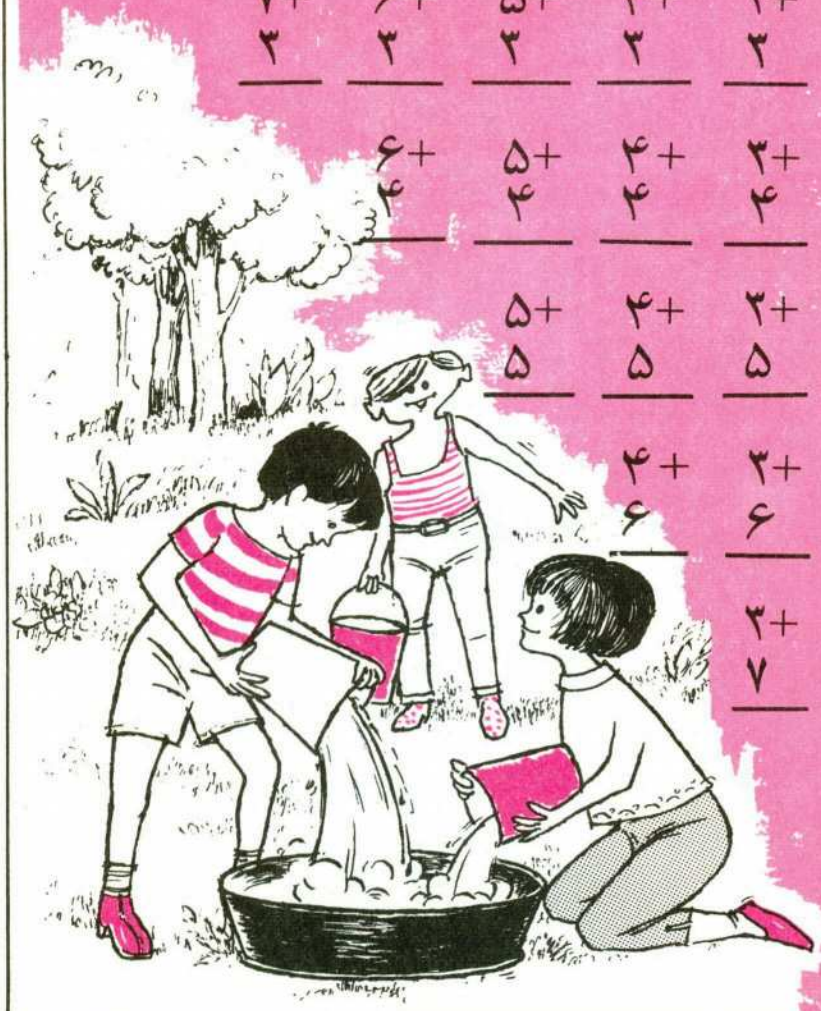

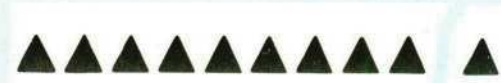

۹+ ۱	۸+ ۱	۷+ ۱	۶+ ۱	۵+ ۱	۴+ ۱	۳+ ۱	۲+ ۱	۱+ ۱
	۸+ ۲	۷+ ۲	۶+ ۲	۵+ ۲	۴+ ۲	۳+ ۲	۲+ ۲	۱+ ۲
		۷+ ۳	۶+ ۳	۵+ ۳	۴+ ۳	۳+ ۳	۲+ ۳	۱+ ۳
			۶+ ۴	۵+ ۴	۴+ ۴	۳+ ۴	۲+ ۴	۱+ ۴
				۵+ ۵	۴+ ۵	۳+ ۵	۲+ ۵	۱+ ۵
					۴+ ۶	۳+ ۶	۲+ ۶	۱+ ۶
						۳+ ۷	۲+ ۷	۱+ ۷
							۲+ ۸	۱+ ۸
								۱+ ۹

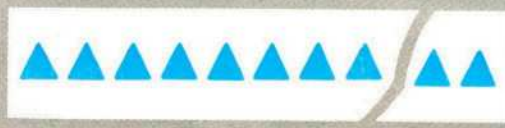

١٠ − ١ = ٩

١٠ − ٩ = ١

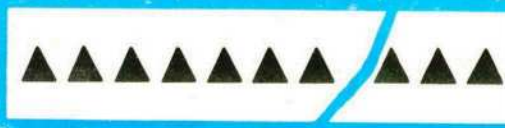

١٠ − ٢ = ٨

١٠ − ٨ = ٢

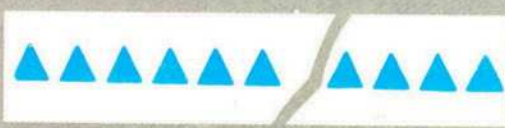

١٠ − ٣ = ٧

١٠ − ٧ = ٣

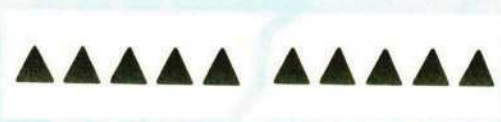

١٠ − ٤ = ٦

١٠ − ٦ = ٤

١٠ − ٥ = ٥

١٠ − ١ = ١

١٠ − ٢ = ٢

١٠ − ٣ = ٣

١٠ − ٤ = ٤

١٠ − ٥ = ٥

١٠ − ٦ = ٦

١٠ − ٧ = ٧

١٠ − ٨ = ٨

١٠ − ٩ = ٩

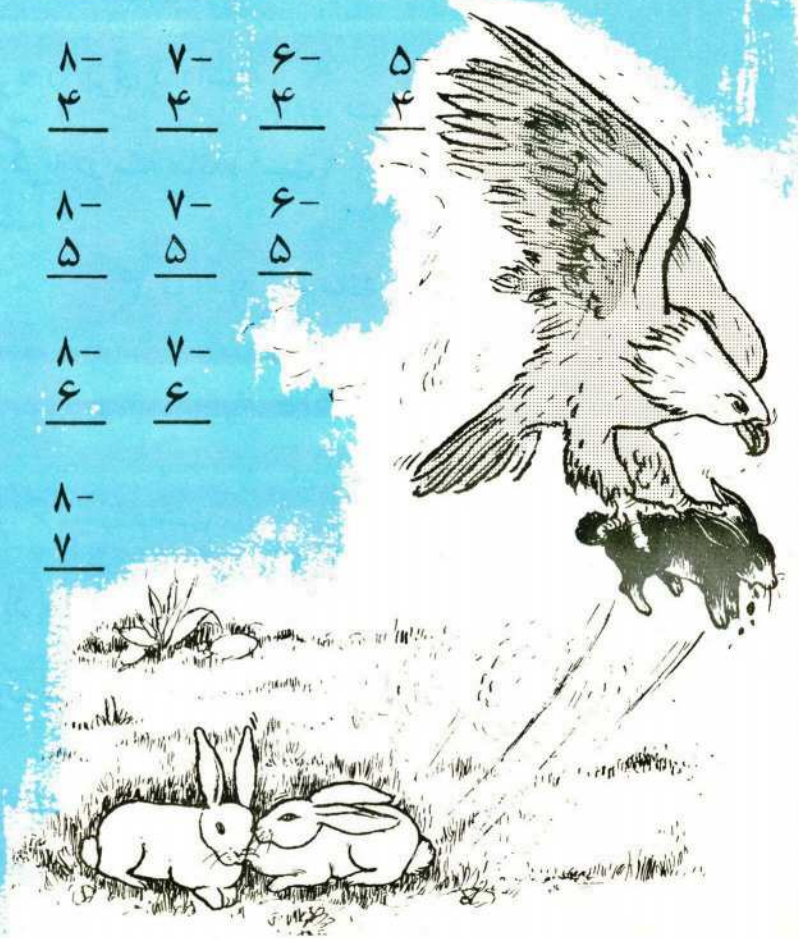

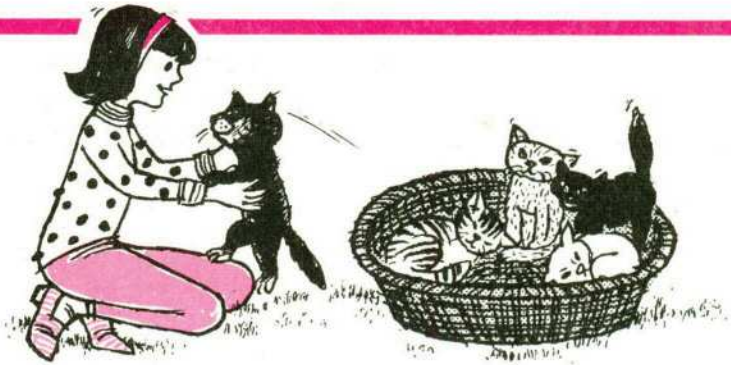

۱۰-	۹-	۸-	۷-	۶-	۵-	۴-	۳-	۲-
۱	۱	۱	۱	۱	۱	۱	۱	۱
۱۰-	۹-	۸-	۷-	۶-	۵-	۴-	۳-	
۲	۲	۲	۲	۲	۲	۲	۲	
۱۰-	۹-	۸-	۷-	۶-	۵-	۴-		
۳	۳	۳	۳	۳	۳	۳		
۱۰-	۹-	۸-	۷-	۶-	۵-			
۴	۴	۴	۴	۴	۴			
۱۰-	۹-	۸-	۷-	۶-				
۵	۵	۵	۵	۵				
۱۰-	۹-	۸-	۷-					
۶	۶	۶	۶					
۱۰-	۹-	۸-						
۷	۷	۷						
۱۰-	۹-							
۸	۸							
۱۰-								
۹								

۵ گربه در سبد بودند .

۱ گربه را پری برداشت .

چند گربه در سبد مانده است ؟

۵ گربه −
۱ گربه
۴ گربه

۴ گربه در سبد مانده است .

پرویز ۶ سیب داشت .

۲ تا از سیبها را خورد.

اکنون پرویز چند سیب دارد؟

۶ سیب −
۲ سیب
۴ سیب

اکنون پرویز ۴ سیب دارد .

دارا ۳ ریال پول داشت.

۲ ریال آن را مداد خرید.

اکنون چند ریال دارد؟

۳ ریال −
۲ ریال
. . . ریال

اکنون . . . ریال دارد.

۷ گنجشک روی شاخه نشسته بودند.

۲ تا از آنها پریدند.

چند گنجشک باقی ماندند؟

. . . . گنجشک −
. . . گنجشک
. . . گنجشک

. . . گنجشک باقی ماندند.

۶ لیوان پر از آب بود.

آب ۳ تا از لیوانها ریخت.

چند لیوان پر از آب باقی ماند؟

. . . لیوان −
. . . لیوان
. . . لیوان

. . . لیوان پر از آب باقی ماند.

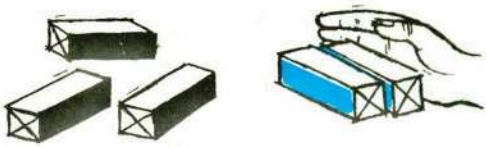

٣+	
٢	
٥	

٣ + ٢ = ٥

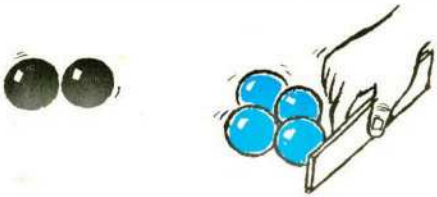

٢+	
٤	
٦	

٢ + ٤ = ٦

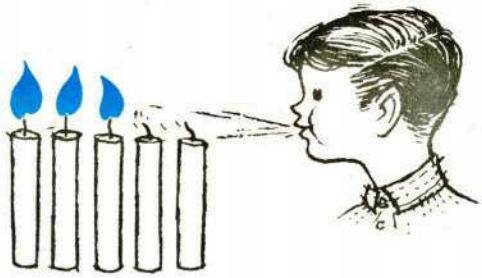

١+٦=...	٣+٧=...	٤+١=...
٤+٢=...	٦+٤=...	٣+٢=...
٦+٢=...	٣+٦=...	٥+٣=...
٨+٢=...	٢+٥=...	٨+١=...
٧+٣=...	٤+٤=...	٢+٦=...
٥+٥=...	٢+٧=...	١+٩=...

۵-
۲

۳

۵-۲= ۳

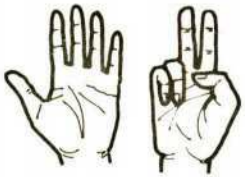

۱۰-
۳

۷

۱۰-۳= ۷

۹-۸=---	۸-۴=---	۱۰-۲=---
۶-۲=---	۳-۲=---	۸-۷=---
۹-۶=---	۷-۵=---	۱۰-۴=---
۷-۲=---	۸-۳=---	۵-۱=---
۸-۵=---	۱۰-۷=---	۱۰-۴=---
۶-۱=---	۹-۱=---	۷-۳=---

۱

۸ گوسفند در کنار آب نشسته بودند . . . .

۳ گوسفند آب خوردند و رفتند . . . .

چند گوسفند باقی ماندند ؟ . . .

۲

سوسن ۷ ریال پول داشت . . . .

۴ ریال آن را خرج کرد. . . .

چند ریال برایش باقی ماند؟ . . .

۳

۹ اردک در کنار آب بودند. . . .

یکی از آنها در آب پرید . . . .

چند اردک در کنار آب ماندند؟ . . .

۴

۱۰ سیب بر شاخهٔ درخت بود . . . .

۳ تا از آنها به زمین افتاد . . . .

اکنون چند سیب بر شاخهٔ درخت است ؟ . . .

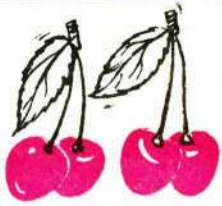

چند دوتایی است ؟

۲ تا دو تایی می‌شود چندتا ؟

۲ + ۲ = ۴

۲ تا ۲ می‌شود ۴

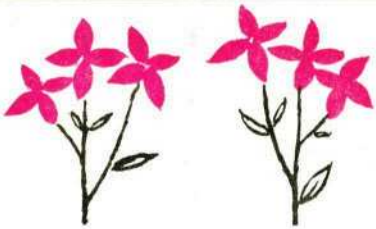

چند سه تایی است ؟

۲ تا سه تایی می‌شود چندتا ؟

۳ + ۳ = ۶

۲ تا ۳ می‌شود ۶

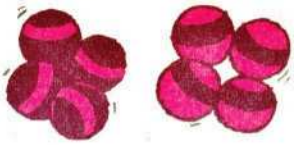

چند چهار تایی است ؟

۲ تا چهار تایی می‌شود چندتا ؟

۴ + ۴ = ۸

۲ تا ۴ می‌شود ۸

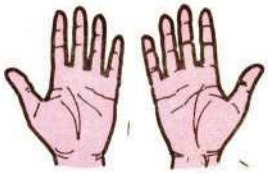

چند پنج تایی است ؟

۲ تا پنج تایی می‌شود چندتا ؟

۵ + ۵ = ۱۰

۲ تا ۵ می‌شود ۱۰

دایره

مربّع

دایره

مربّع

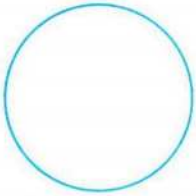

به این شکل دایره بگویید .

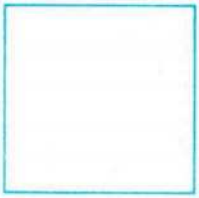

به این شکل مربع بگویید .

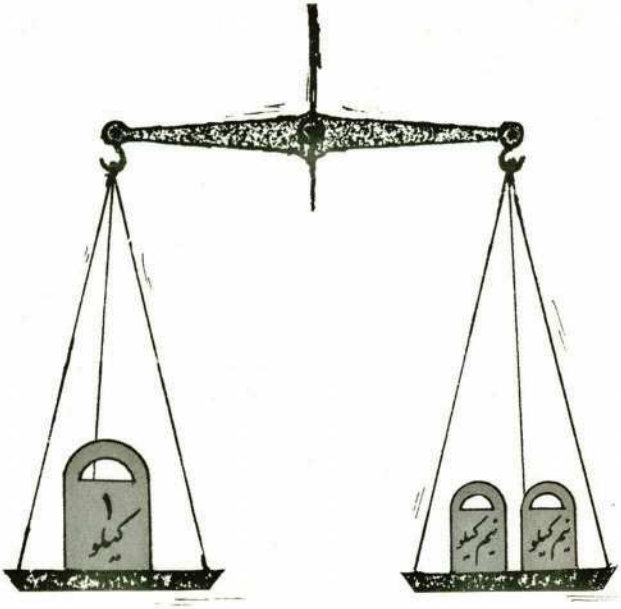

۱ کیلو چند تا نیم کیلو است ؟

۱ کیلو سنگین‌تر است یا نیم کیلو ؟

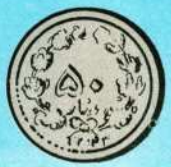

نیم ریال یا دهشاهی

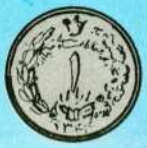

یک ریال

۲ تا دهشاهی می‌شود یک ریال

۱

۹ جوجه در لانه بودند .

۴ جوجه از لانه رفتند .

چند جوجه در لانه باقی ماندند ؟

. . .

. . .

. . .

۲

اکبر ۵ بادام خورد .

پری هم ۴ بادام خورد .

آنها روی هم چند بادام خوردند ؟

. . .

. . .

. . .

۳

۳ دختر مو بلند و ۲ دختر مو کوتاه

به گردش رفتند .

چند دختر به گردش رفتند ؟

. . .

. . .

. . .

۴

۷ چراغ روشن بود . ۴ تا از آنها

خاموش شد .

چند چراغ روشن مانده است ؟

. . .

. . .

. . .

به امر مبارک شاهنشاه آریامهر

این کتاب به وسیلهٔ وزارت آموزش و پرورش تهیه و
از طرف سازمان شاهنشاهی خدمات اجتماعی با کمک سازمان برنامه
طبع شد تا در میان کلیهٔ دانش آموزان سراسر کشور توزیع شود.

استفاده کنندگان از این کتاب فقط پنج ریال که منحصراً
صرف مبارزه با بیسوادی خواهد شد می پردازند.

سازمان کتابهای درسی ایران